Laboratorij za sevanje in optiko

# The WORLD WITHOUT ENGINEERS

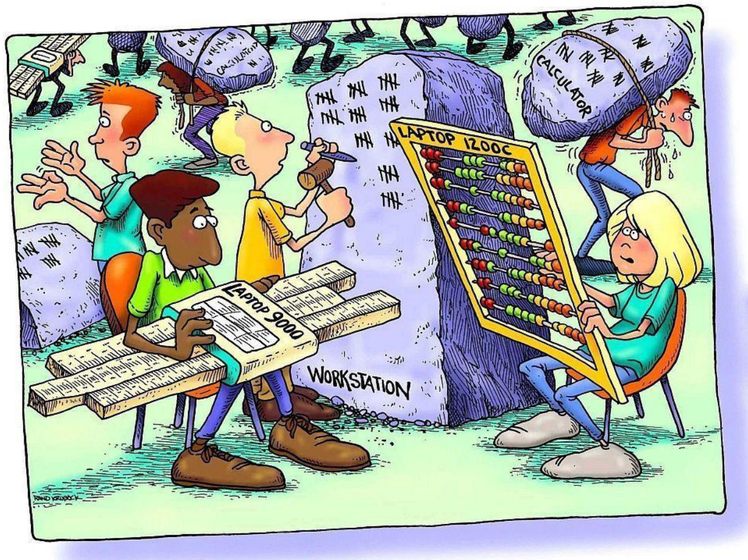


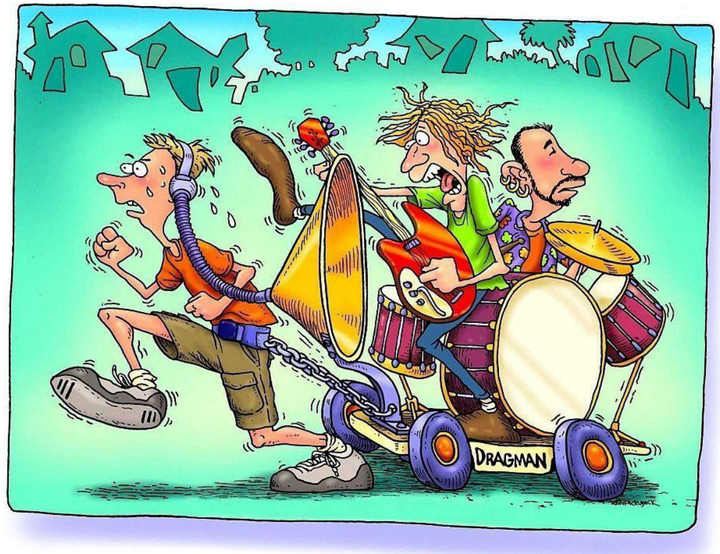


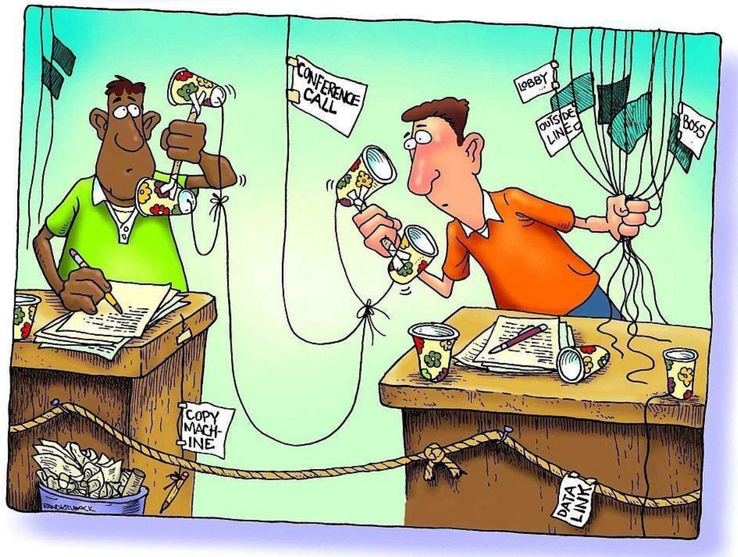


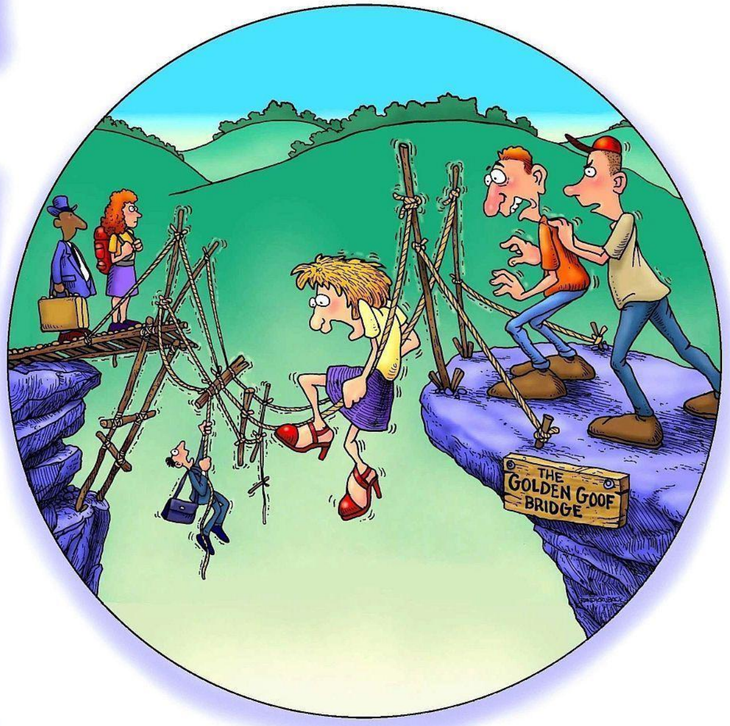


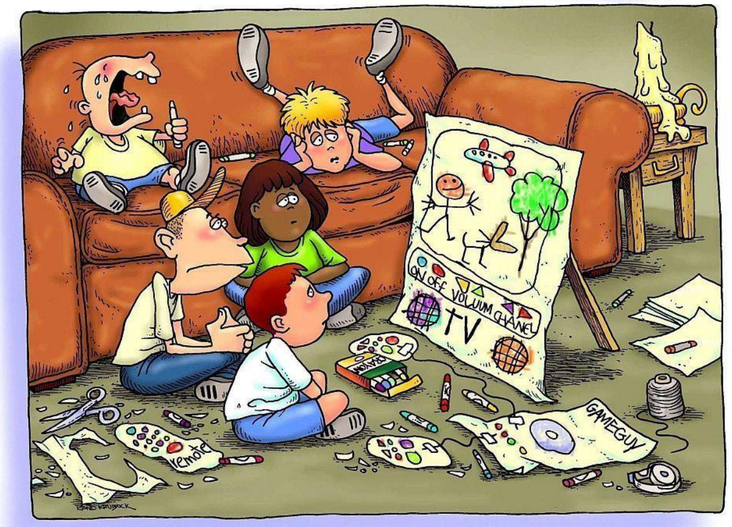


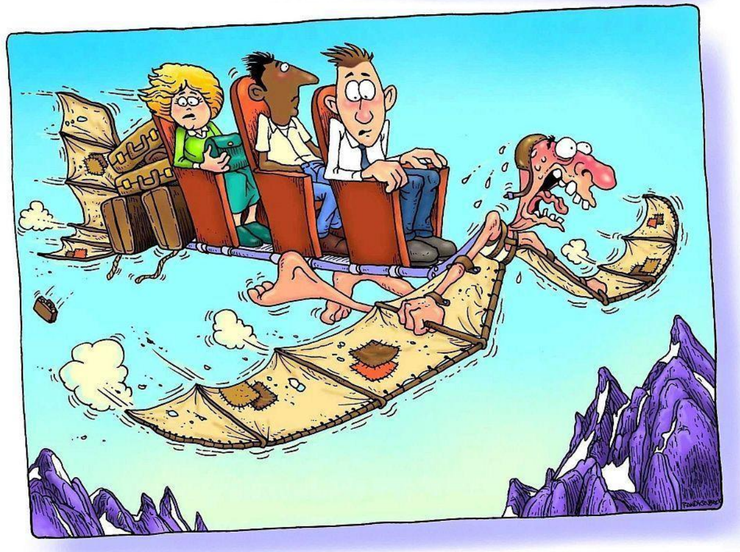

Svet brez inženirjev?

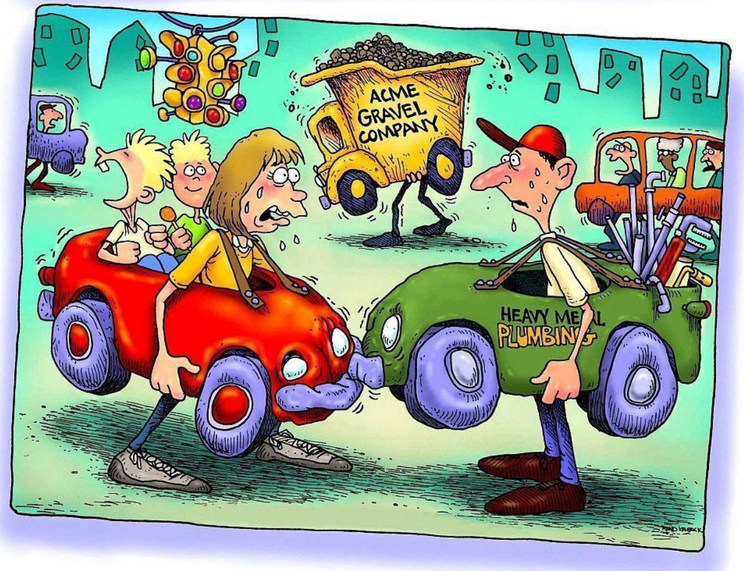

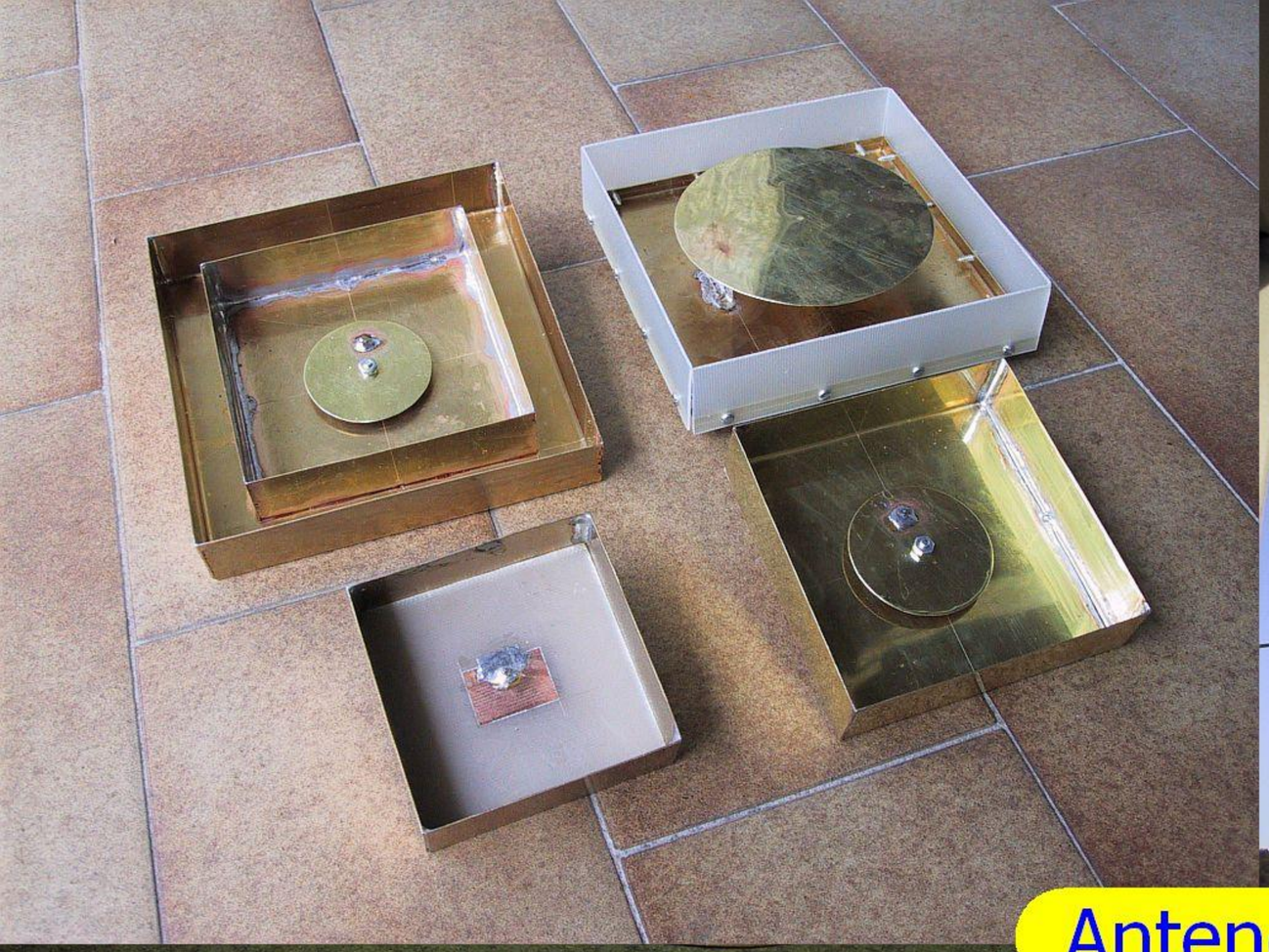

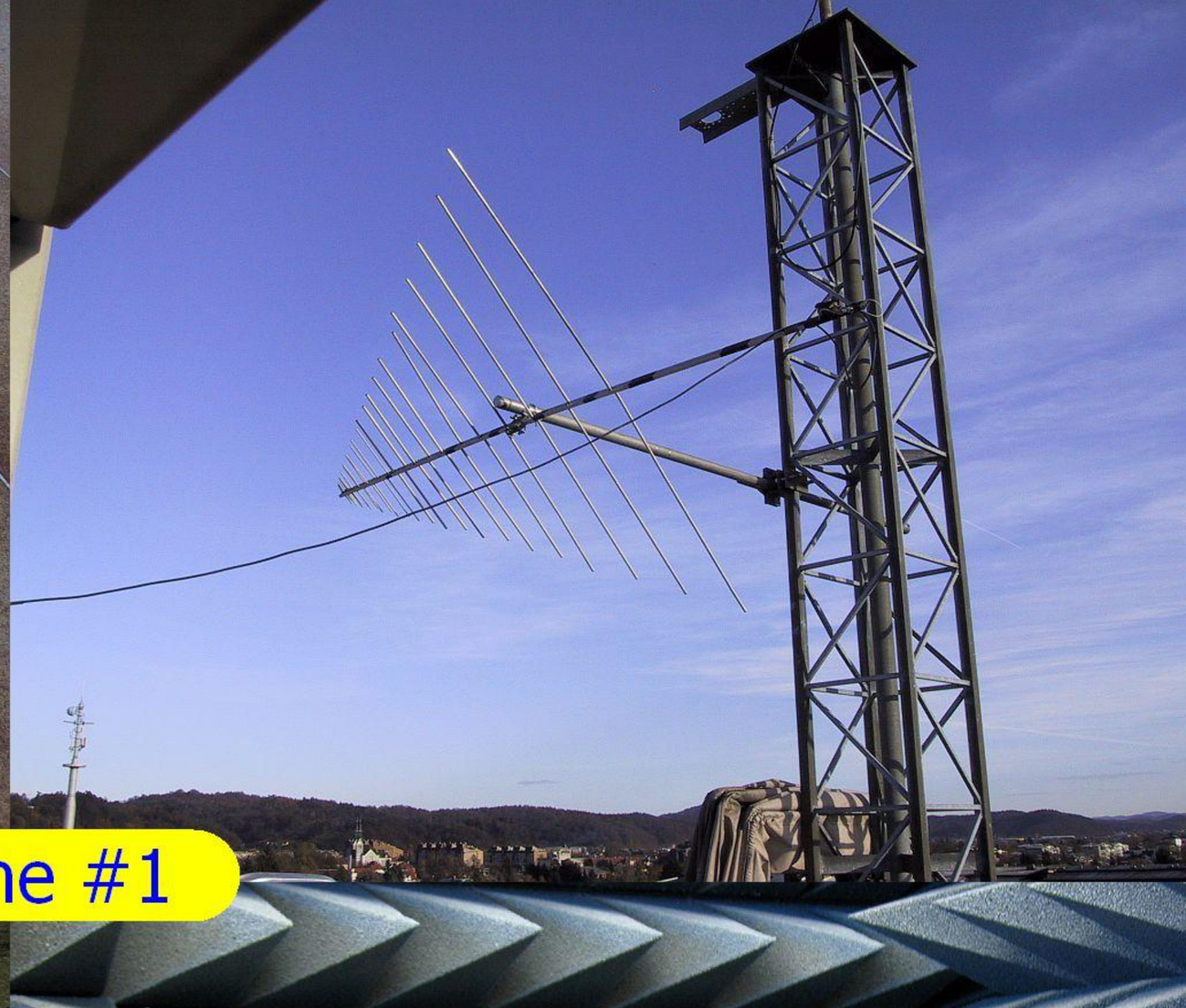

Antene #1

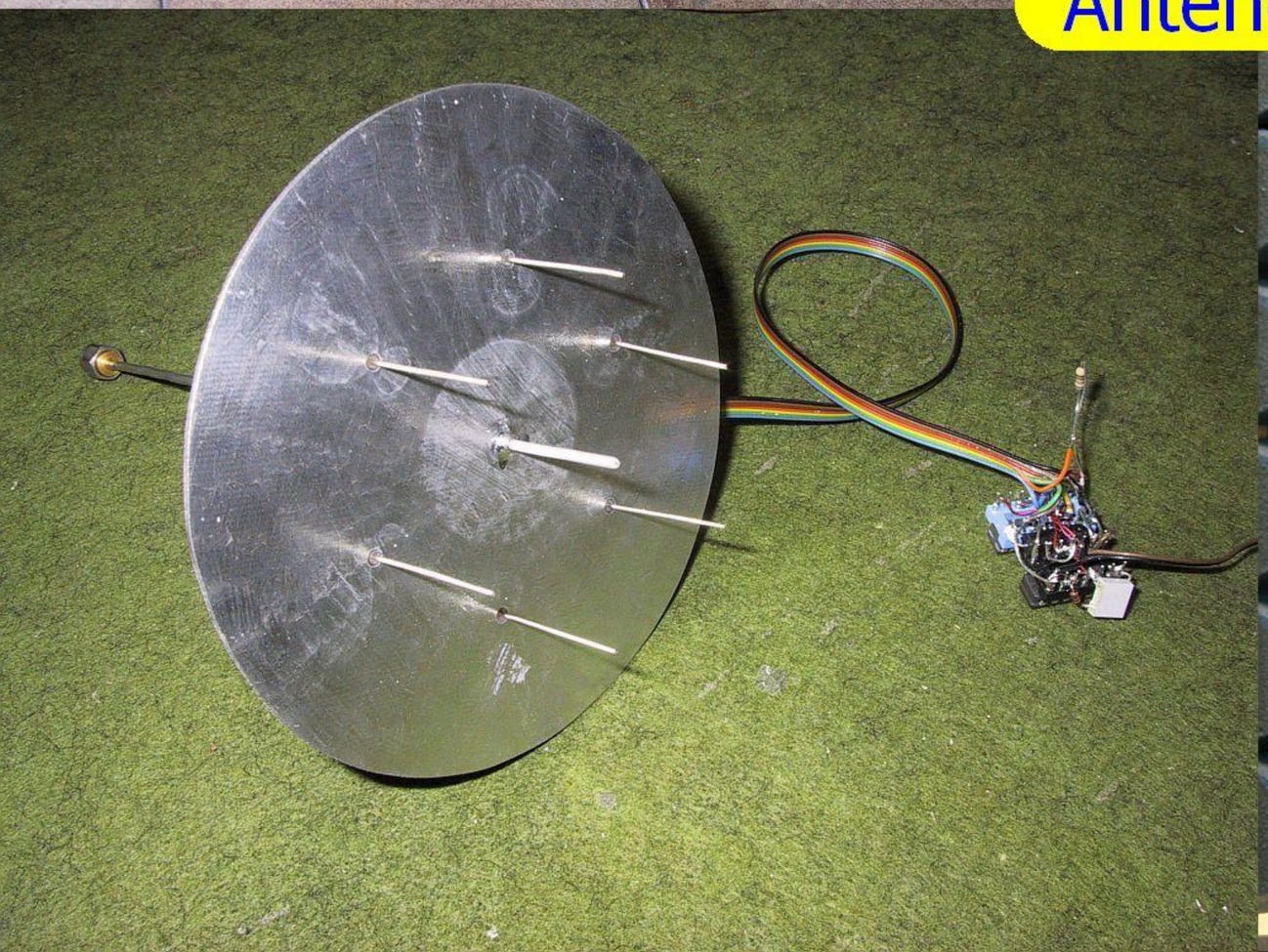

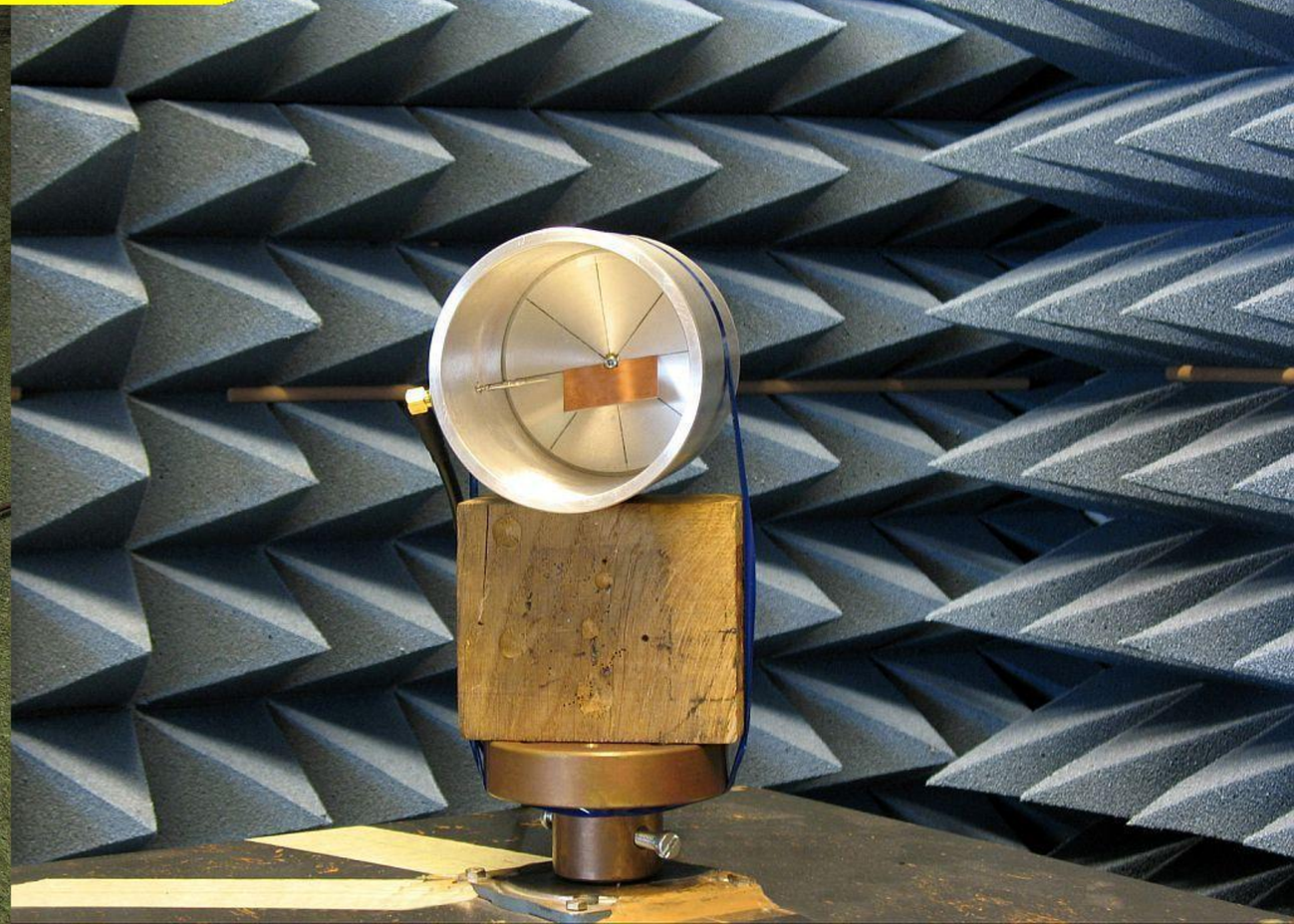

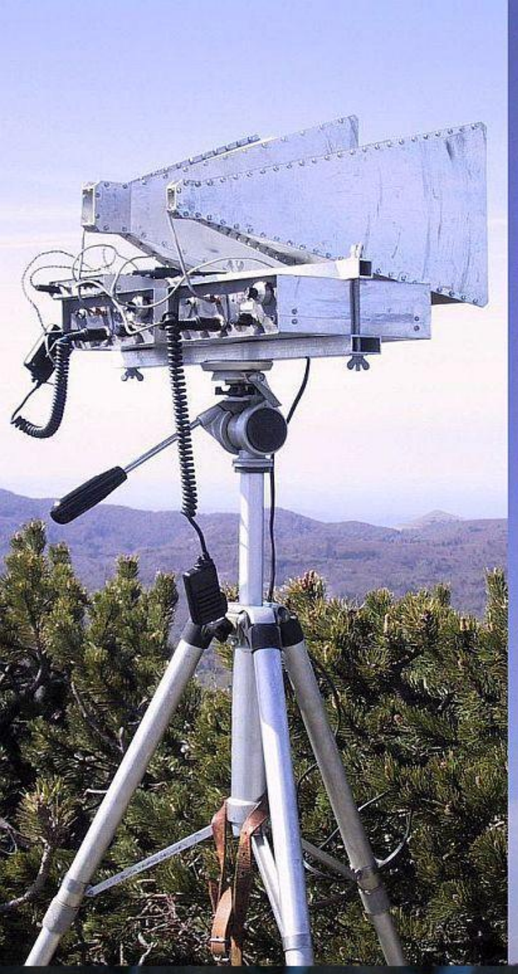

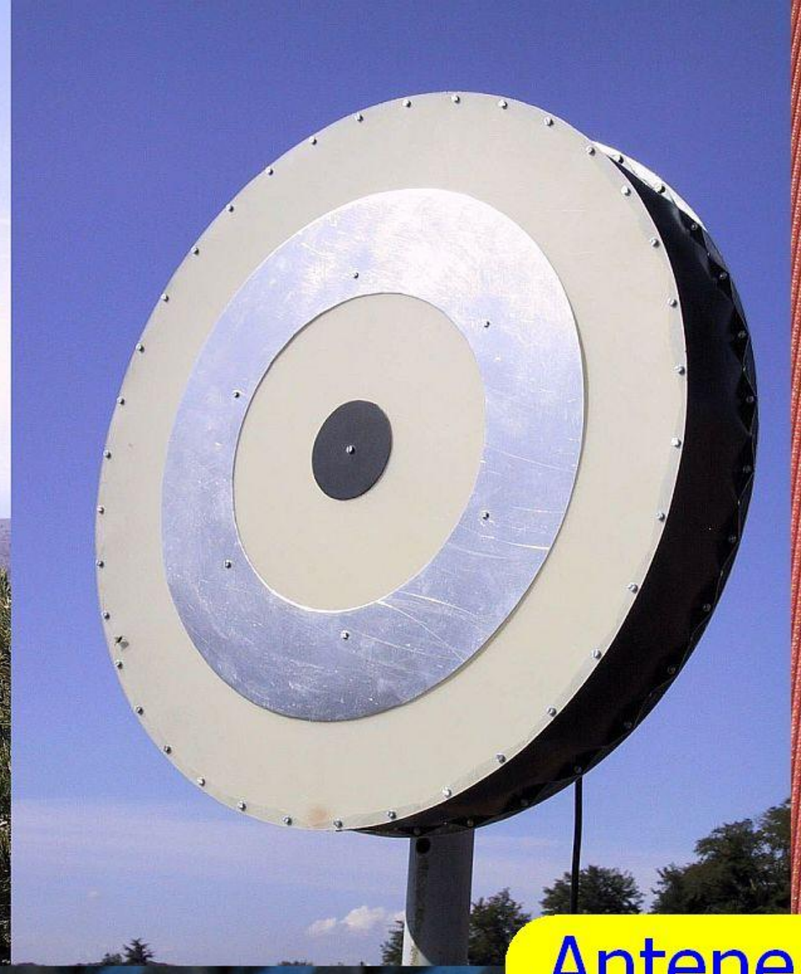

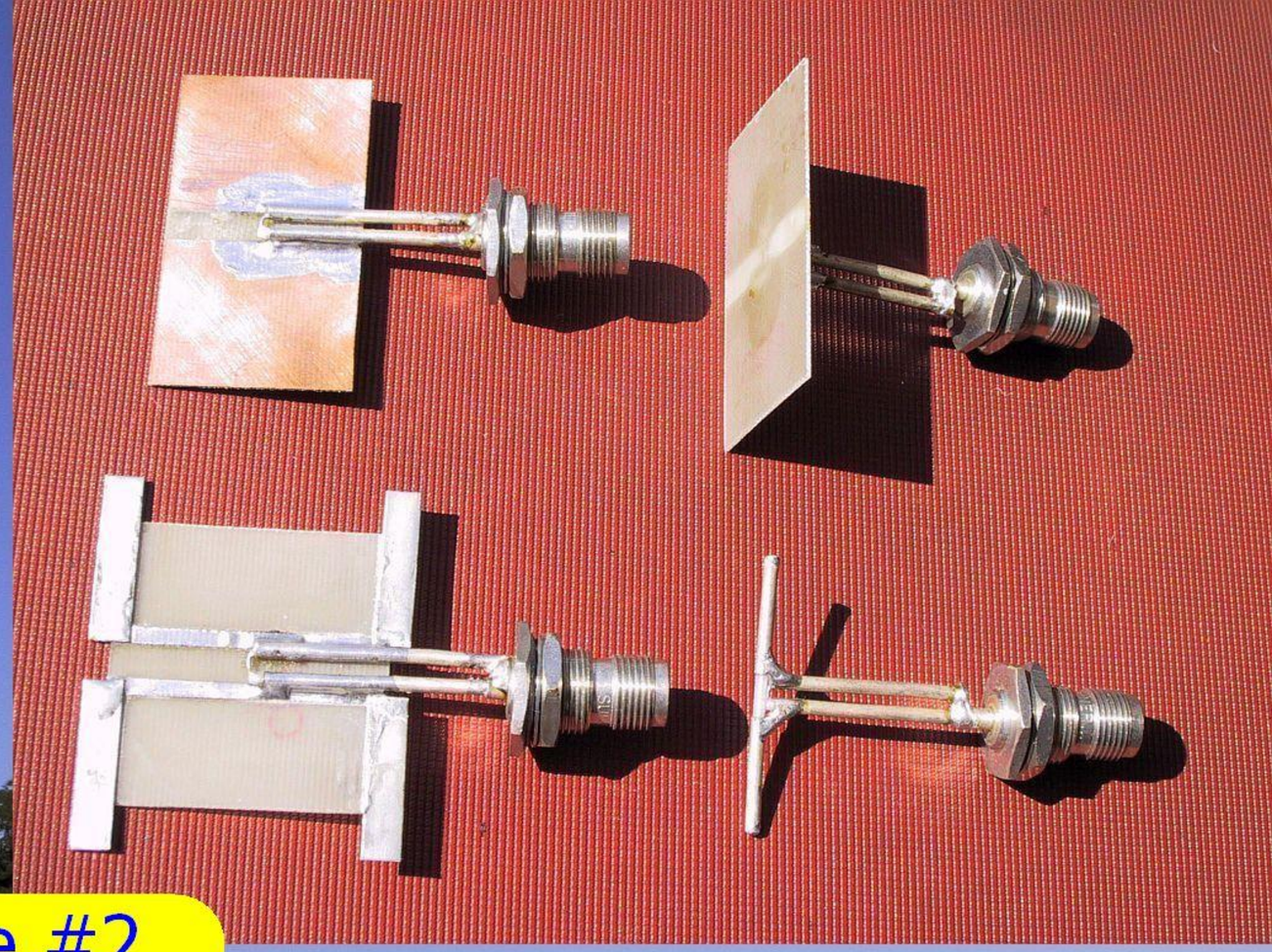

# Antene #2

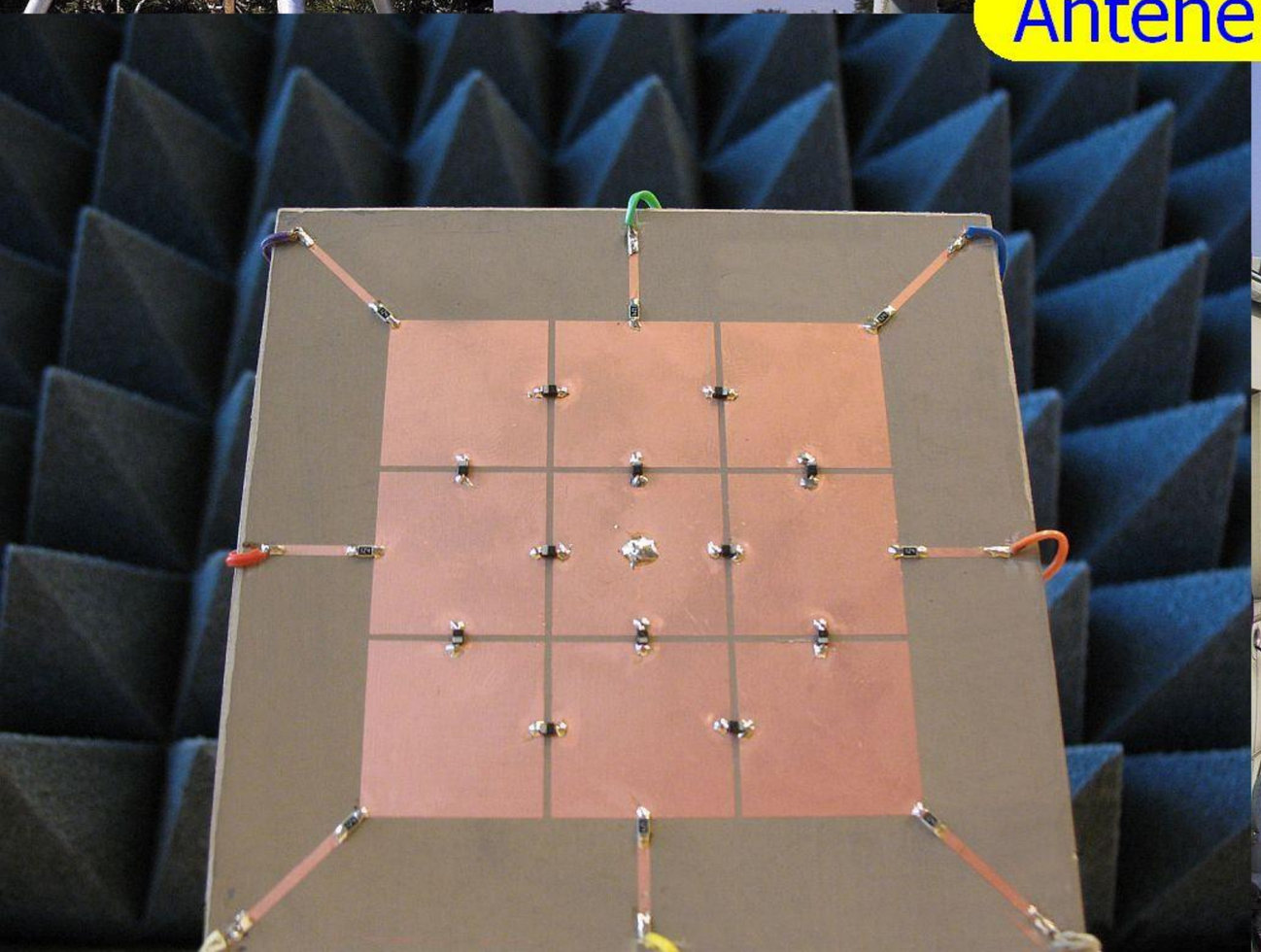

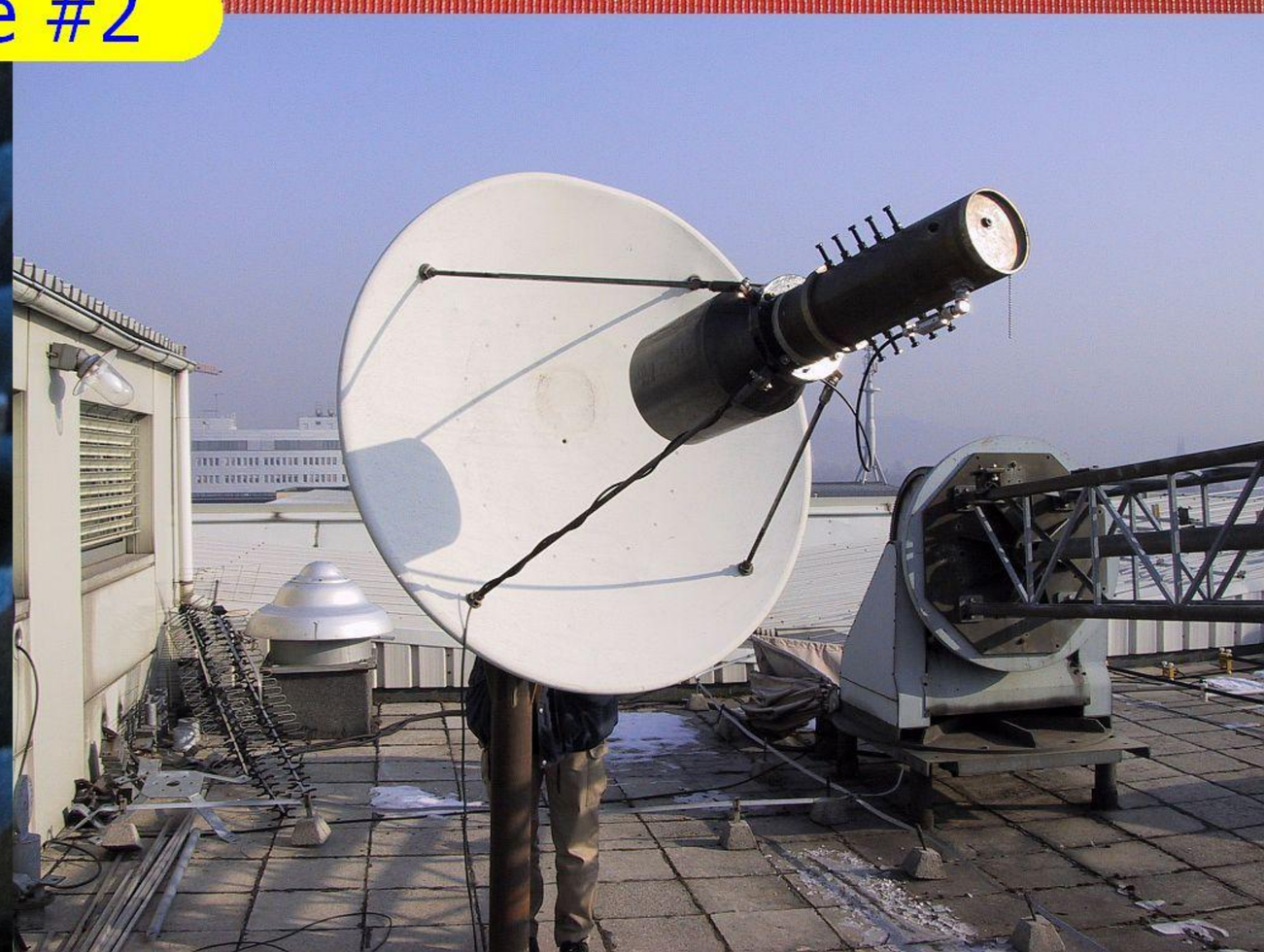

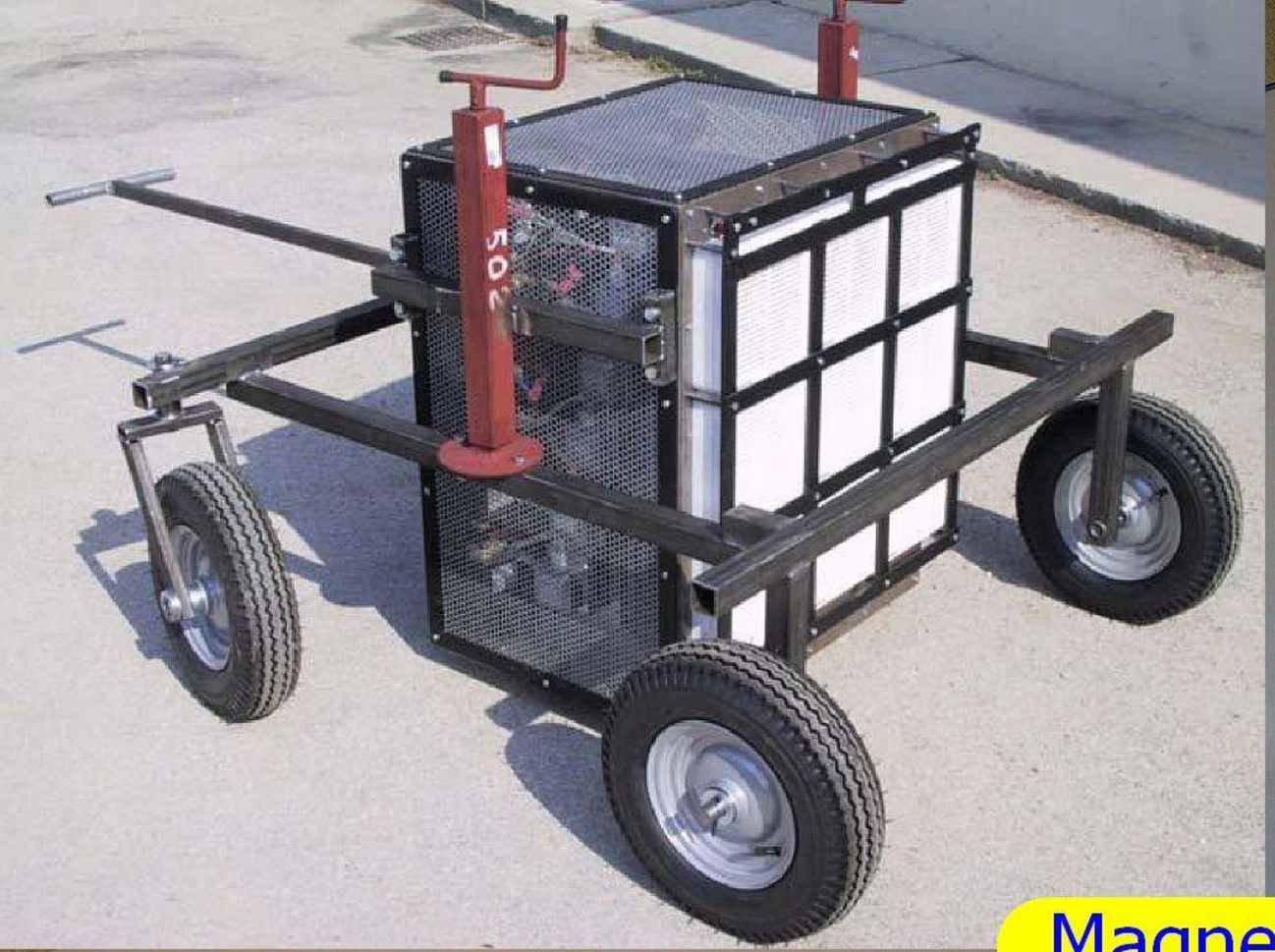

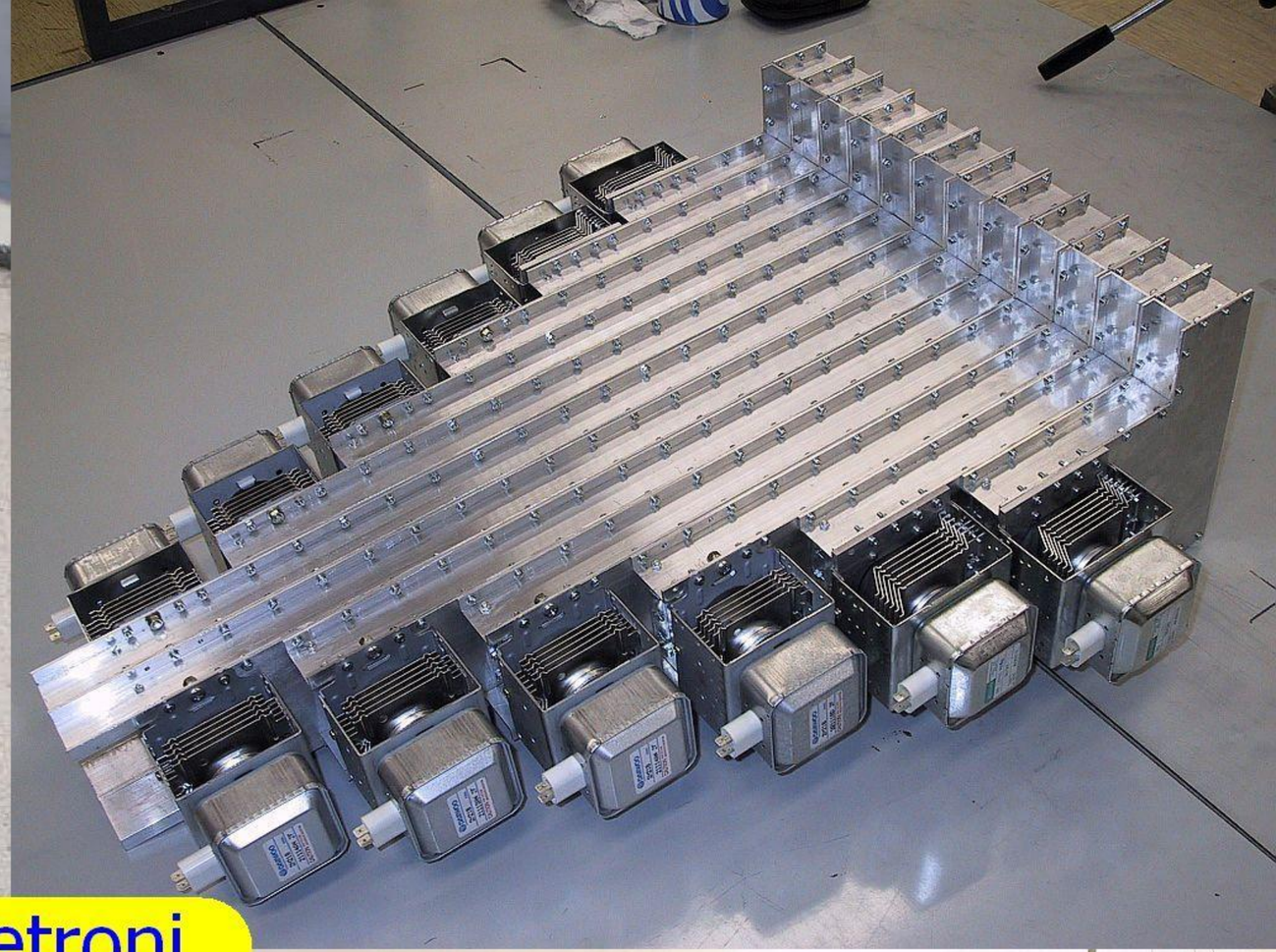

# Magnetroni

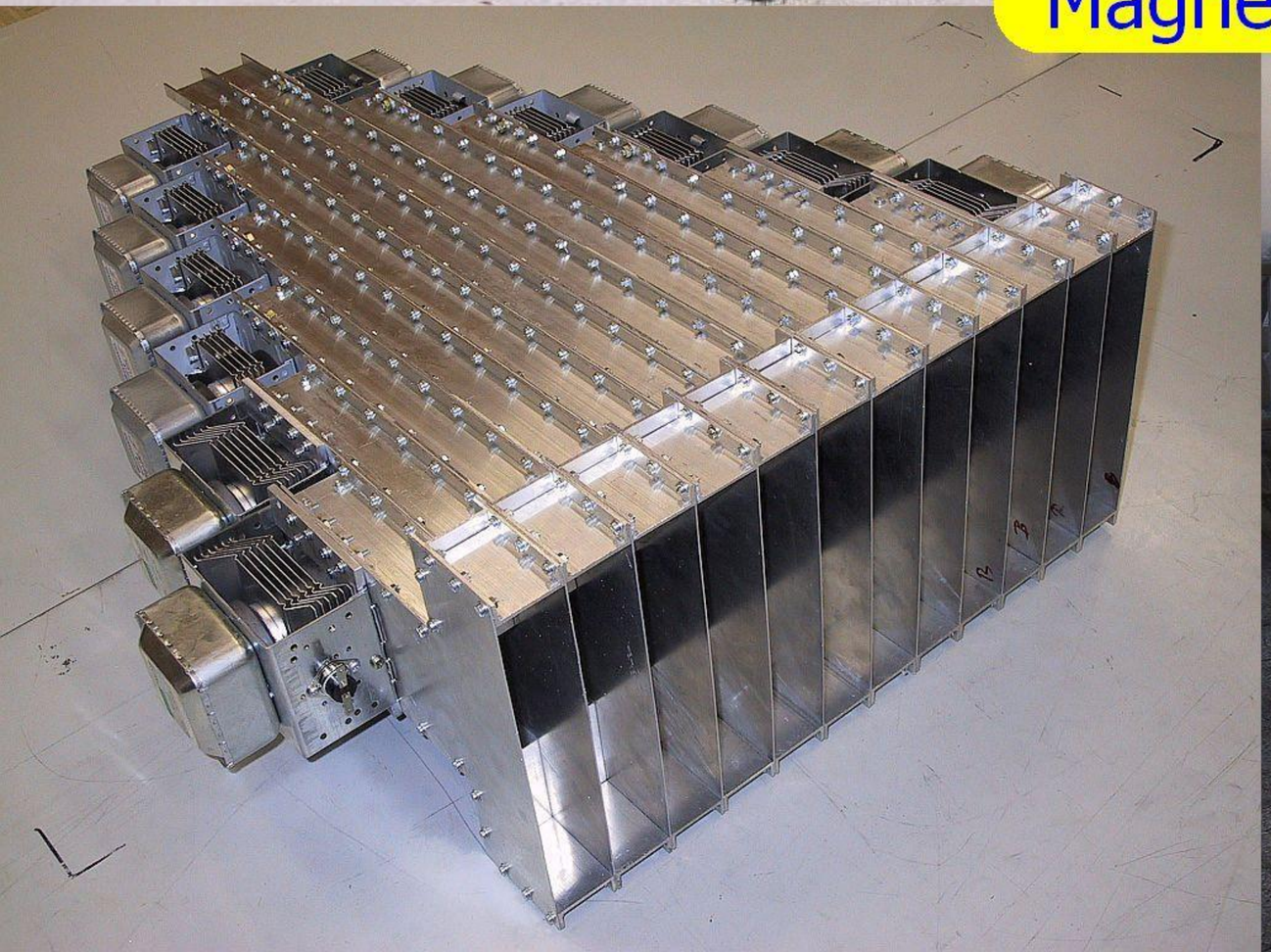

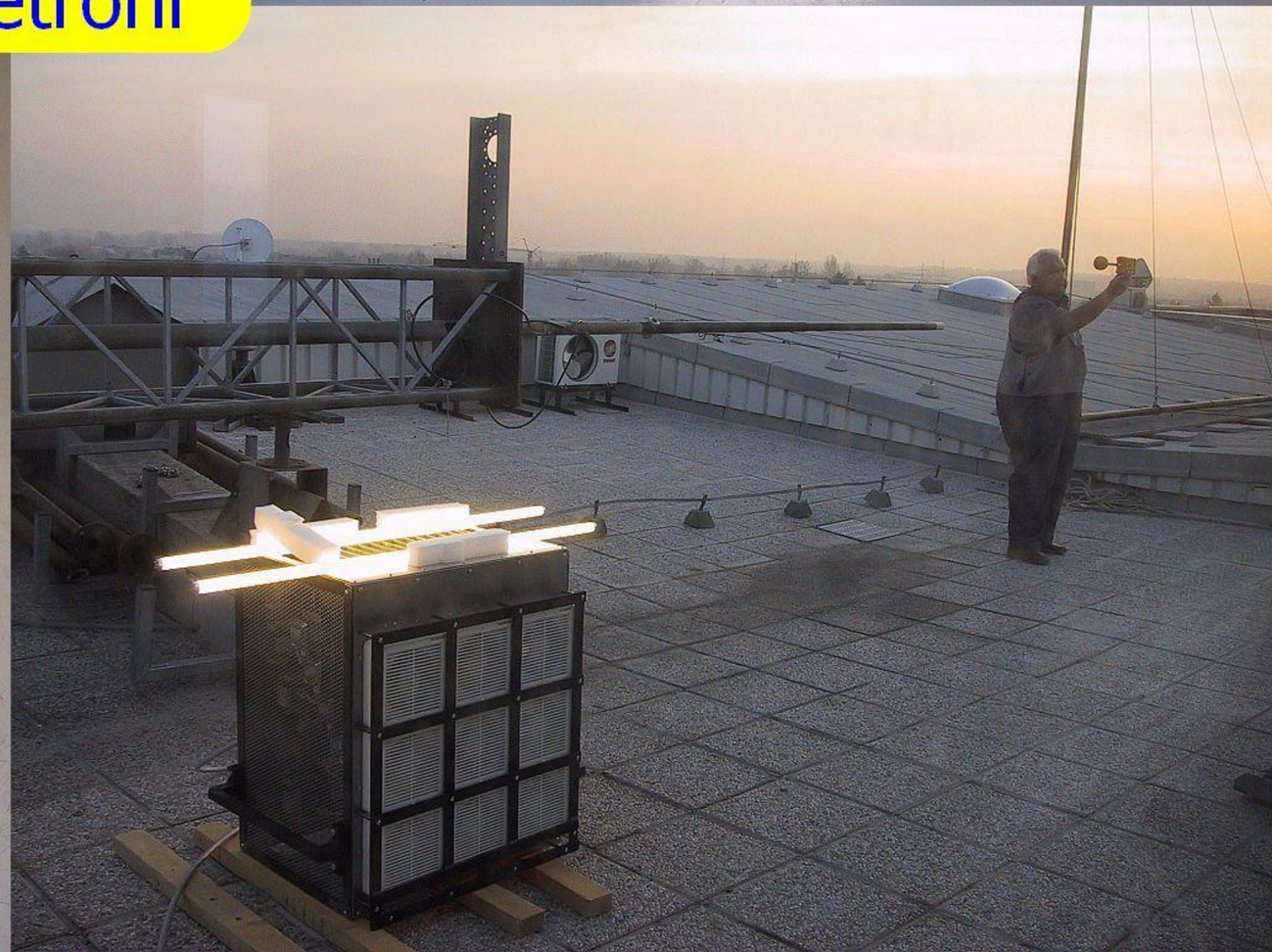

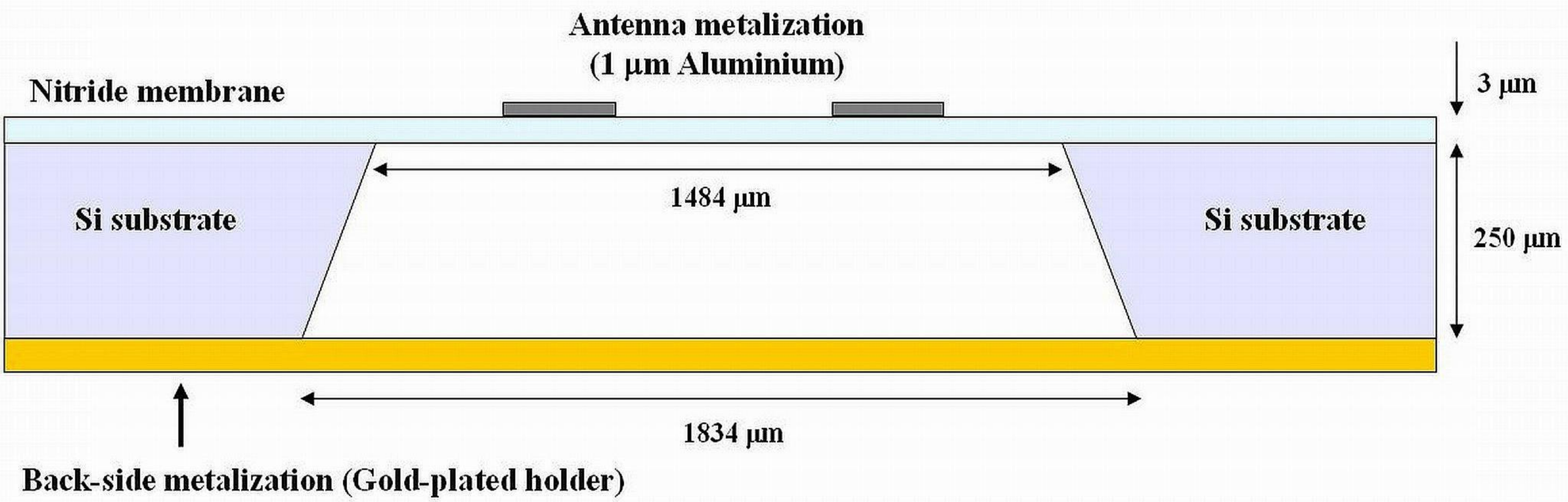
Antenna metalization
(1 µm Aluminium)
Nitride membrane
3 µm
Si substrate
1484 µm
Si substrate
250 µm
1834 µm
Back-side metalization (Gold-plated holder)

300GHz

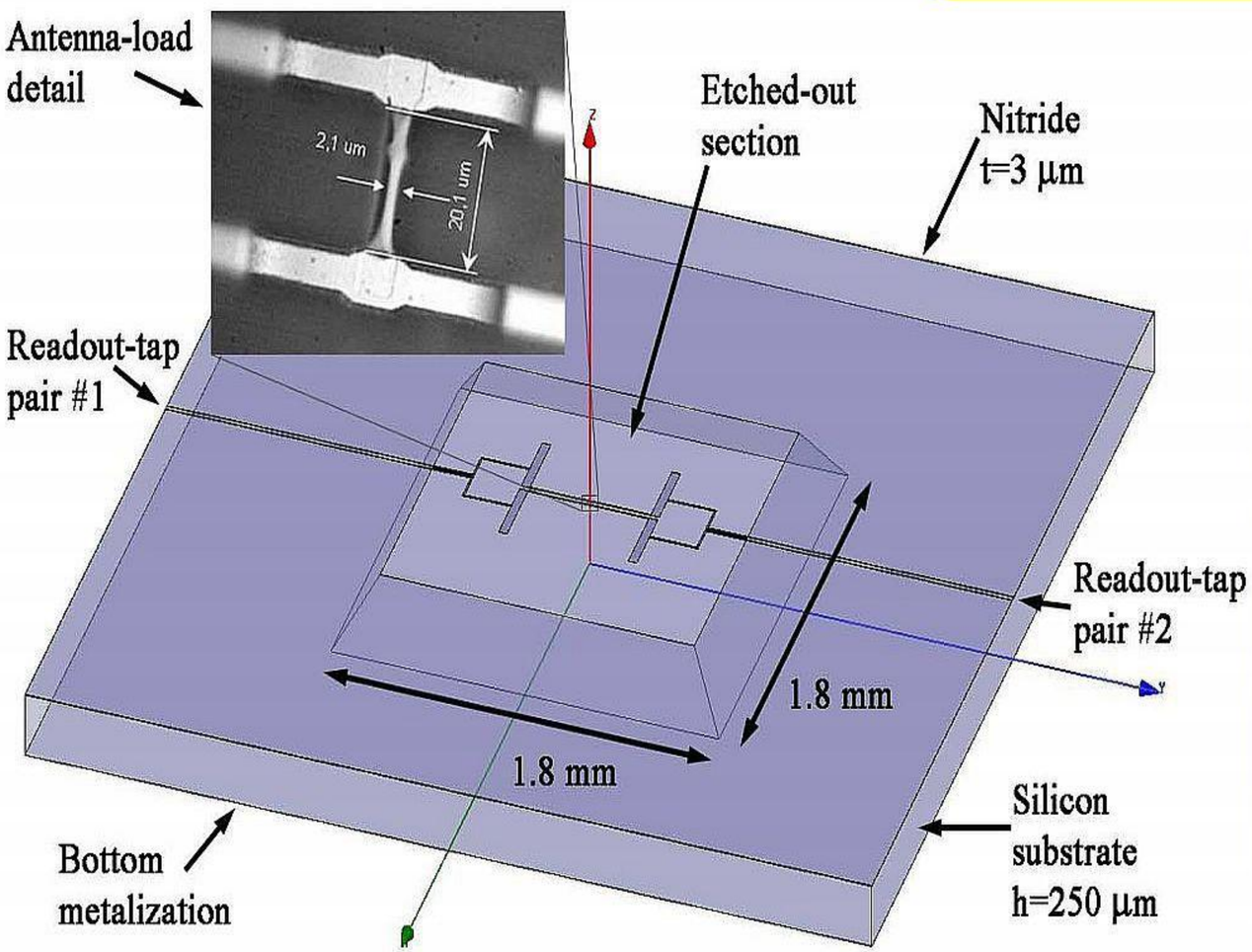
Antenna-load
detail
2,1 um
20,1 um
Etched-out

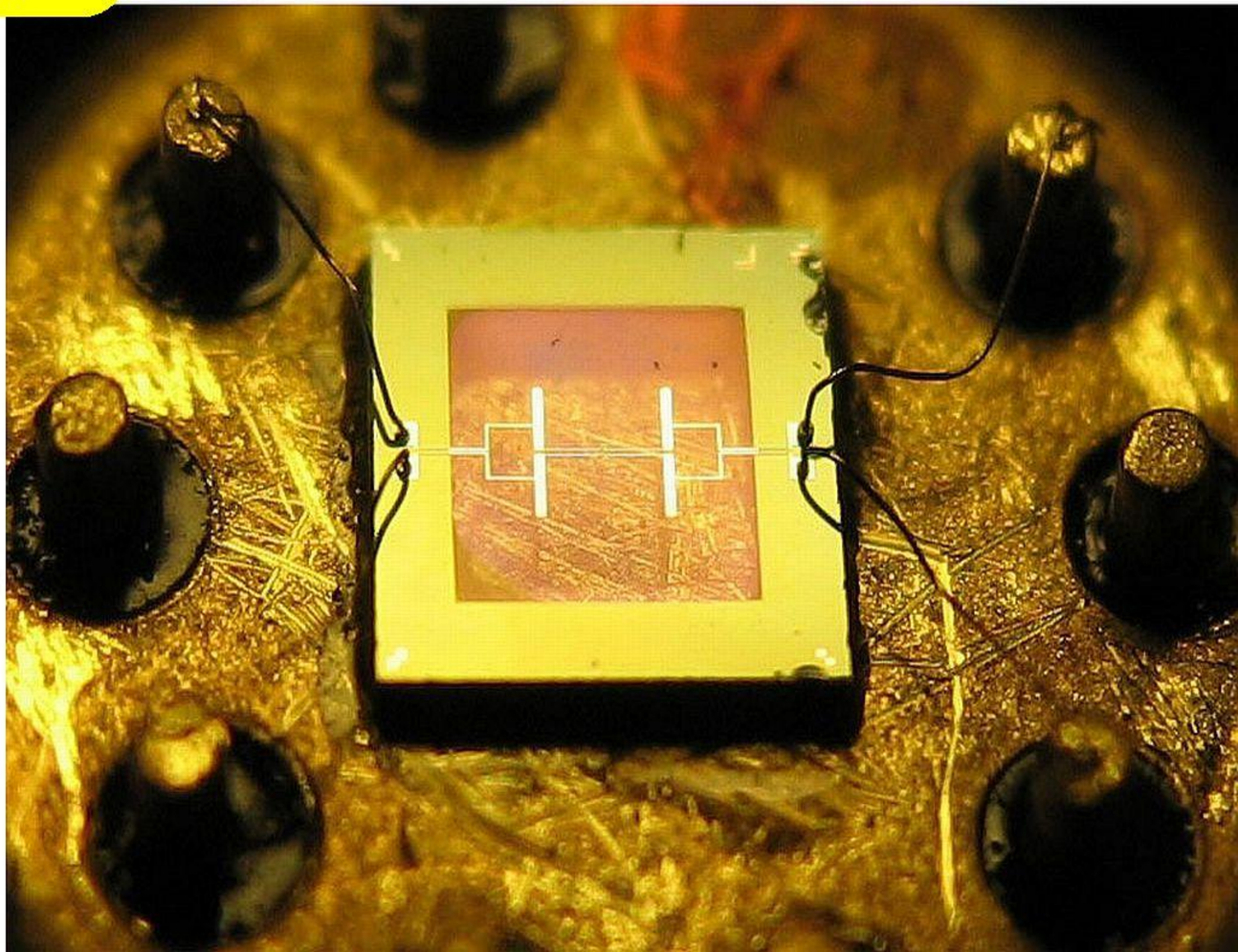

section
Nitride
t=3 µm
Readout-tap
pair #1
Readout-tap
pair #2
1.8 mm
1.8 mm
Bottom
metalization
Silicon
substrate
h=250 µm

# Elektrooptika

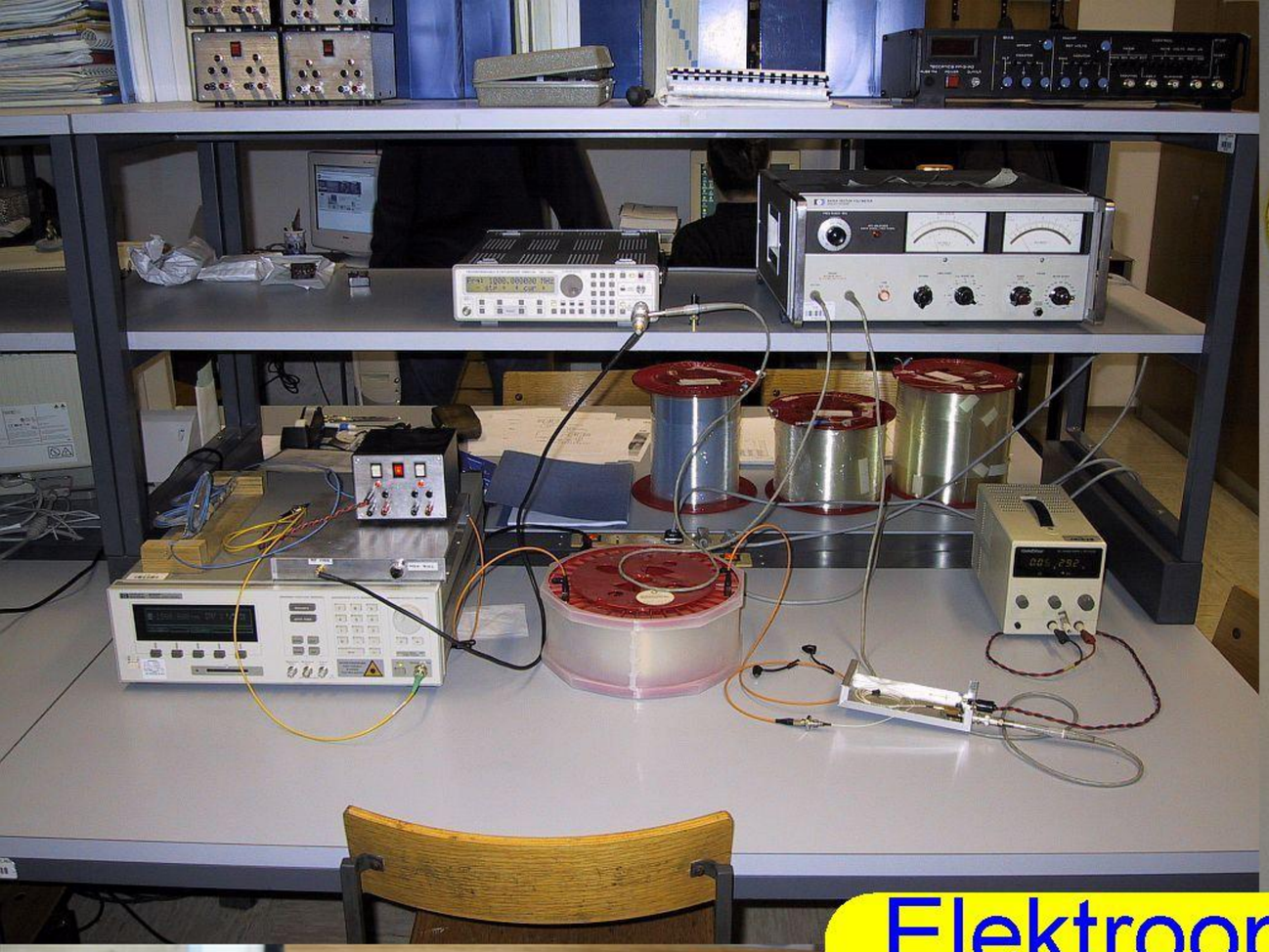

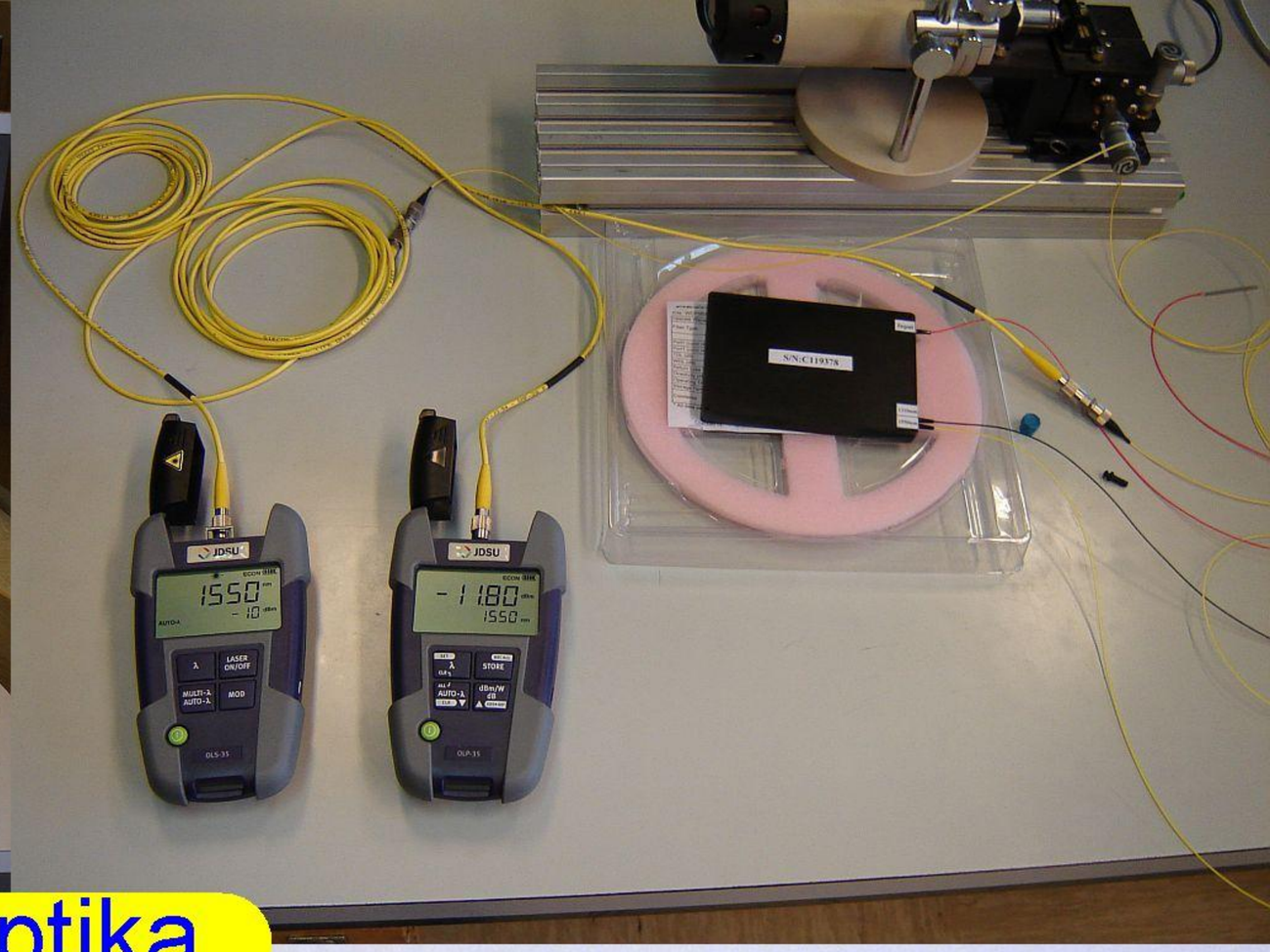


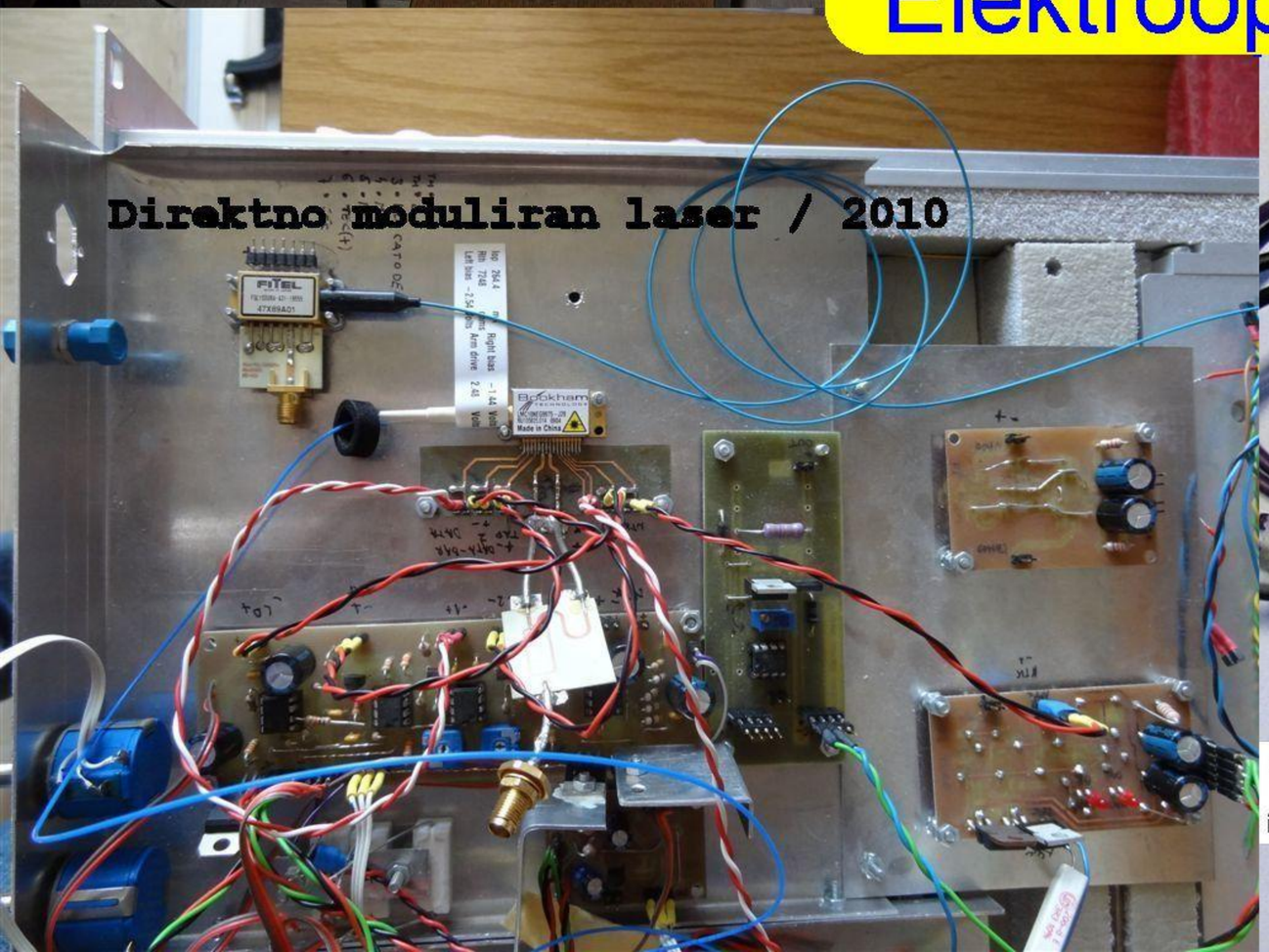


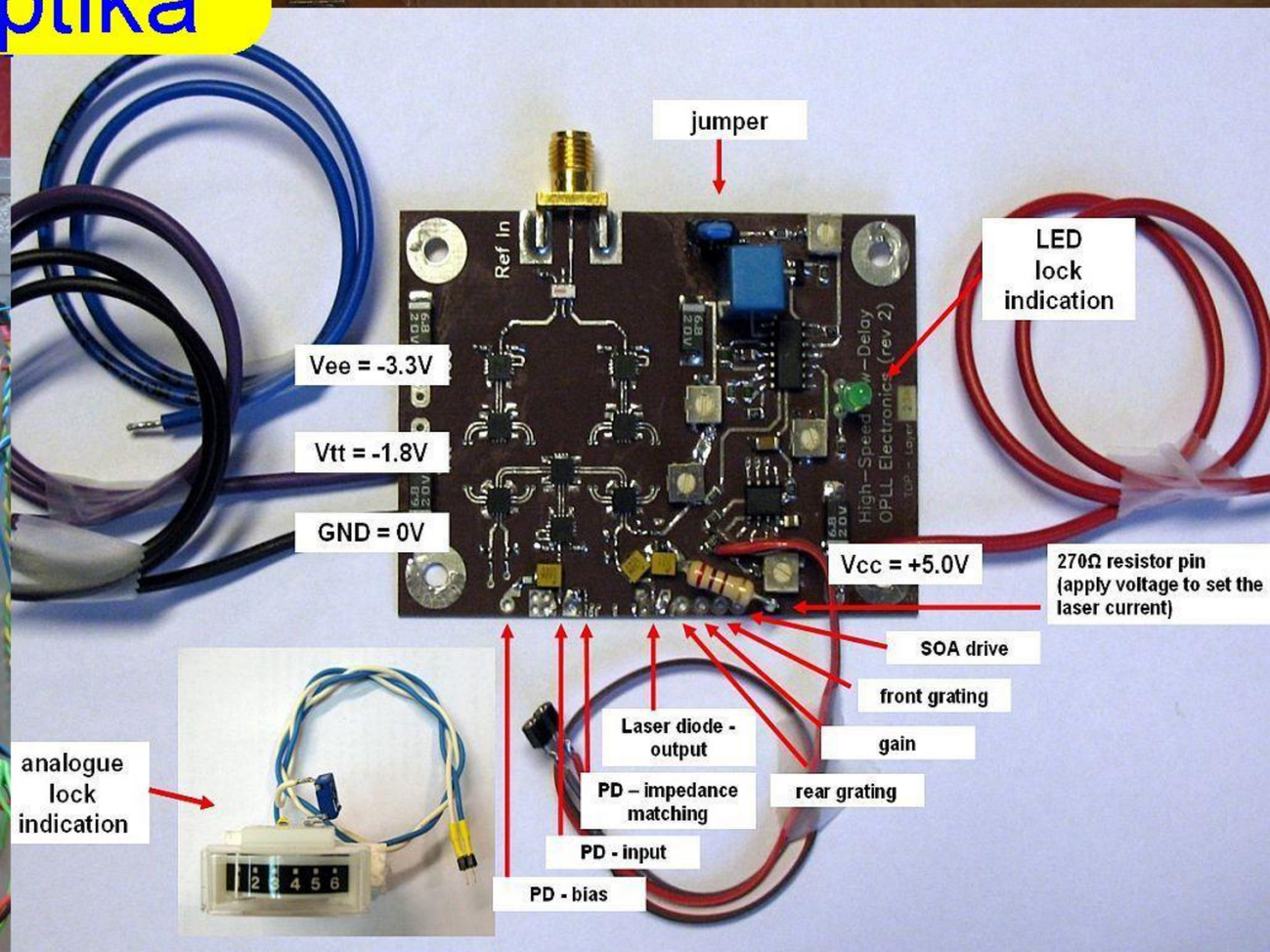

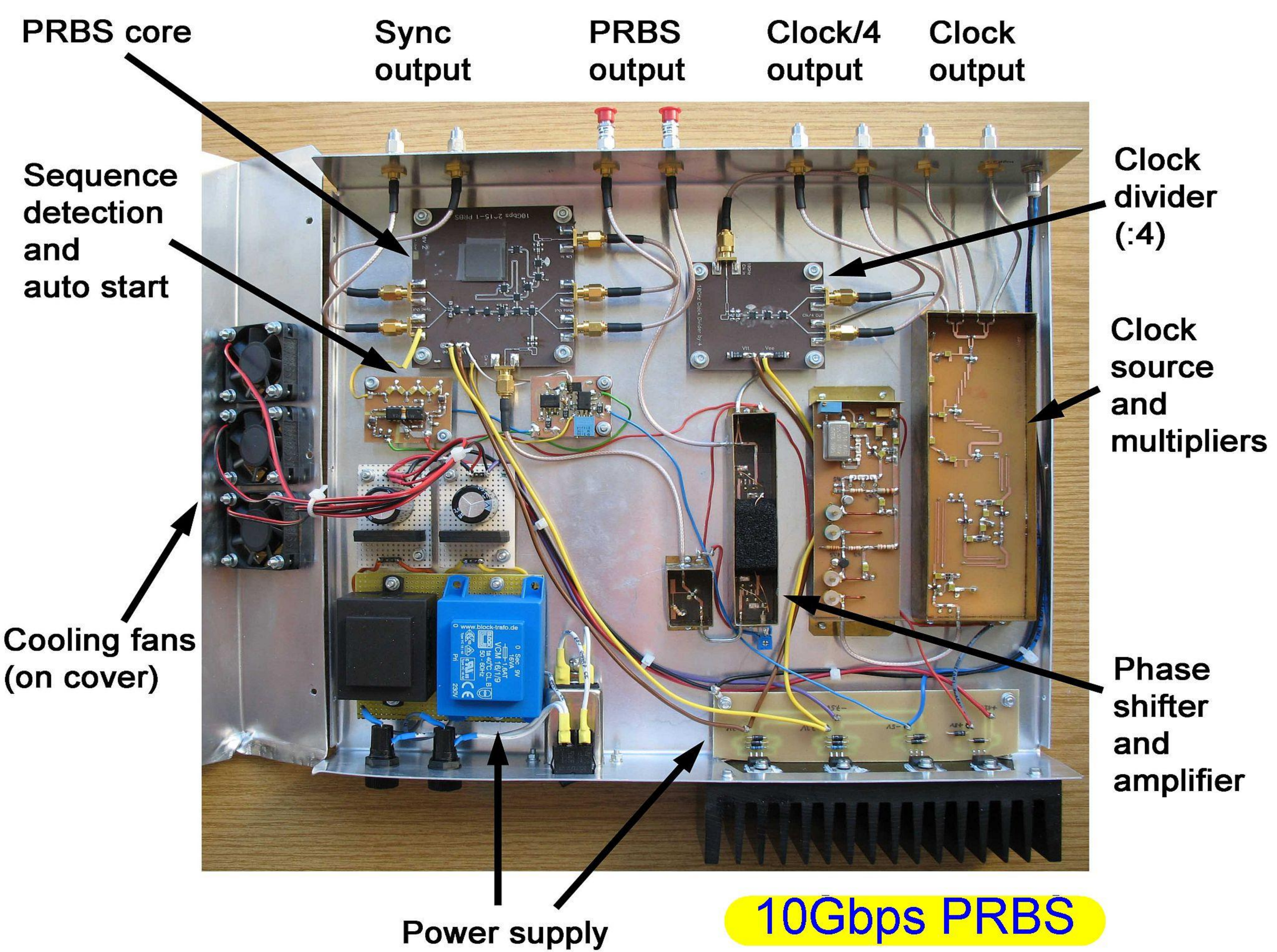
PRBS core
Sync output
PRBS output
Clock/4 output
Clock output
Sequence detection and auto start
Clock divider (:4)
Clock source and multipliers
Cooling fans (on cover)
Phase shifter and amplifier
Power supply
10Gbps PRBS

# AMSAT

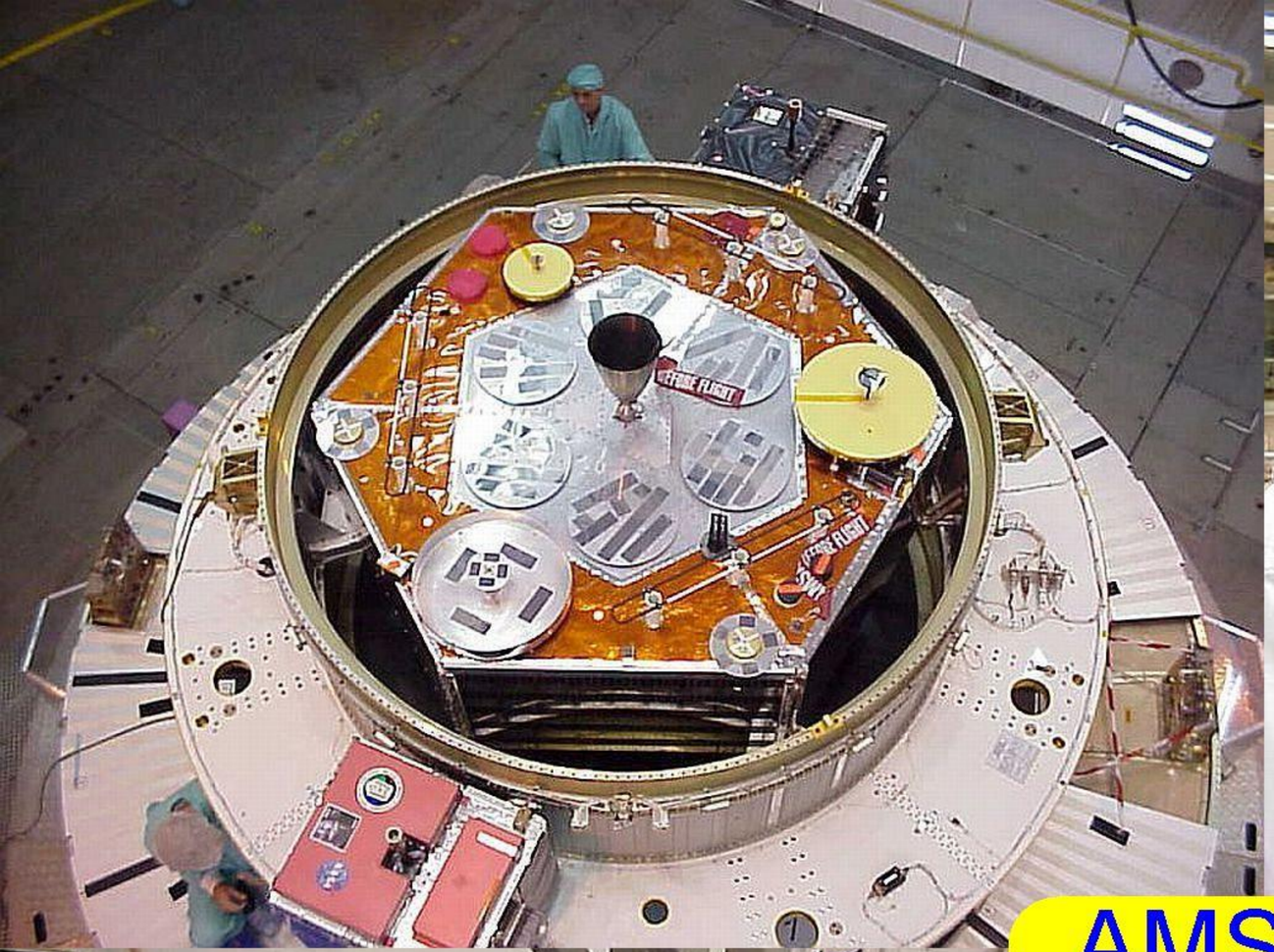

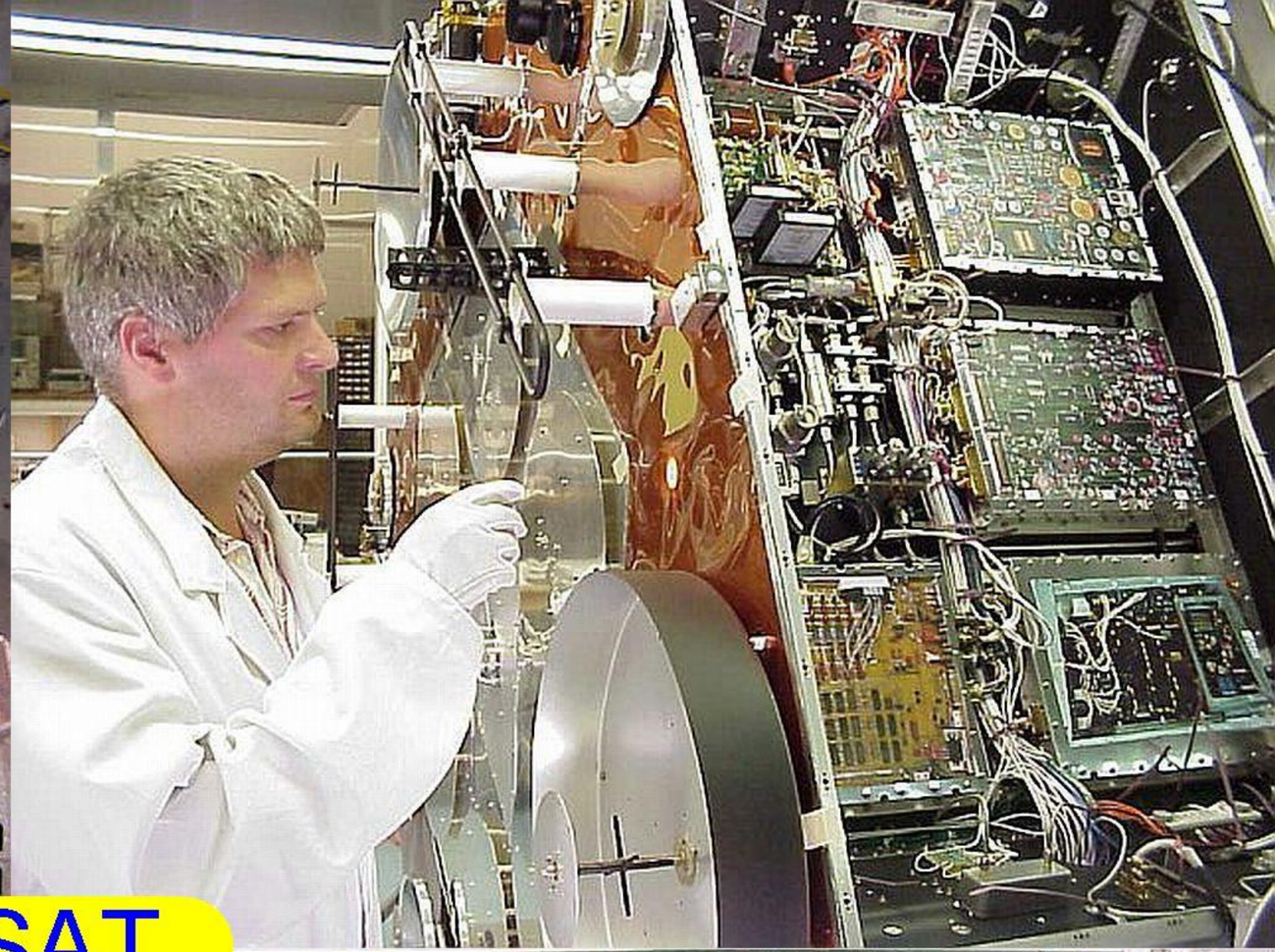

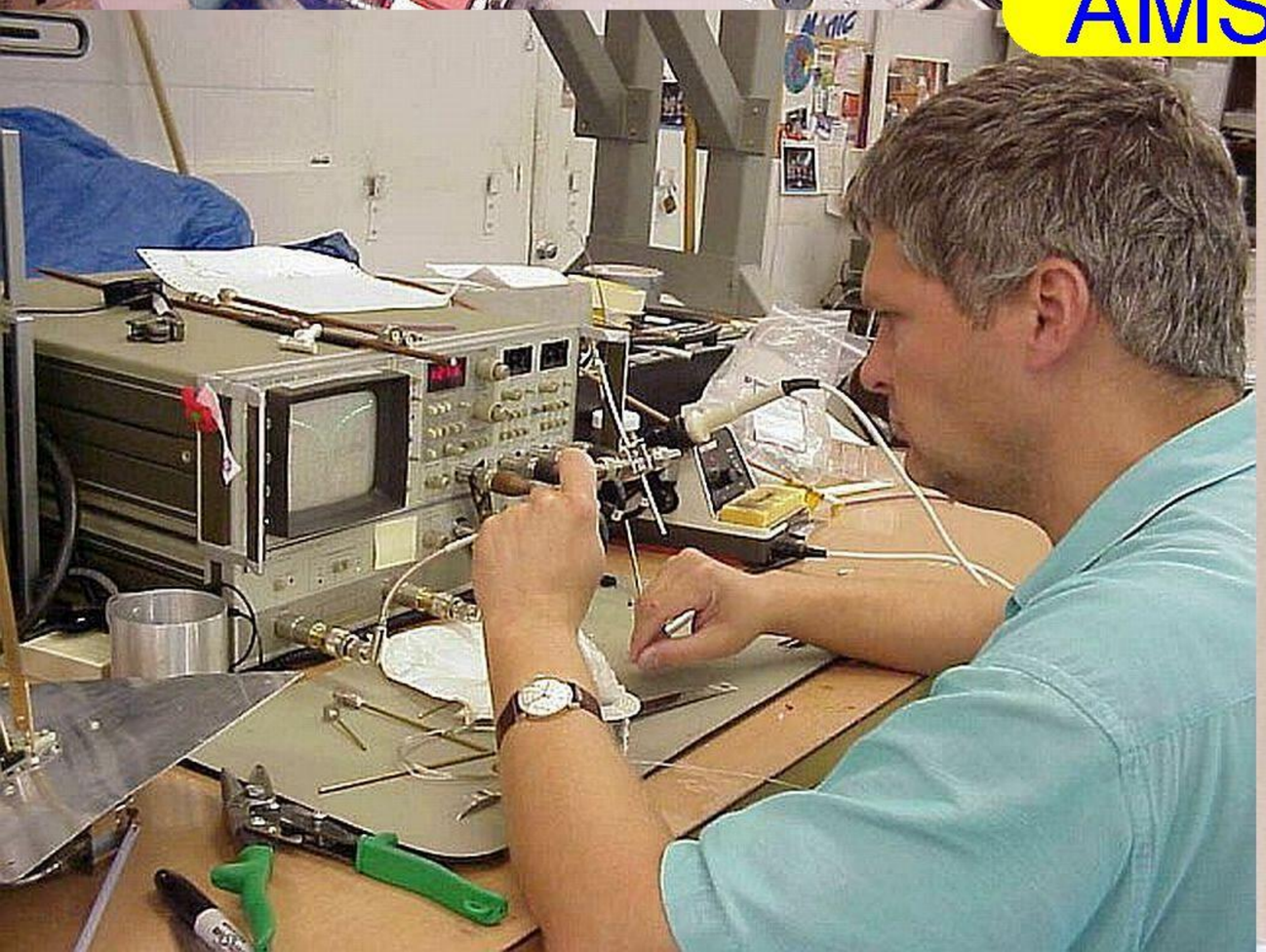

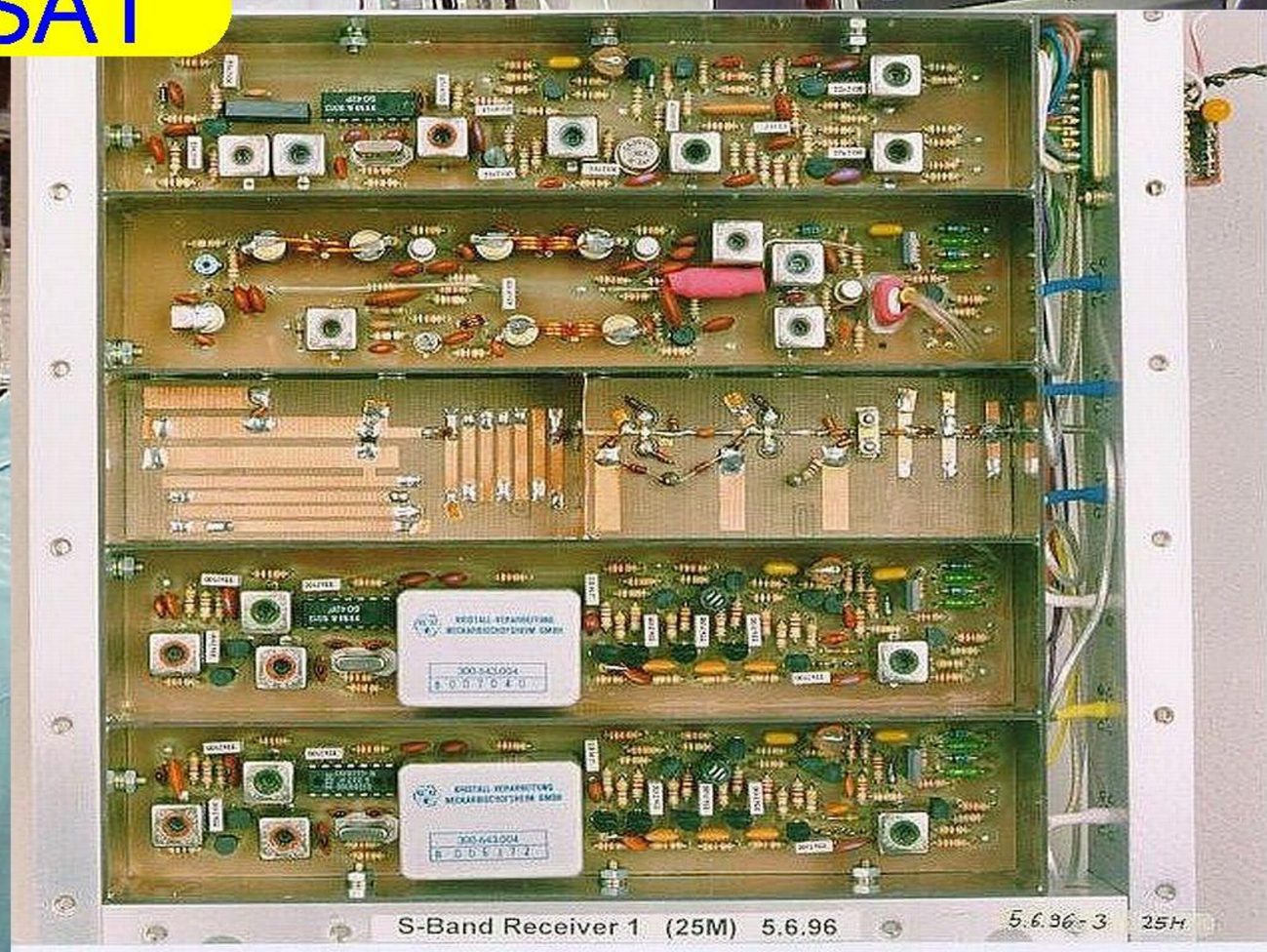

# Ne-Brezhibni Protokol

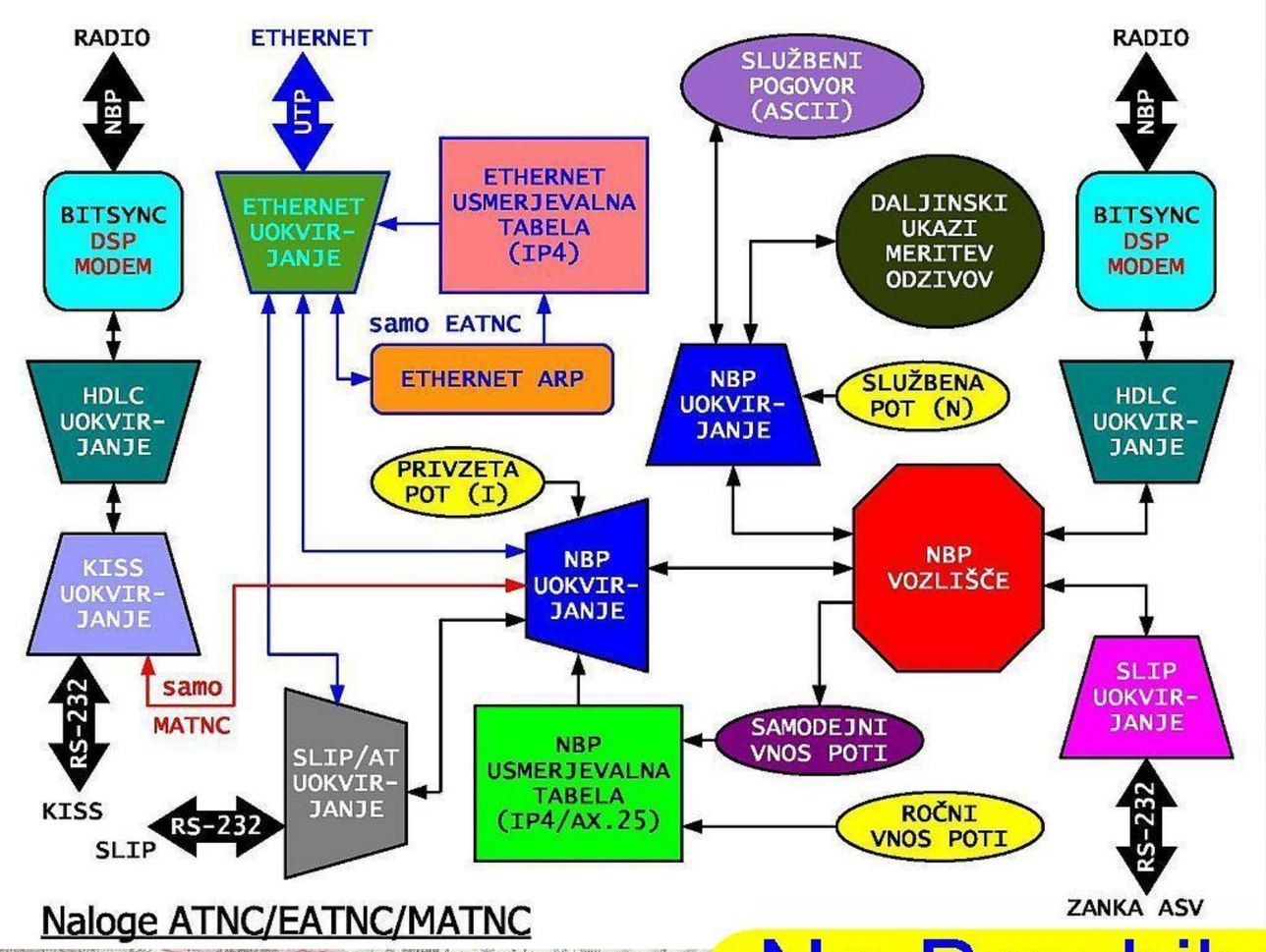


Naloge ATNC/EATNC/MATNC

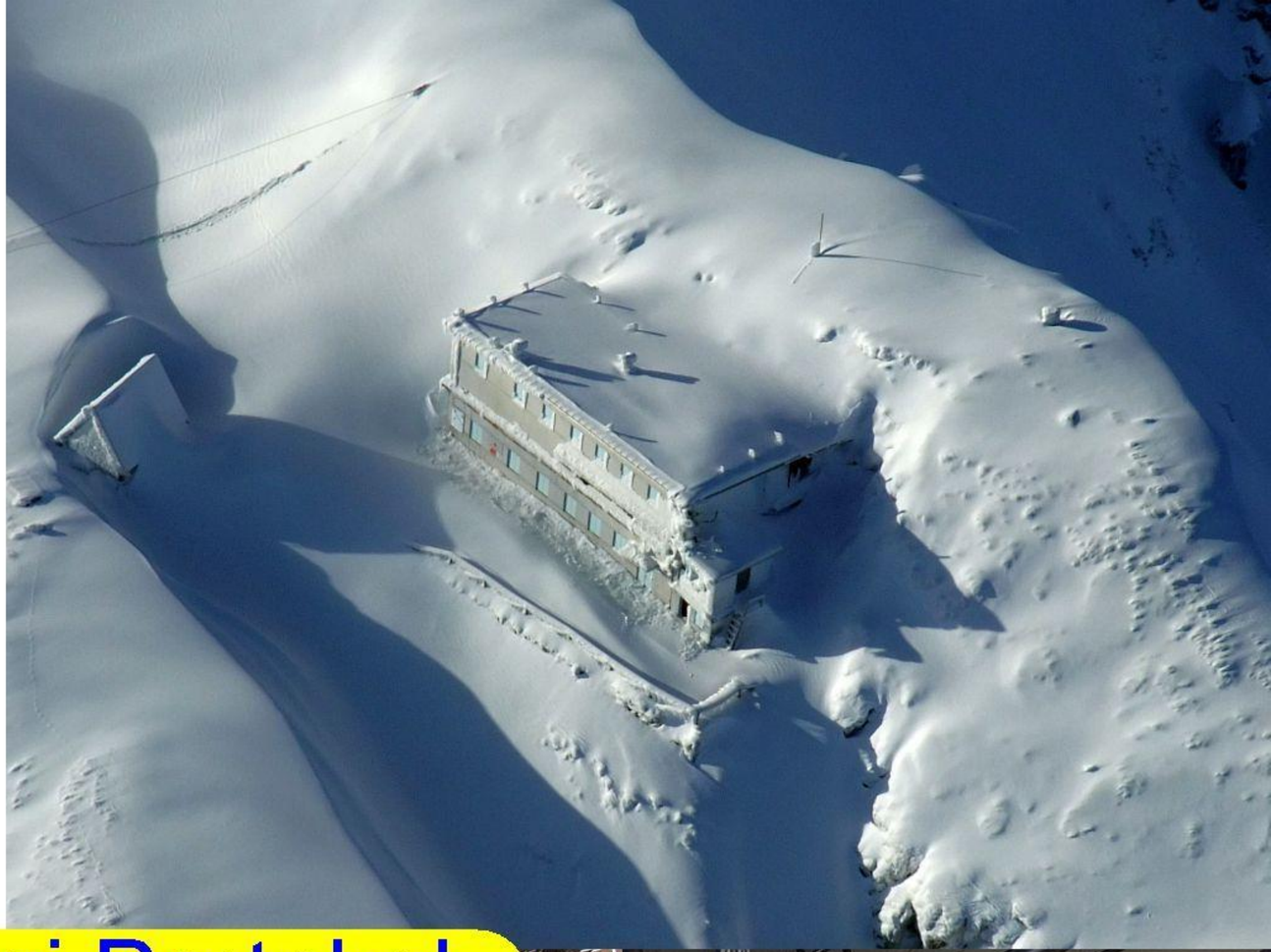

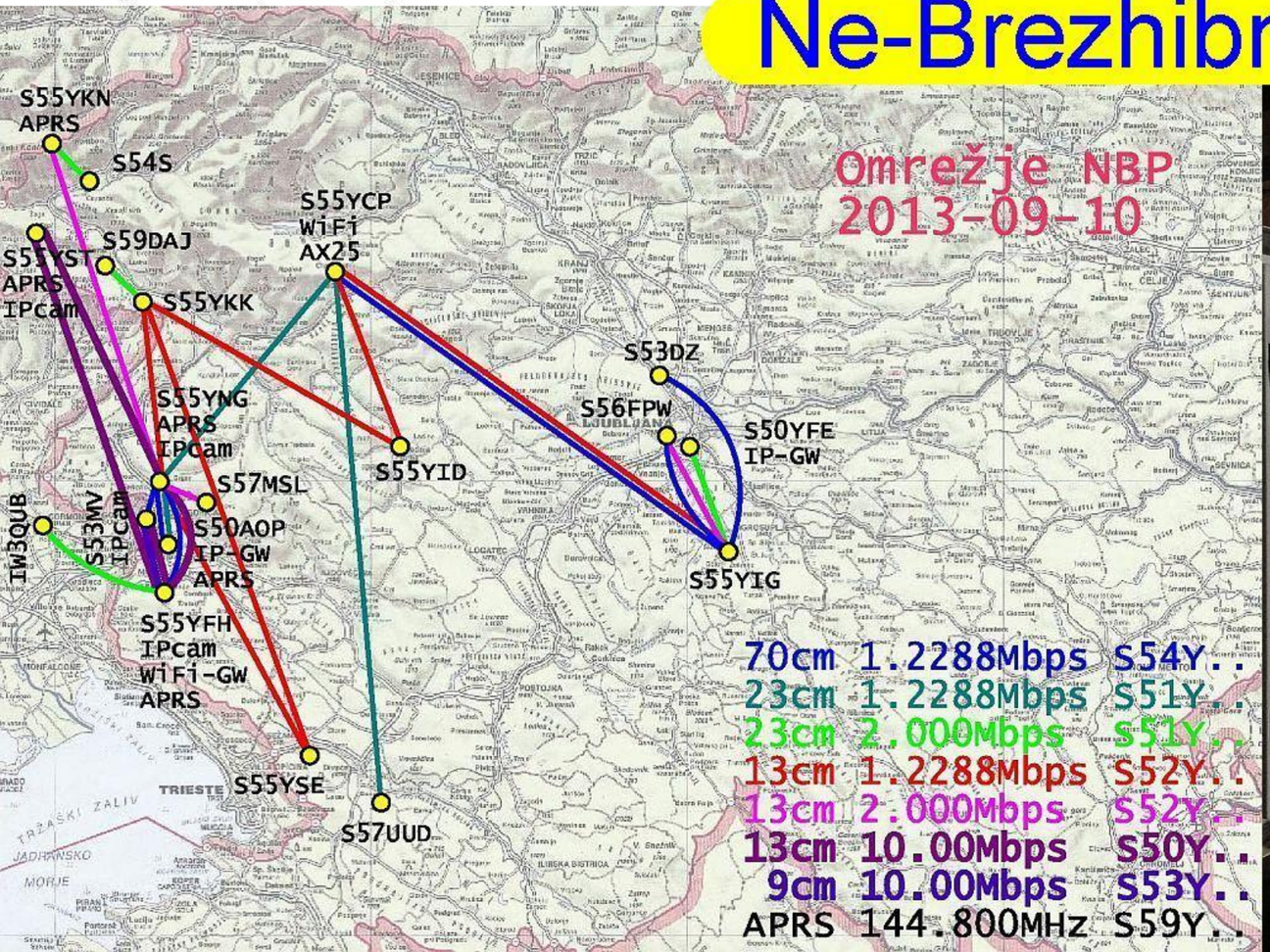


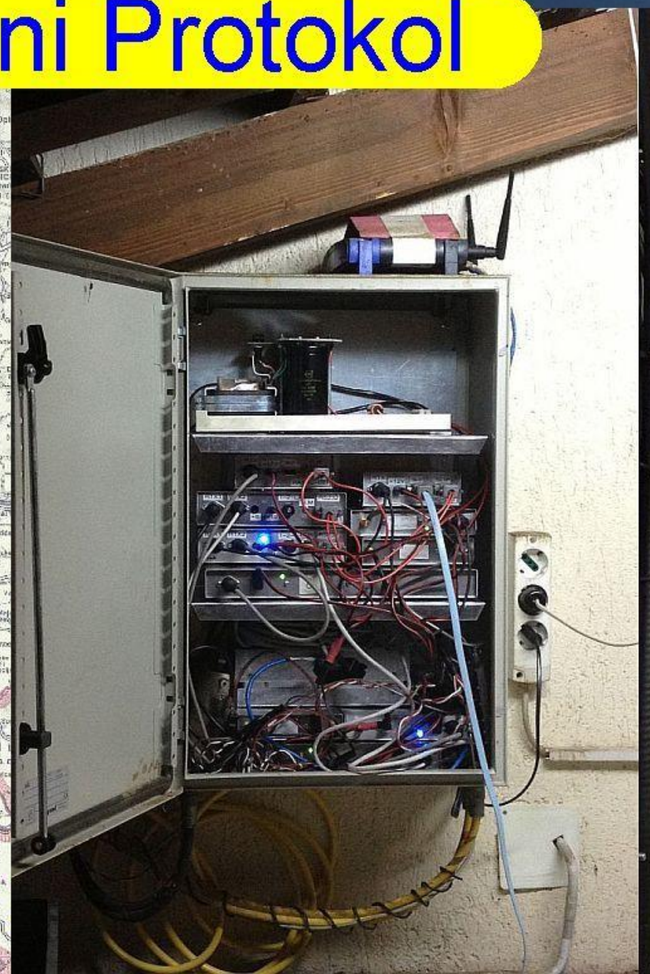

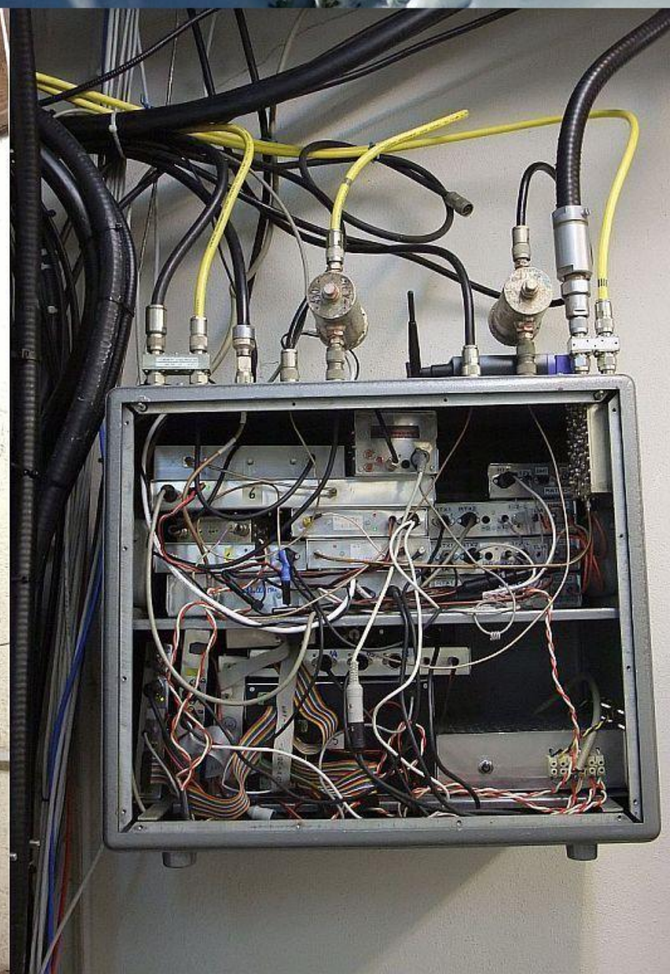

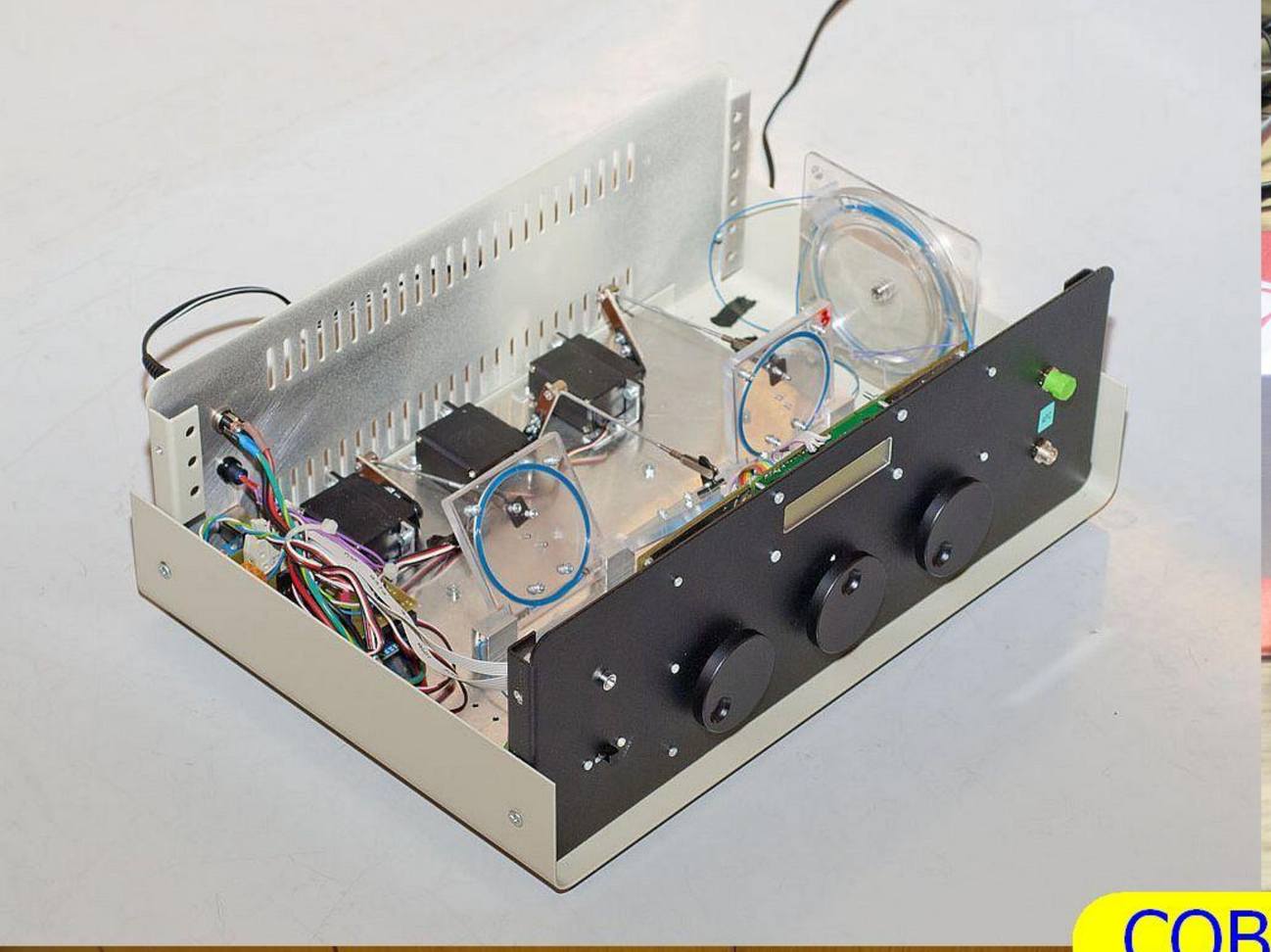

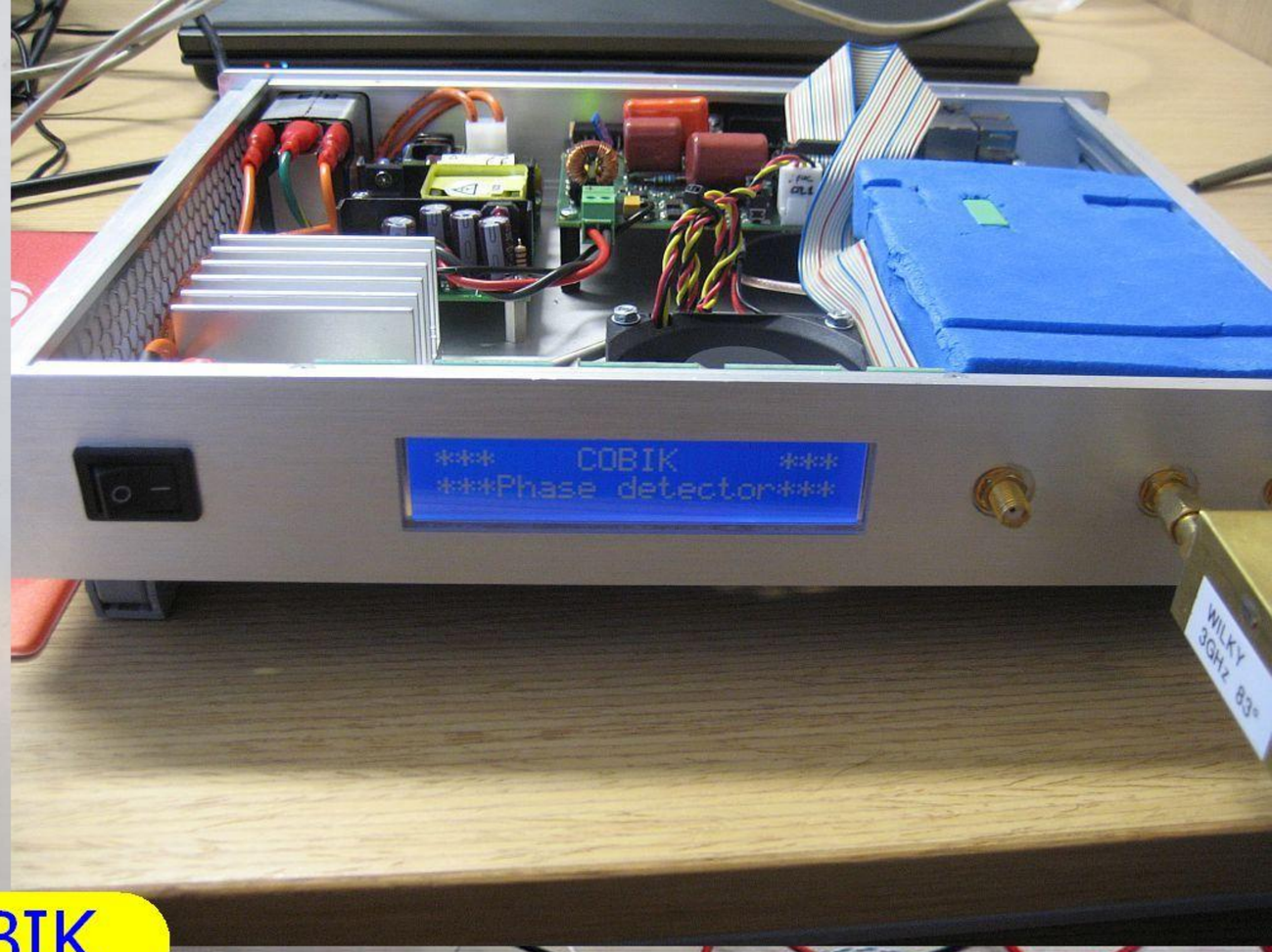


# COBIK

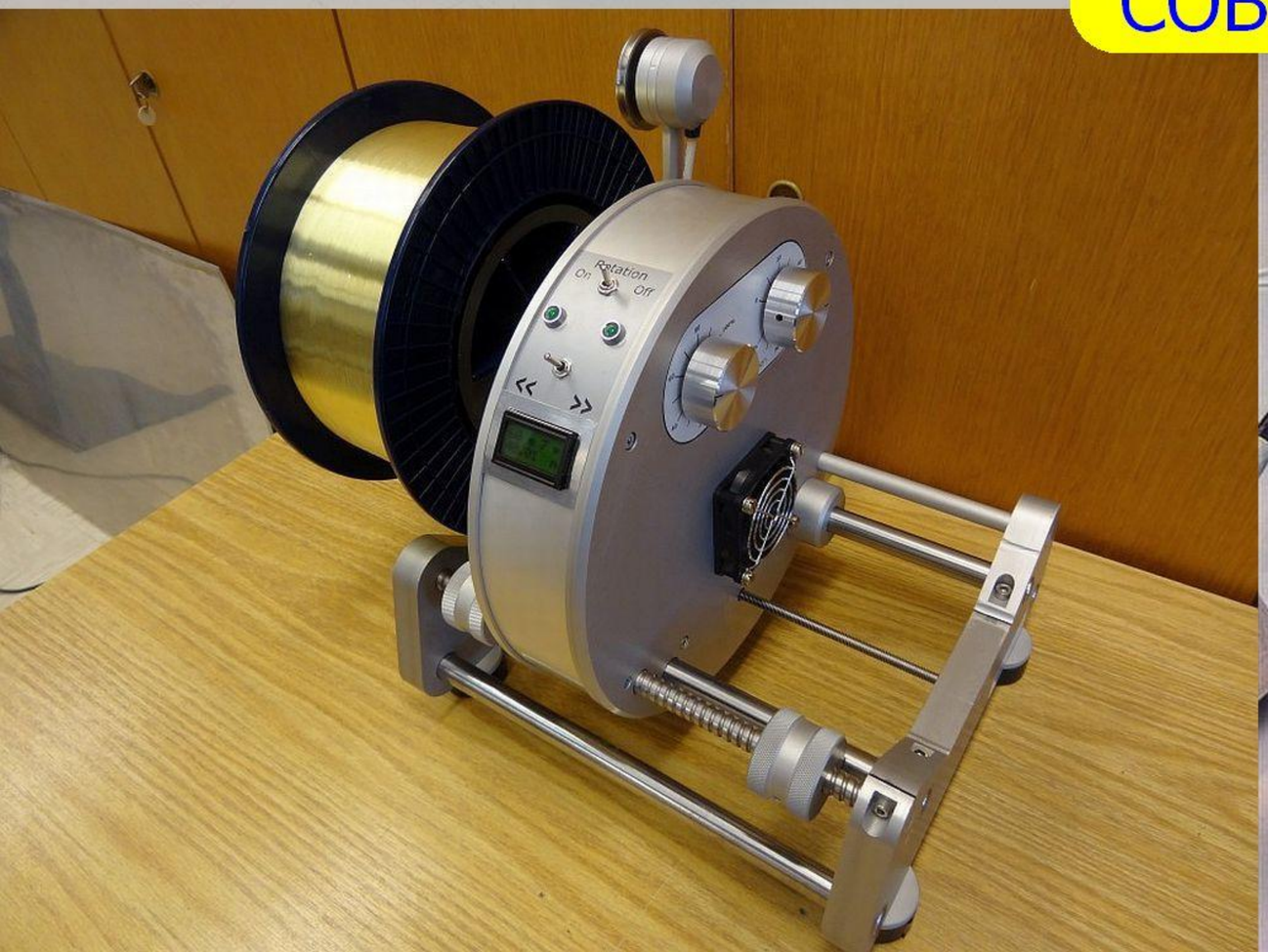


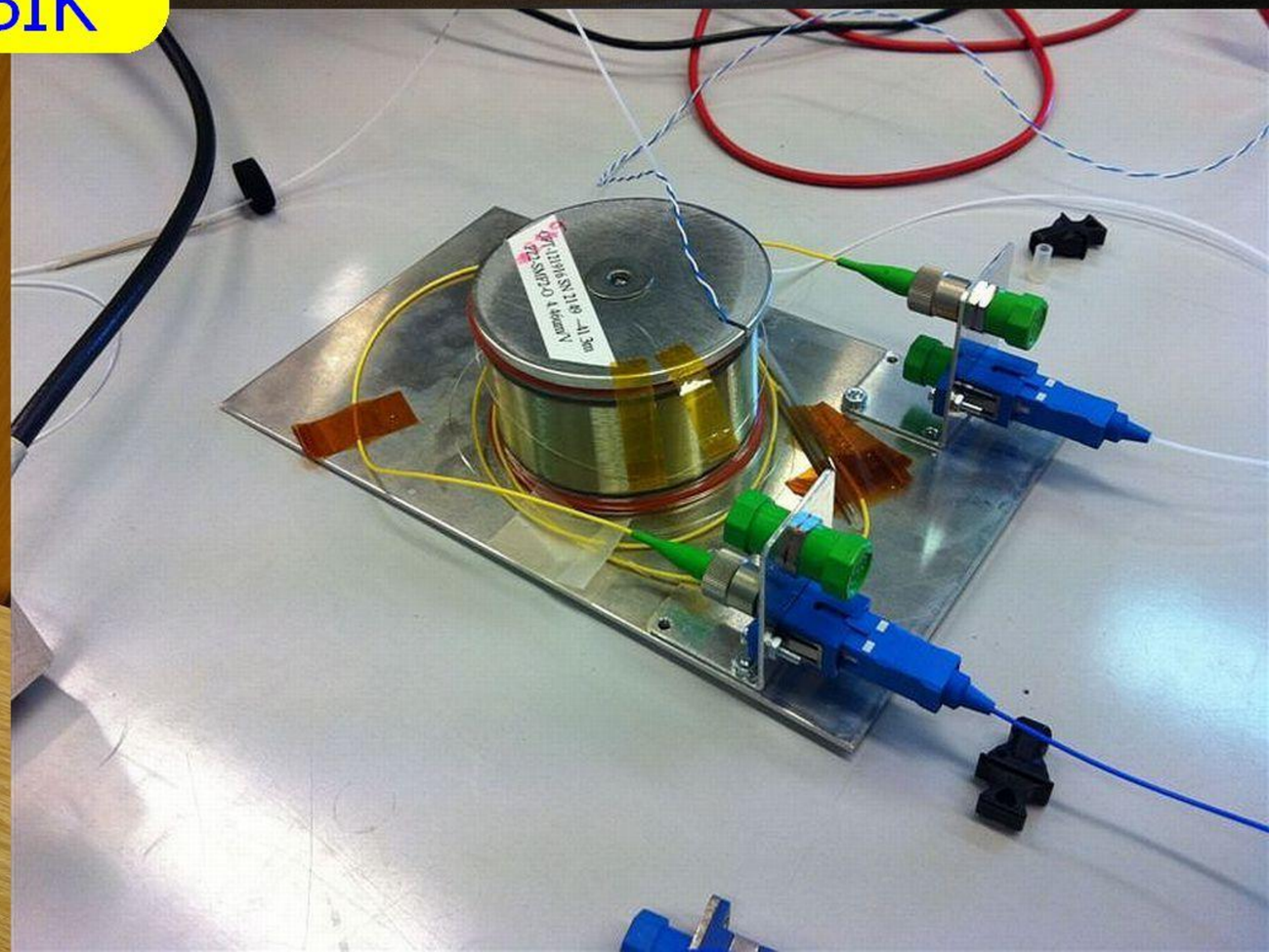

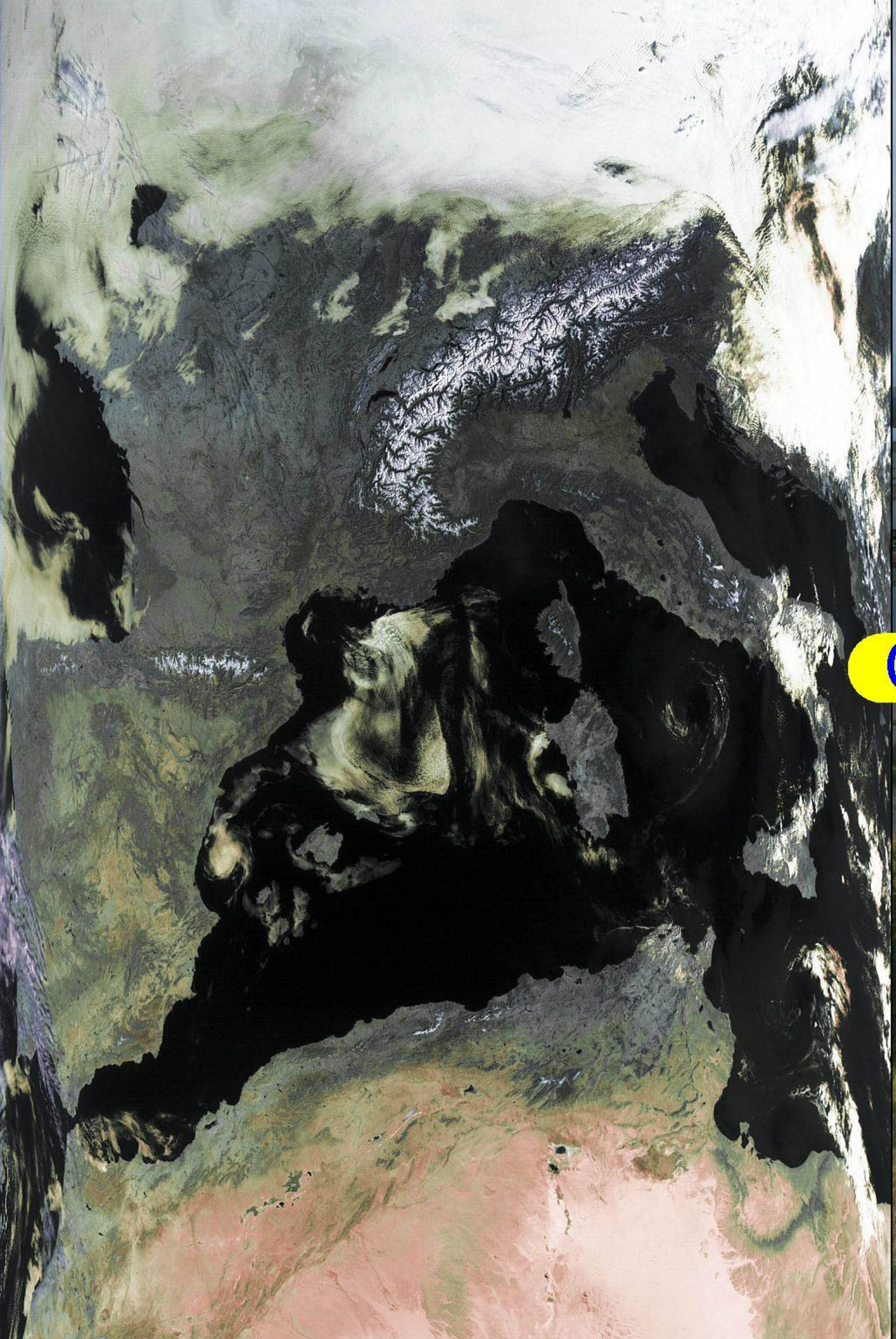

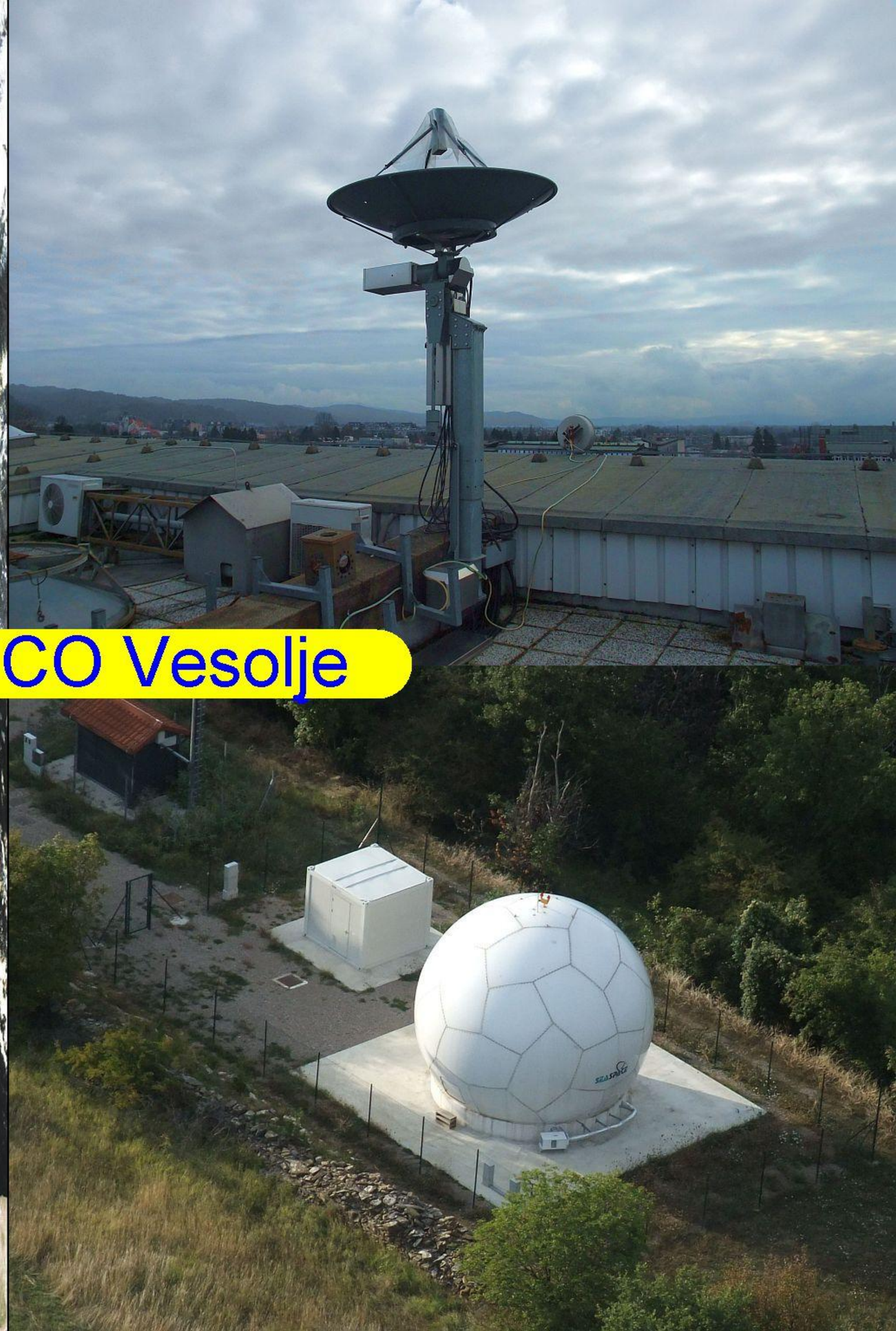
CO Vesolje

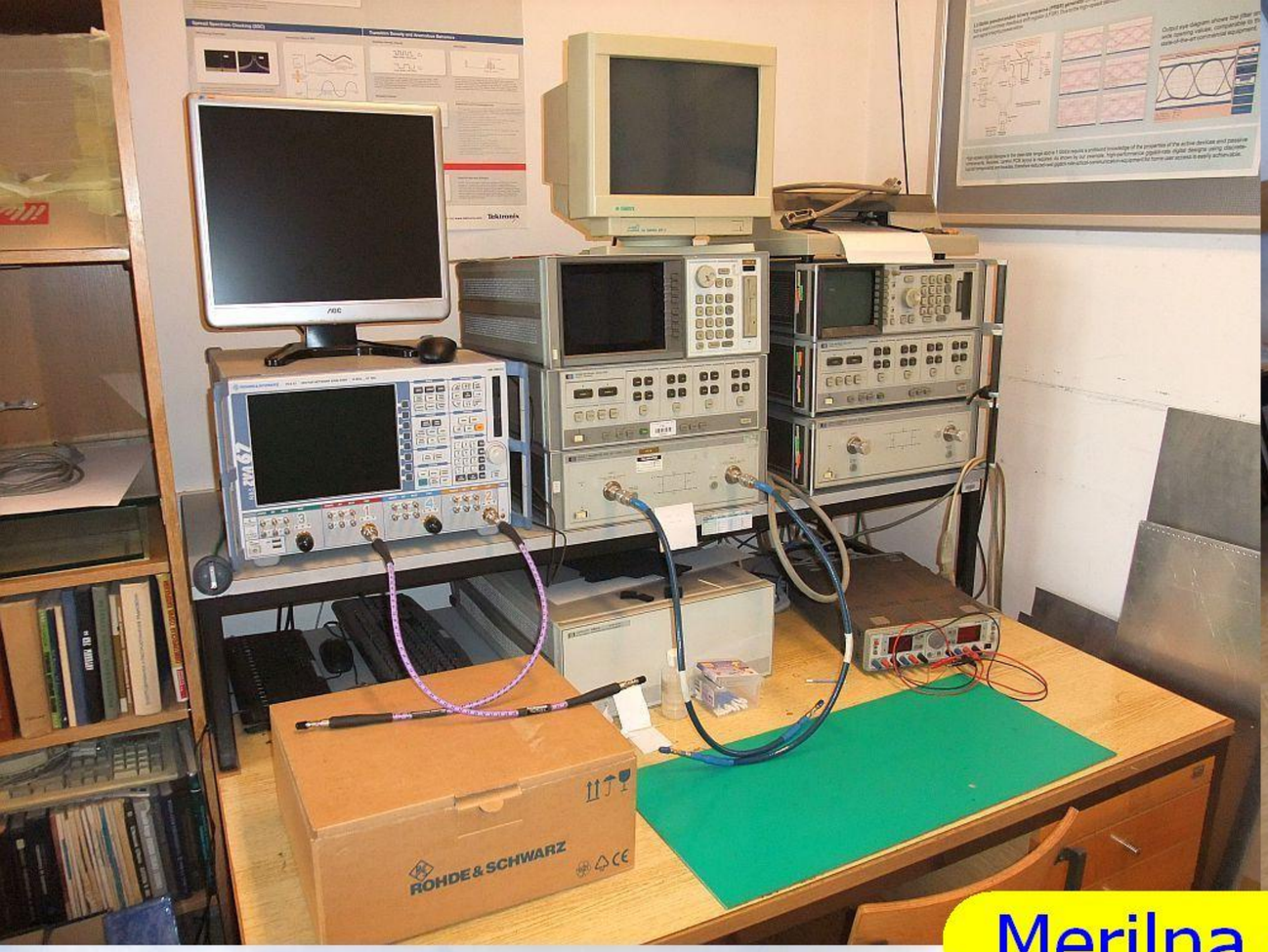


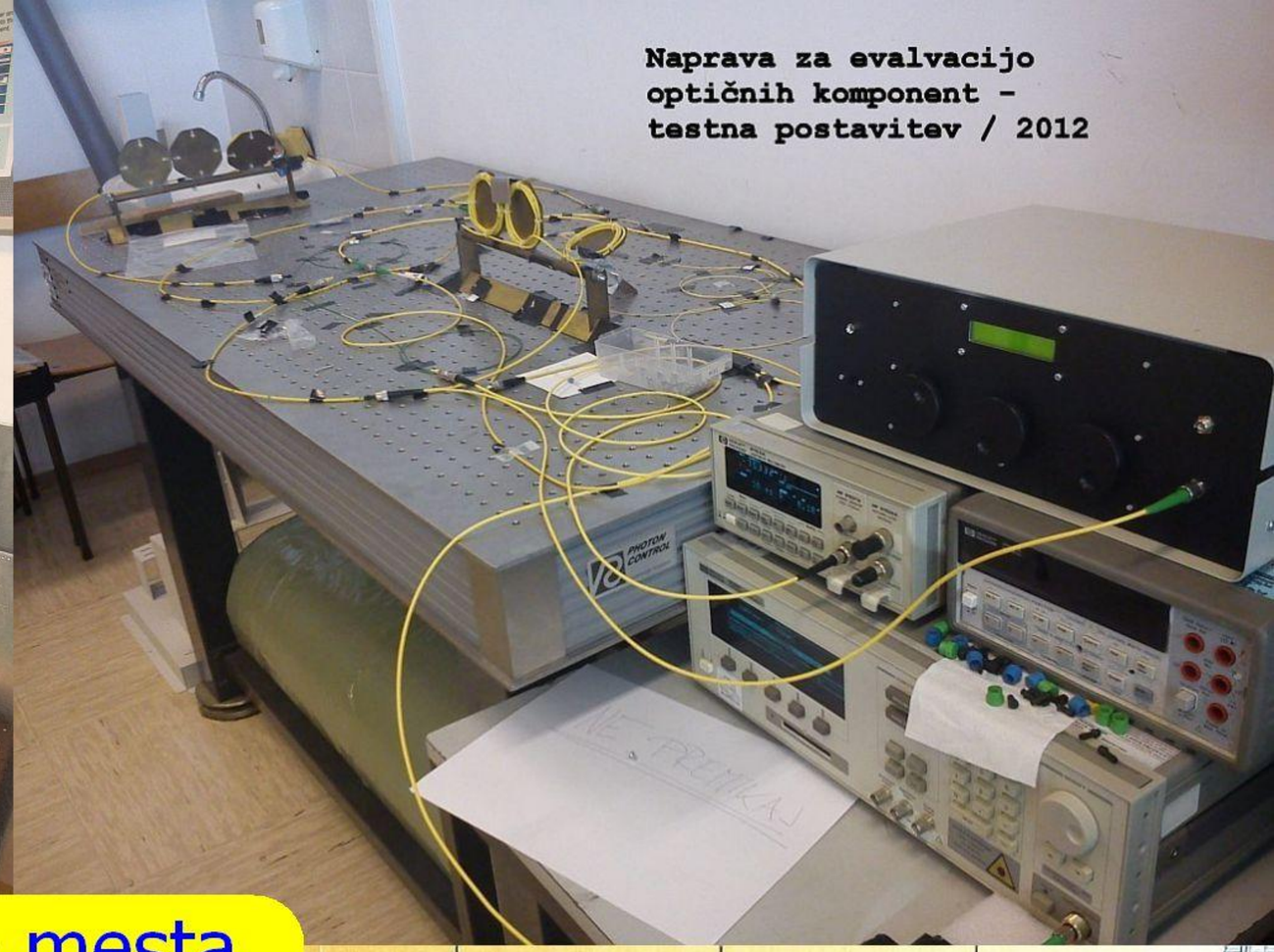


Naprava za evalvacijo optičnih komponent - testna postavitev / 2012

# Merilna mesta

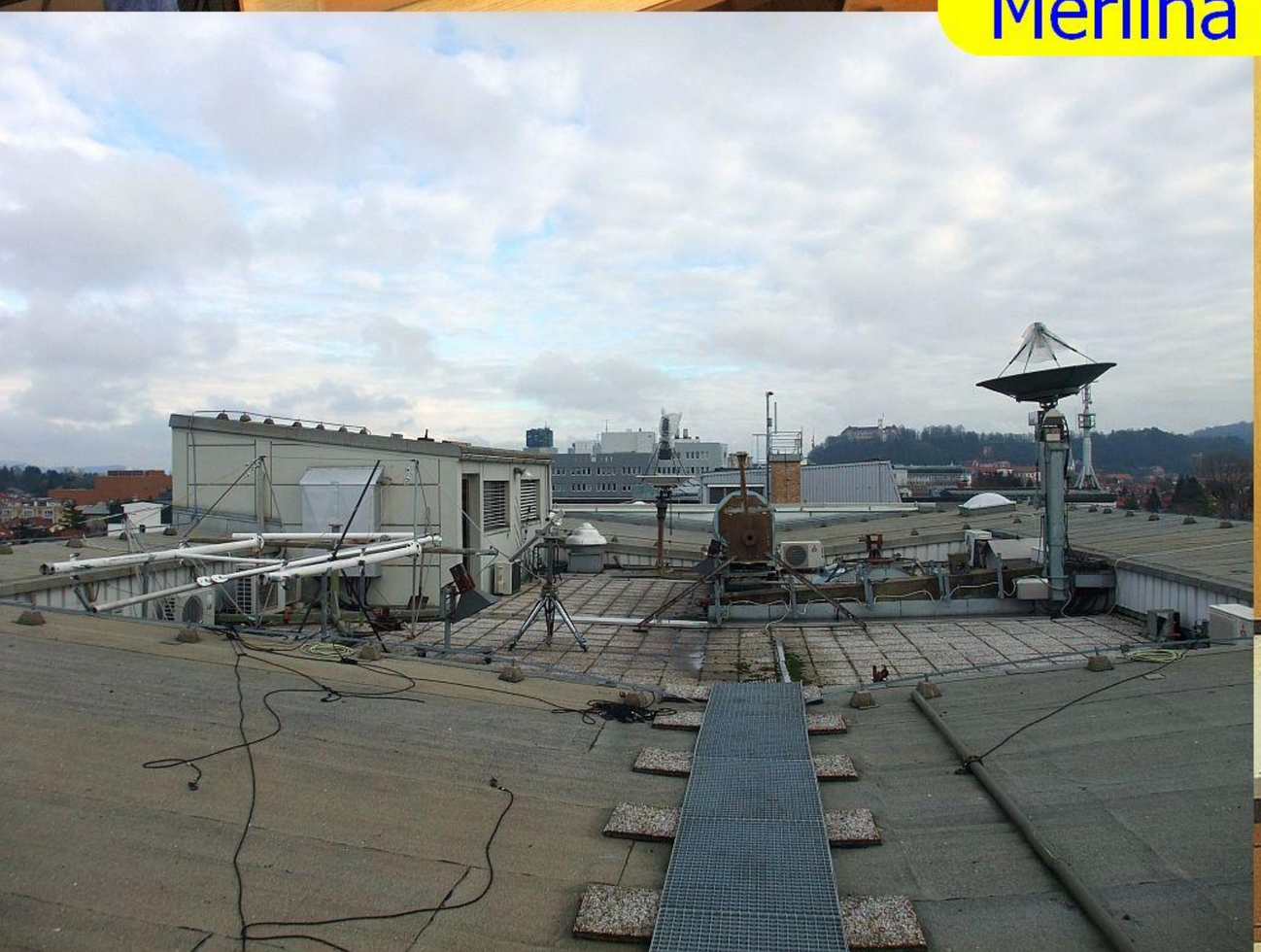

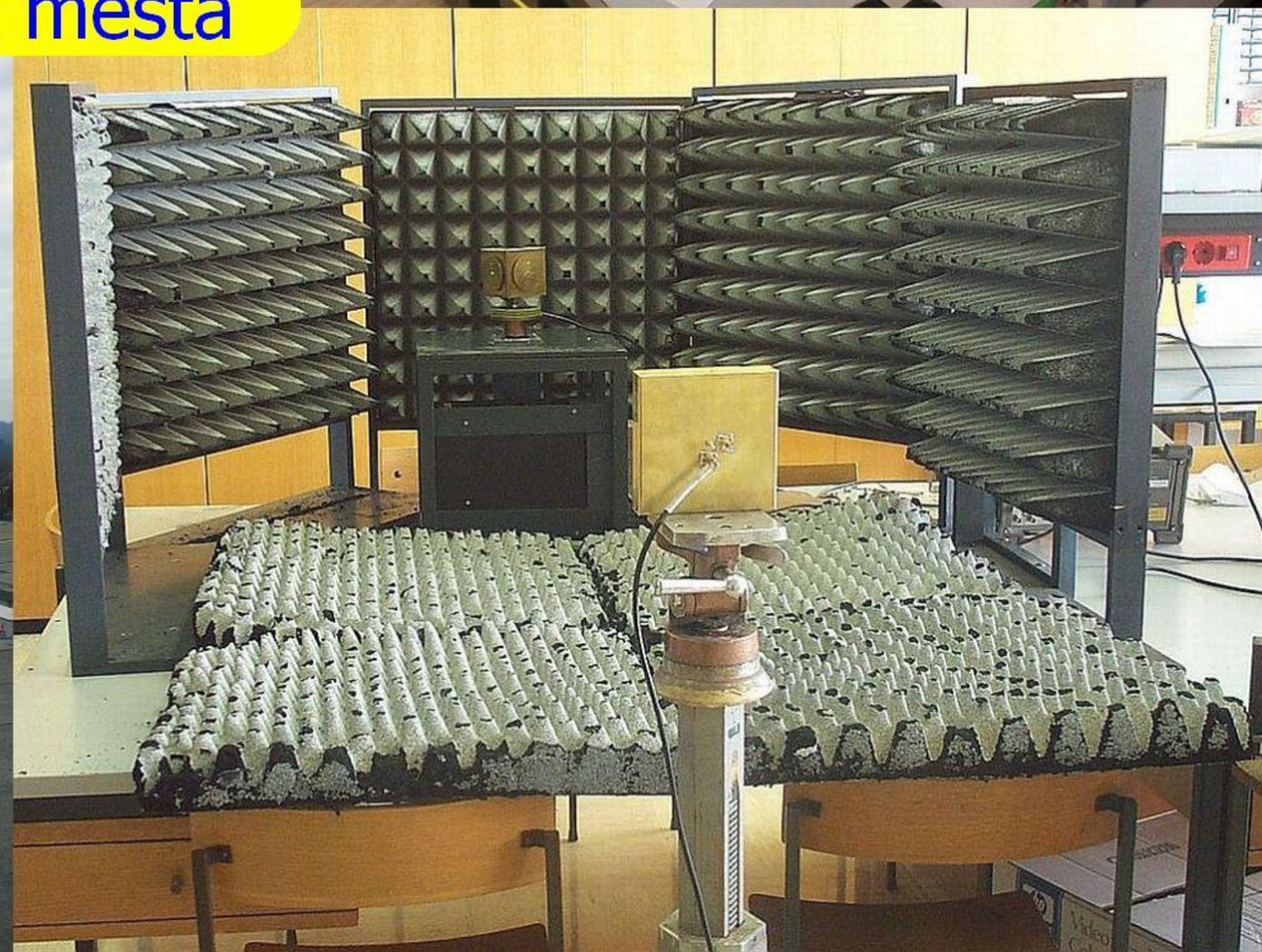

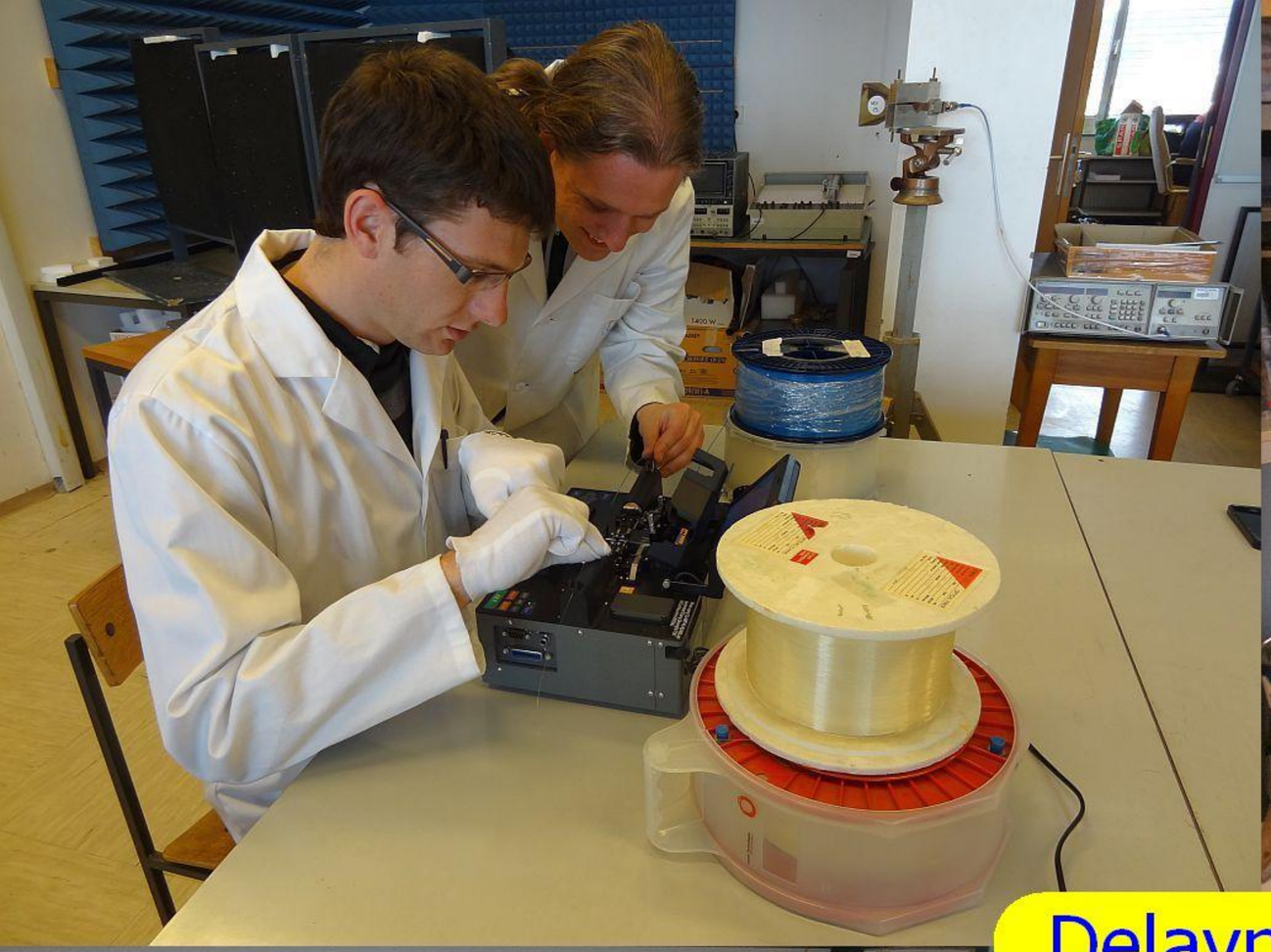

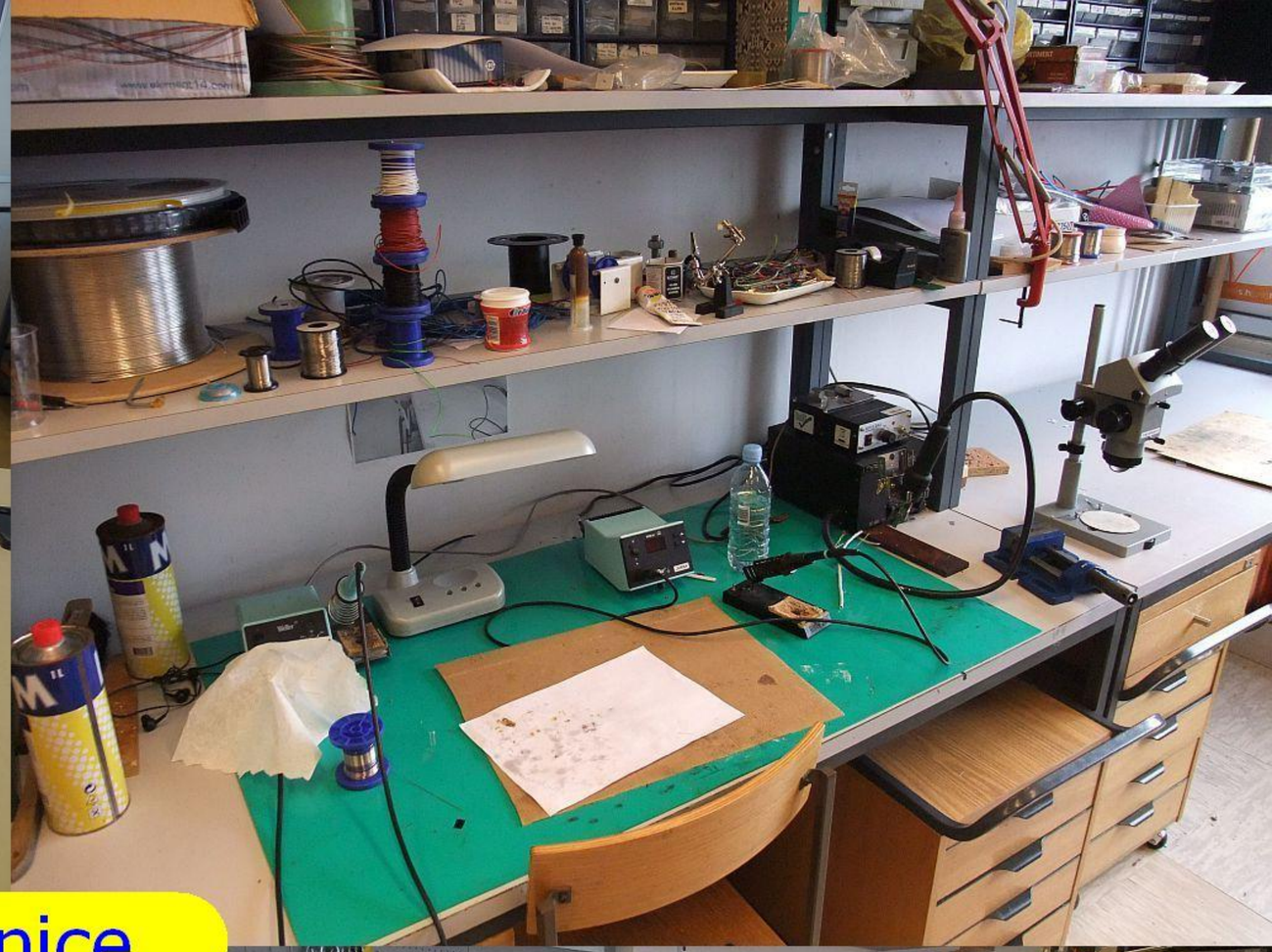

# Delavnice

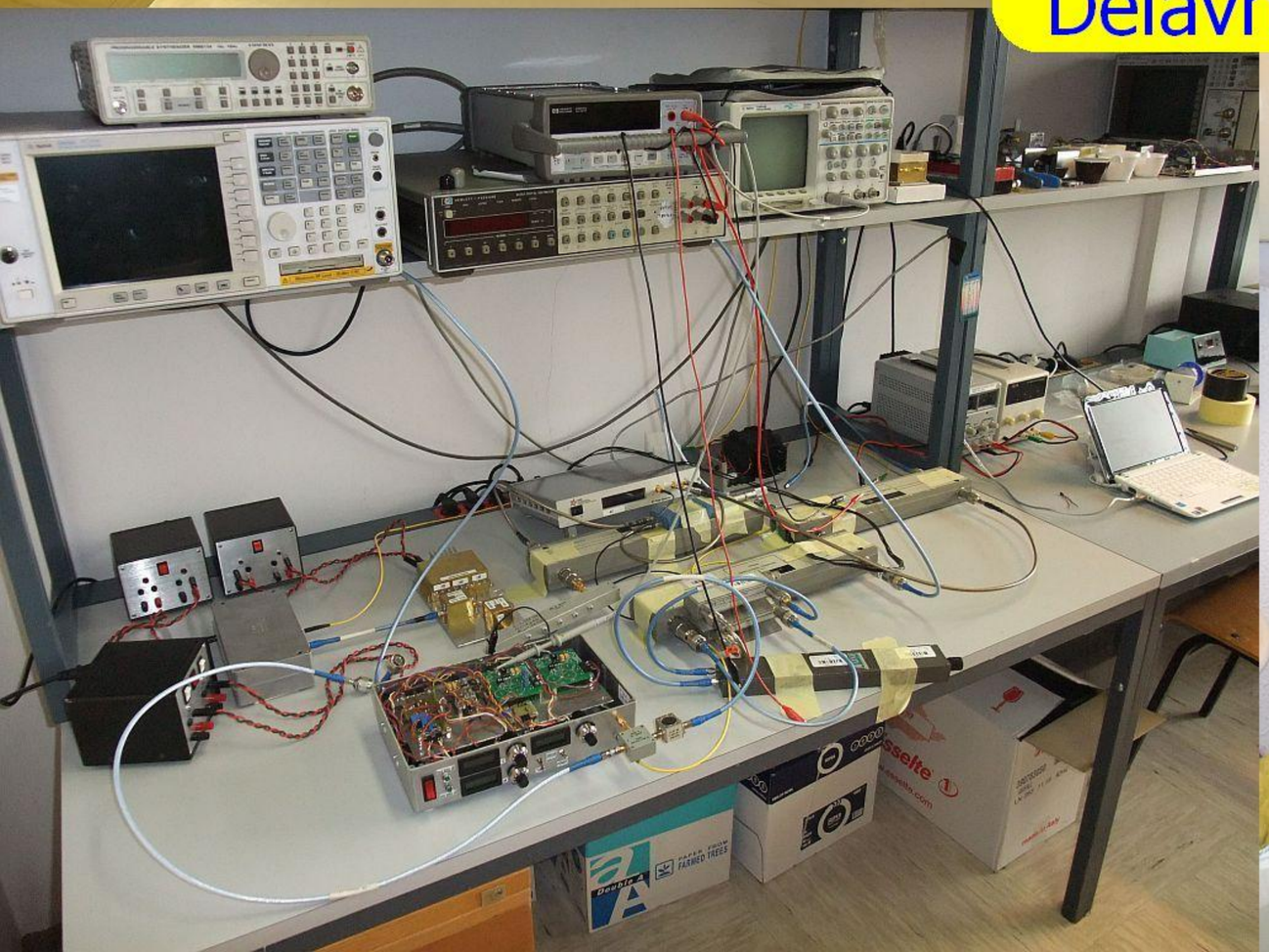

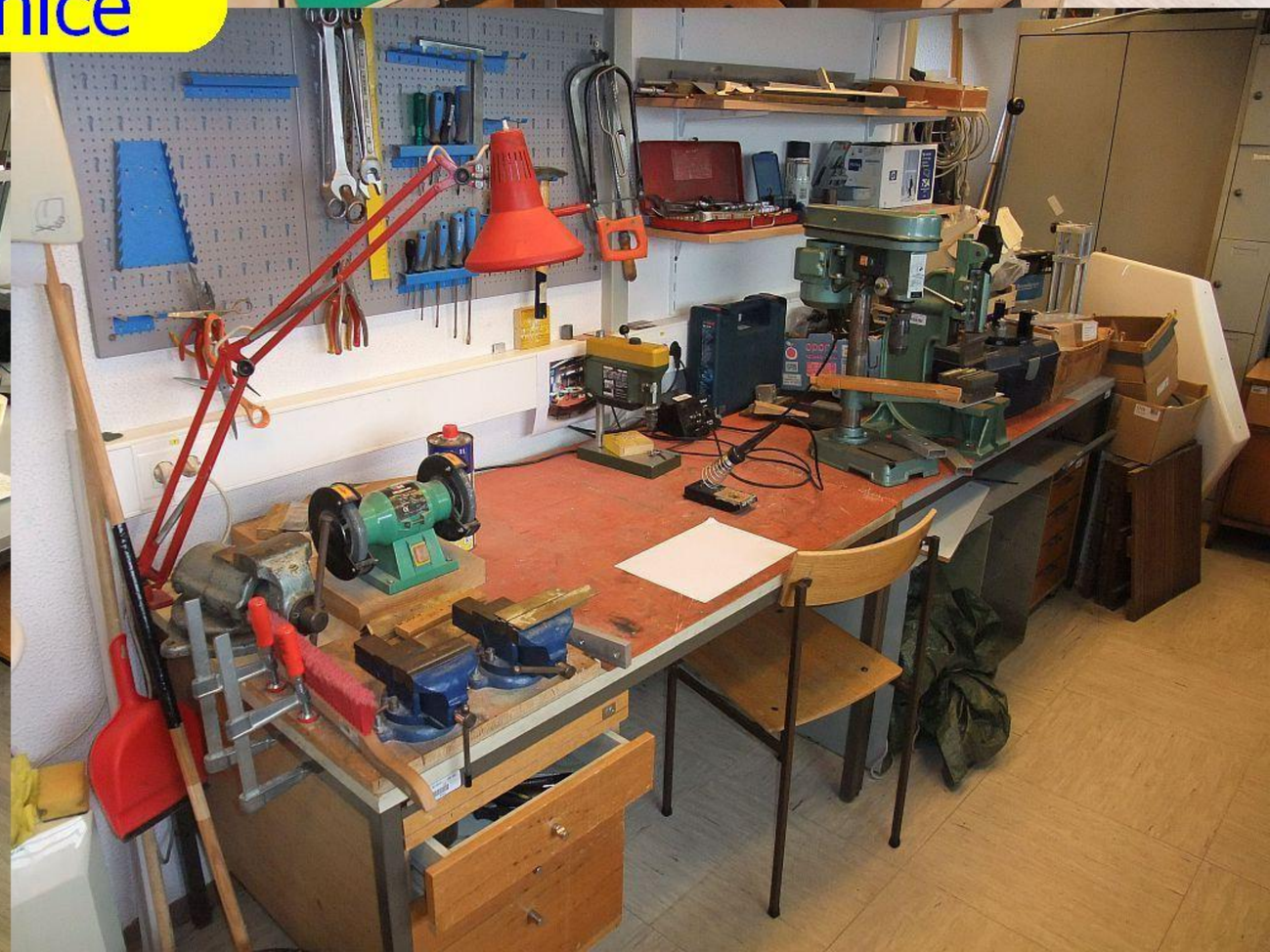

# Elektrodinamika

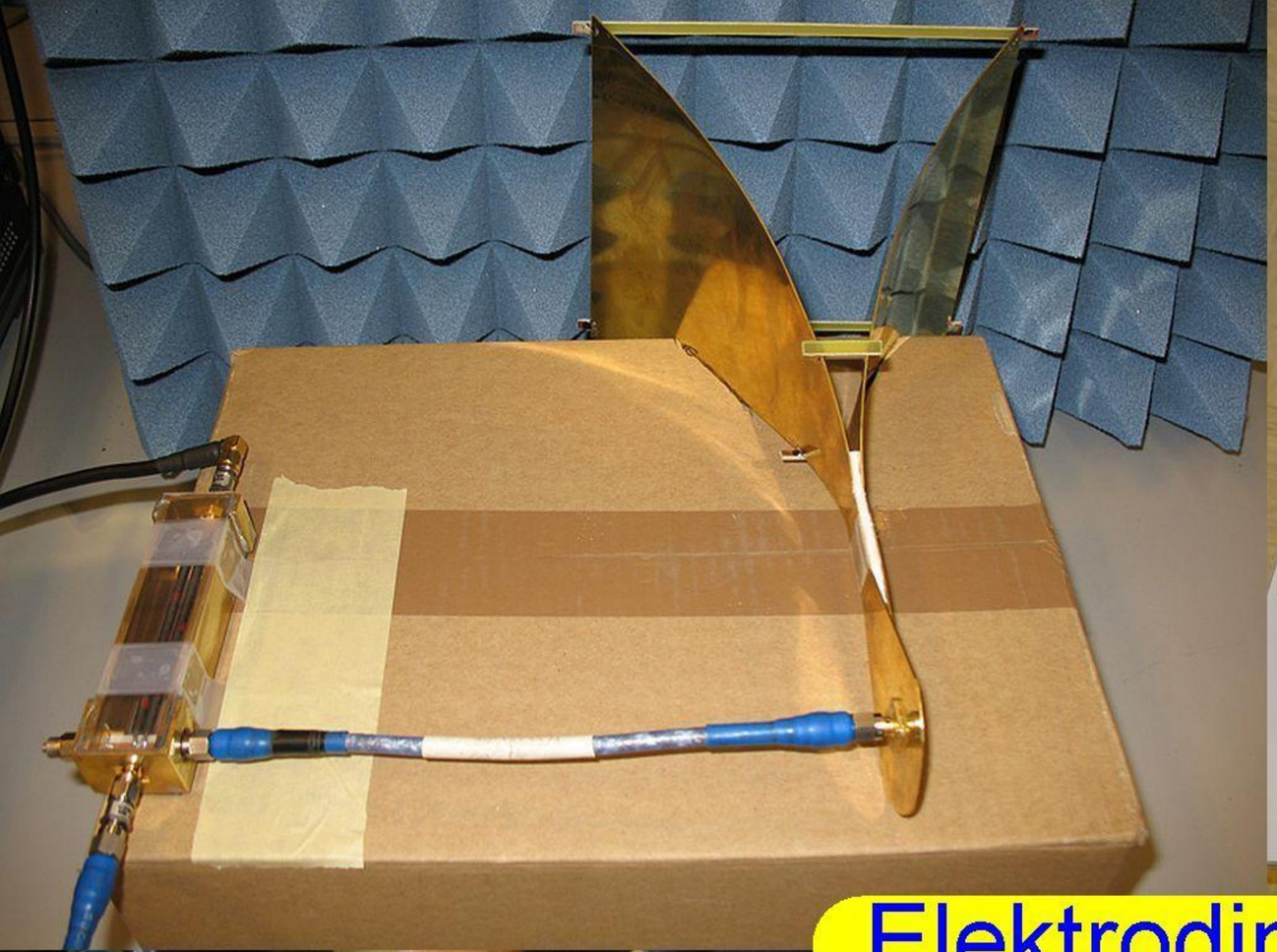

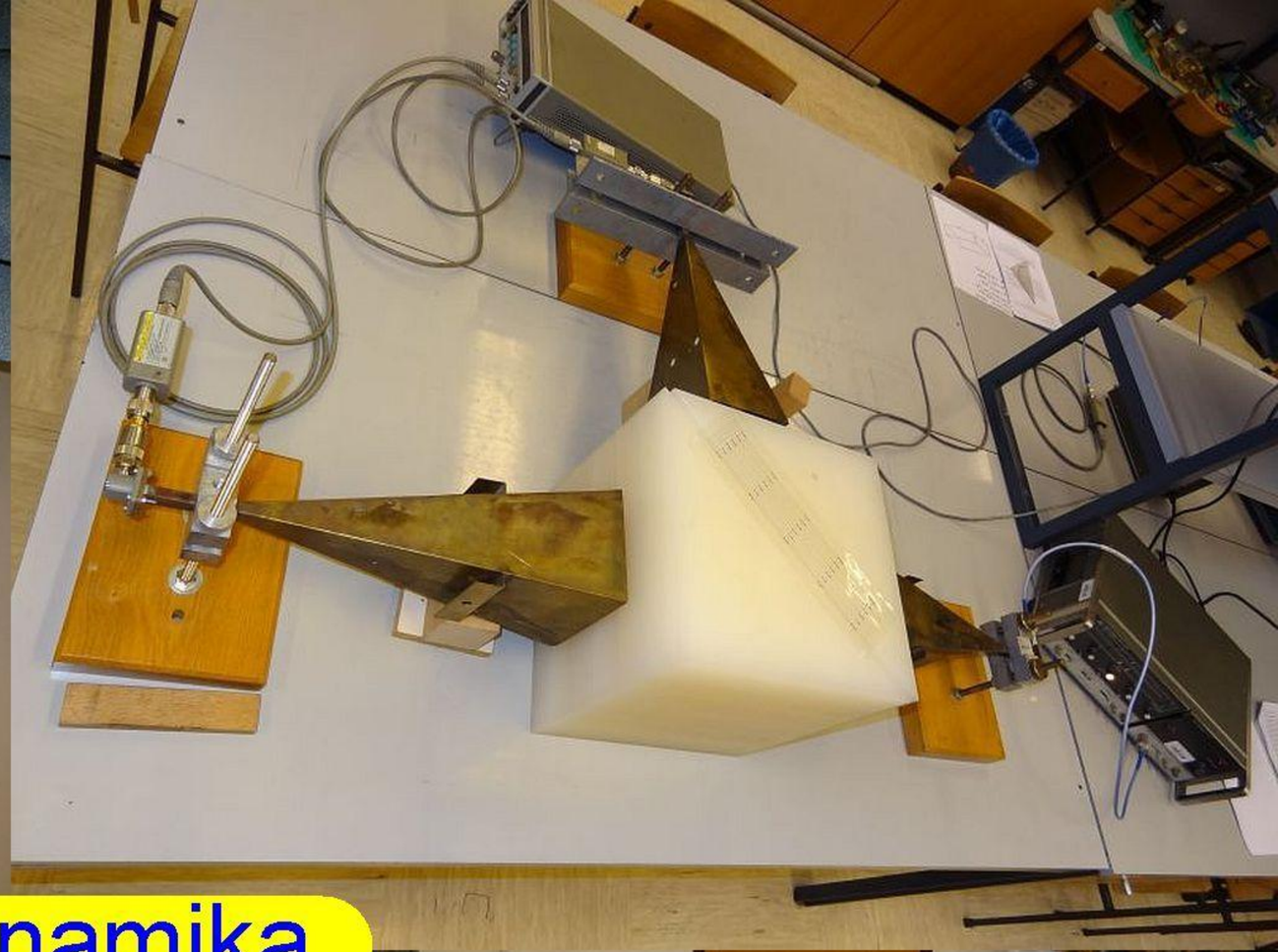

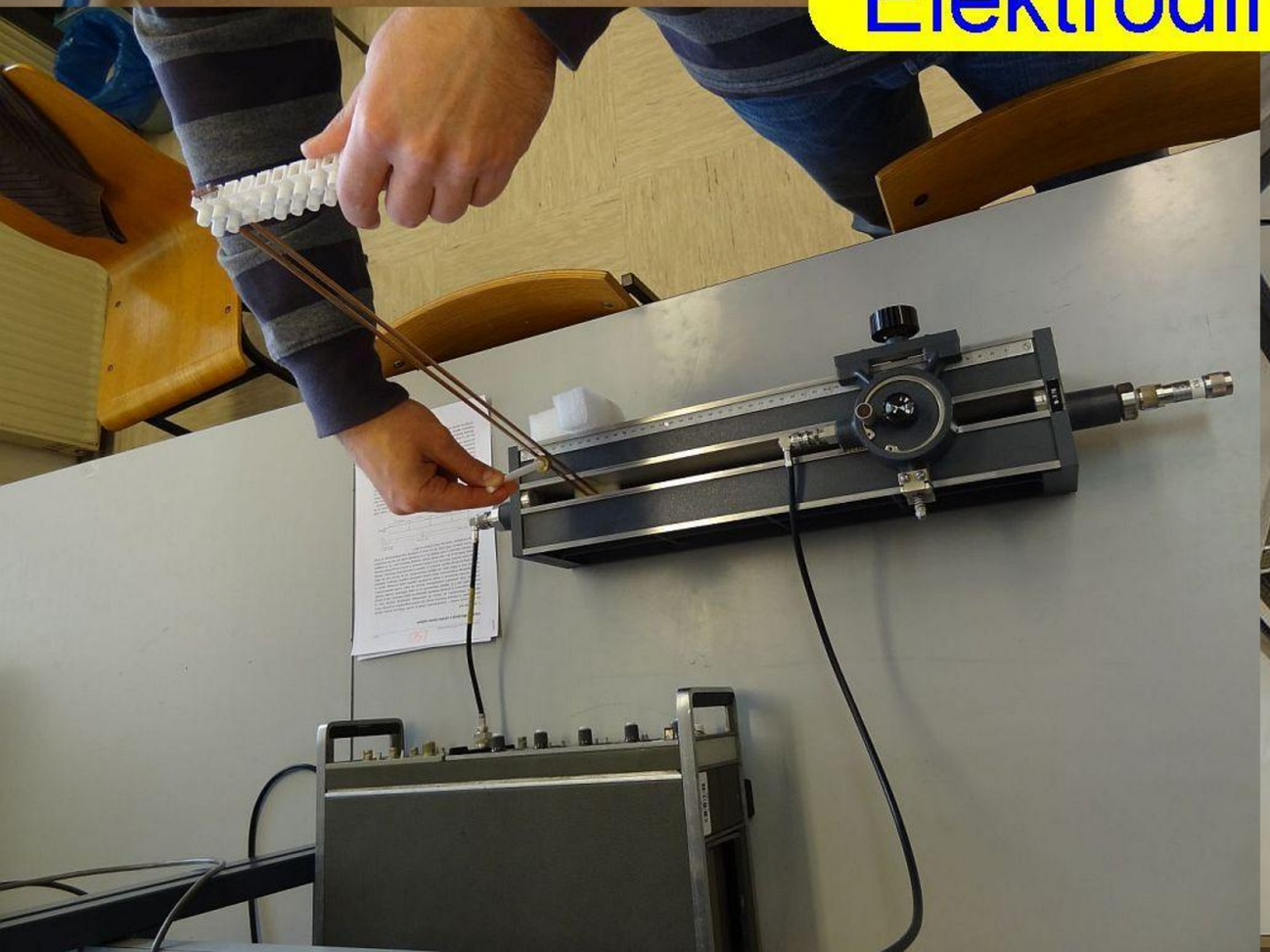

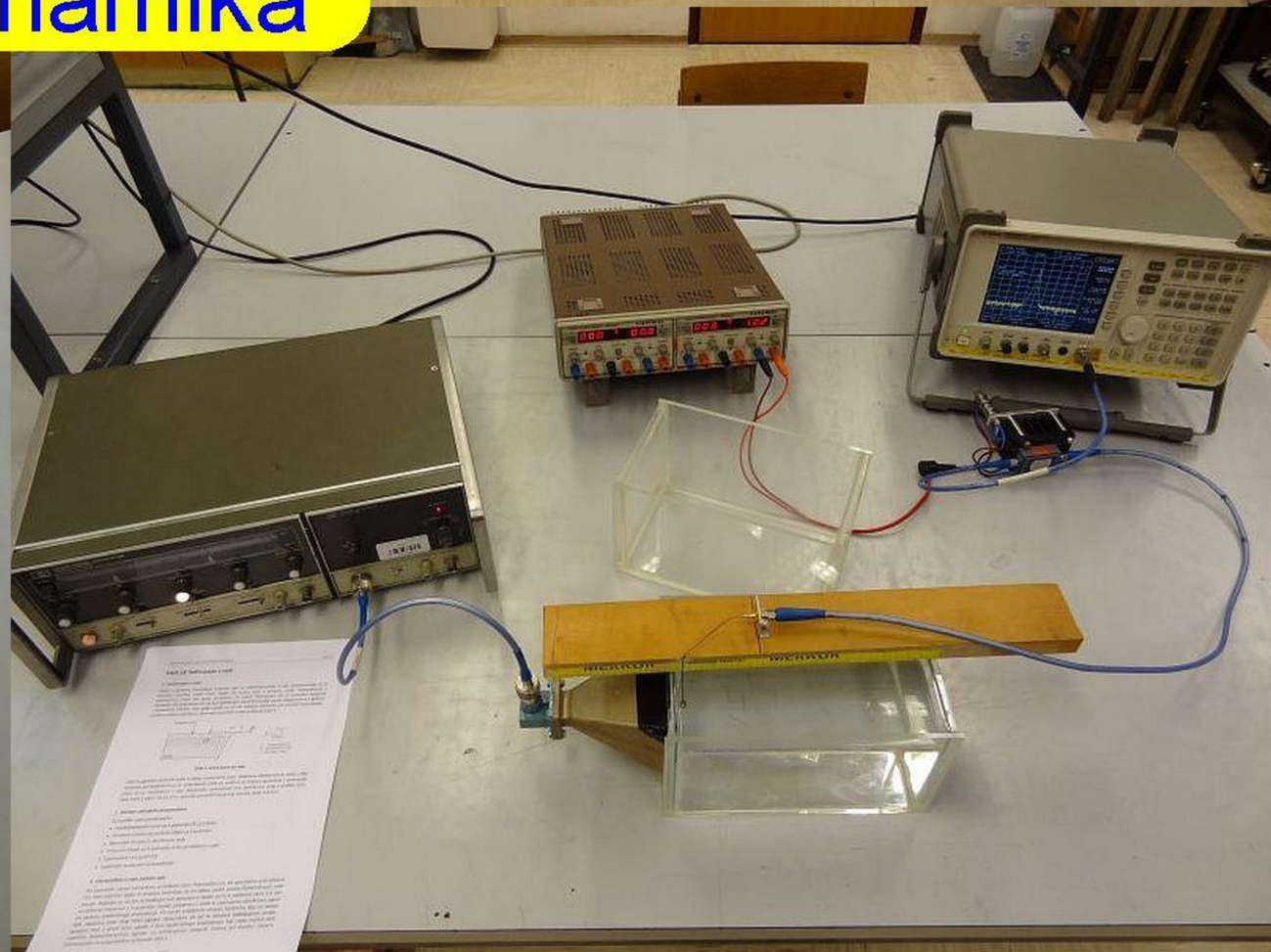

# Antene in razširjanje valov

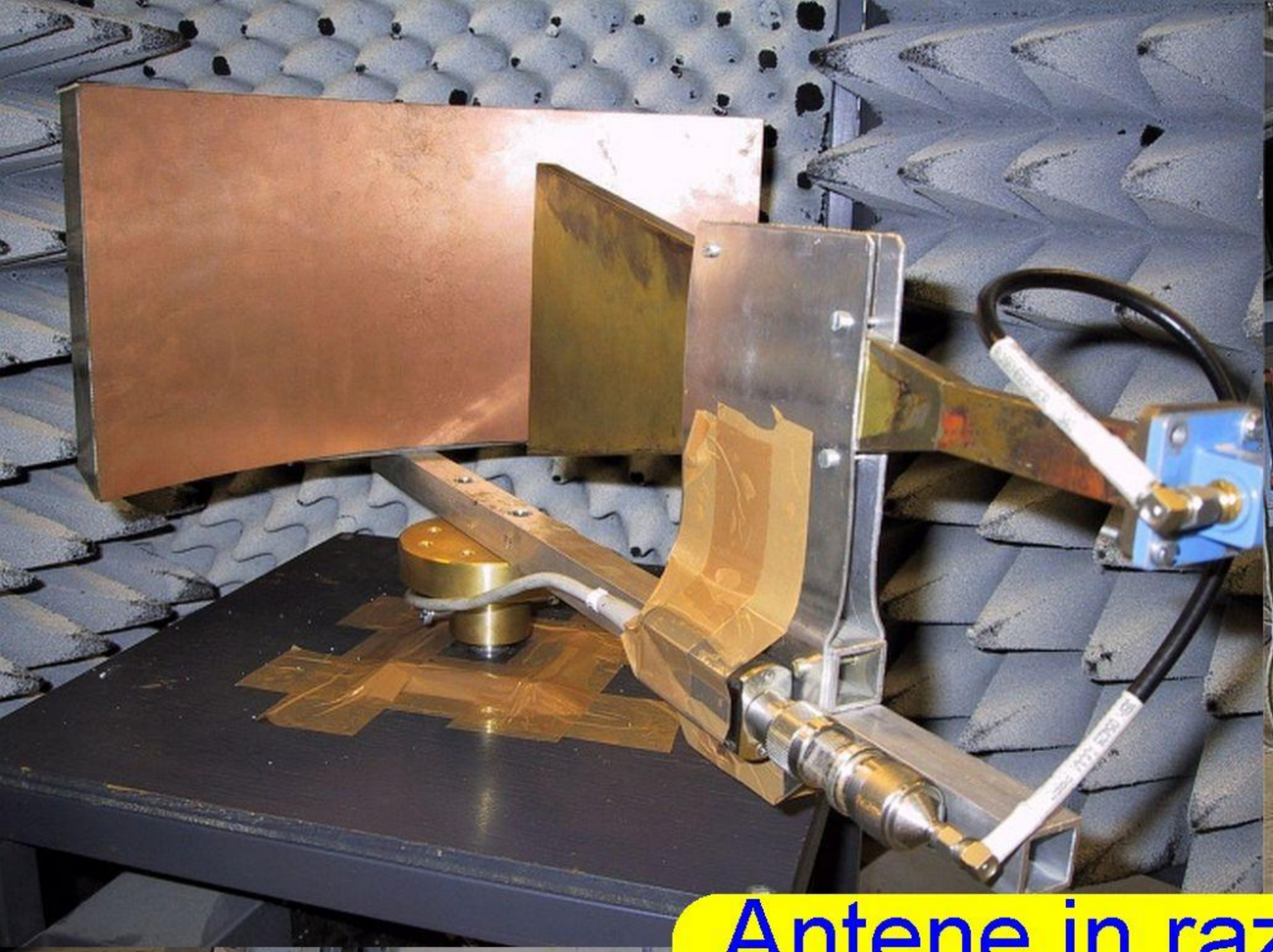

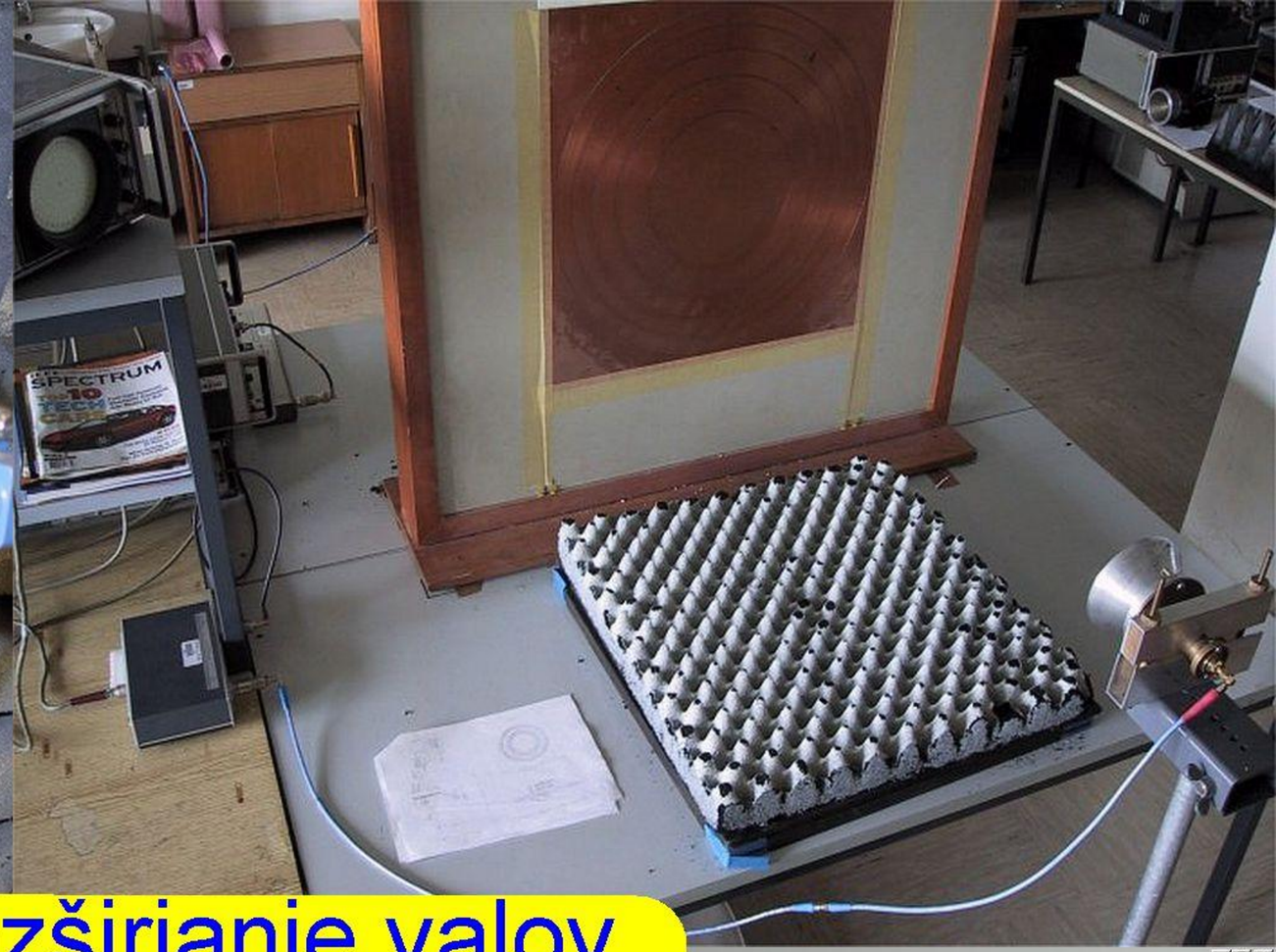

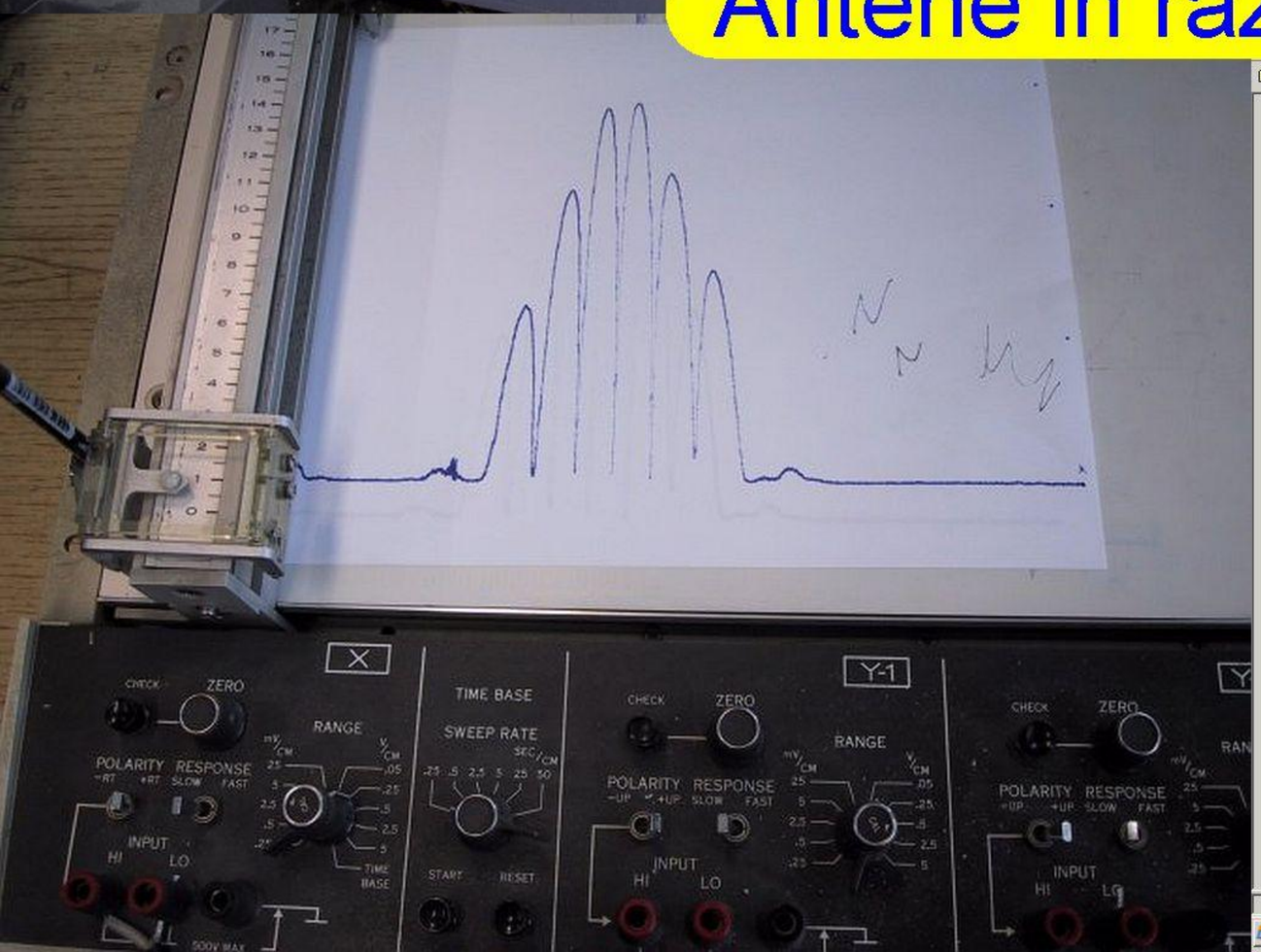


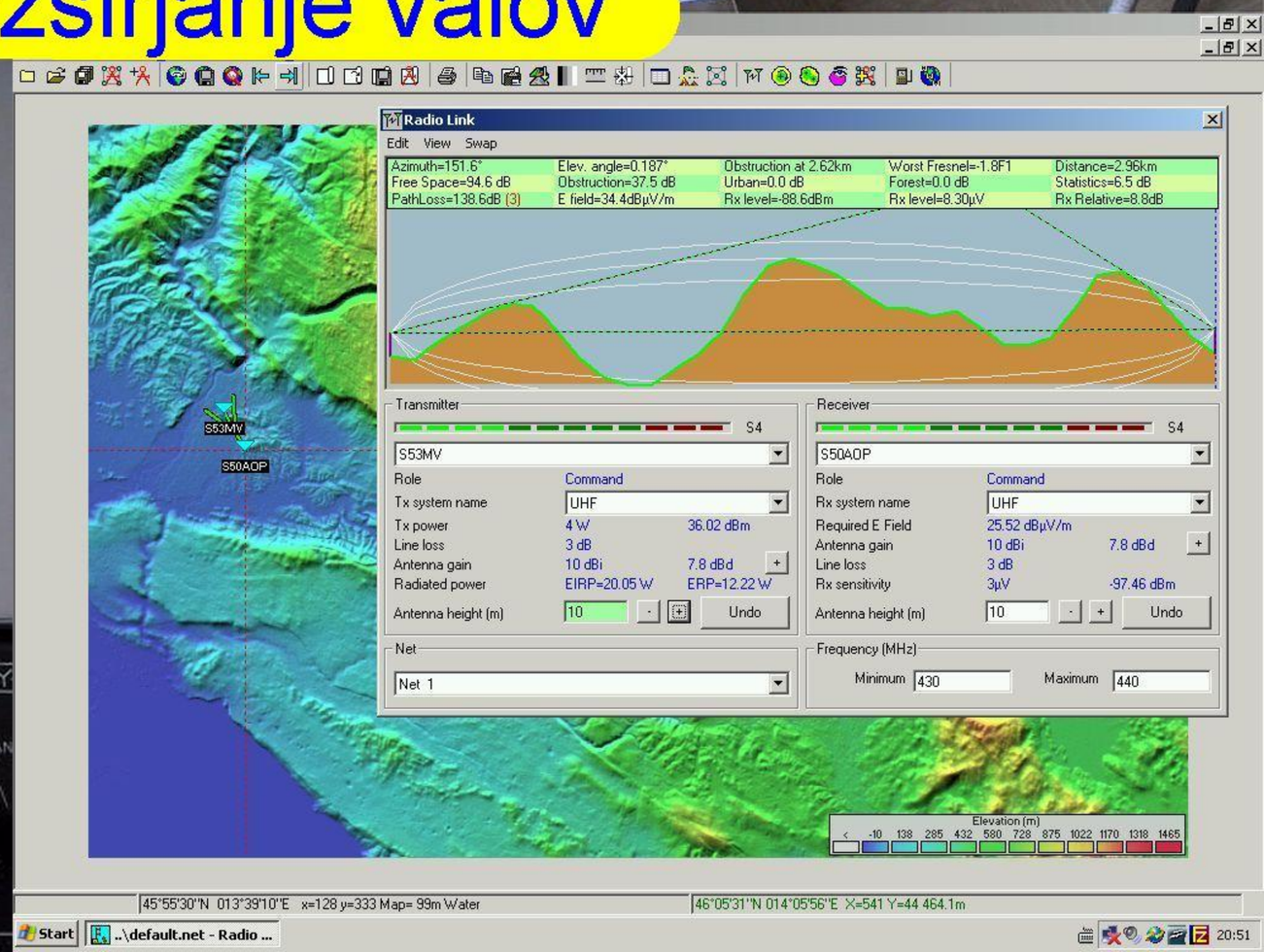

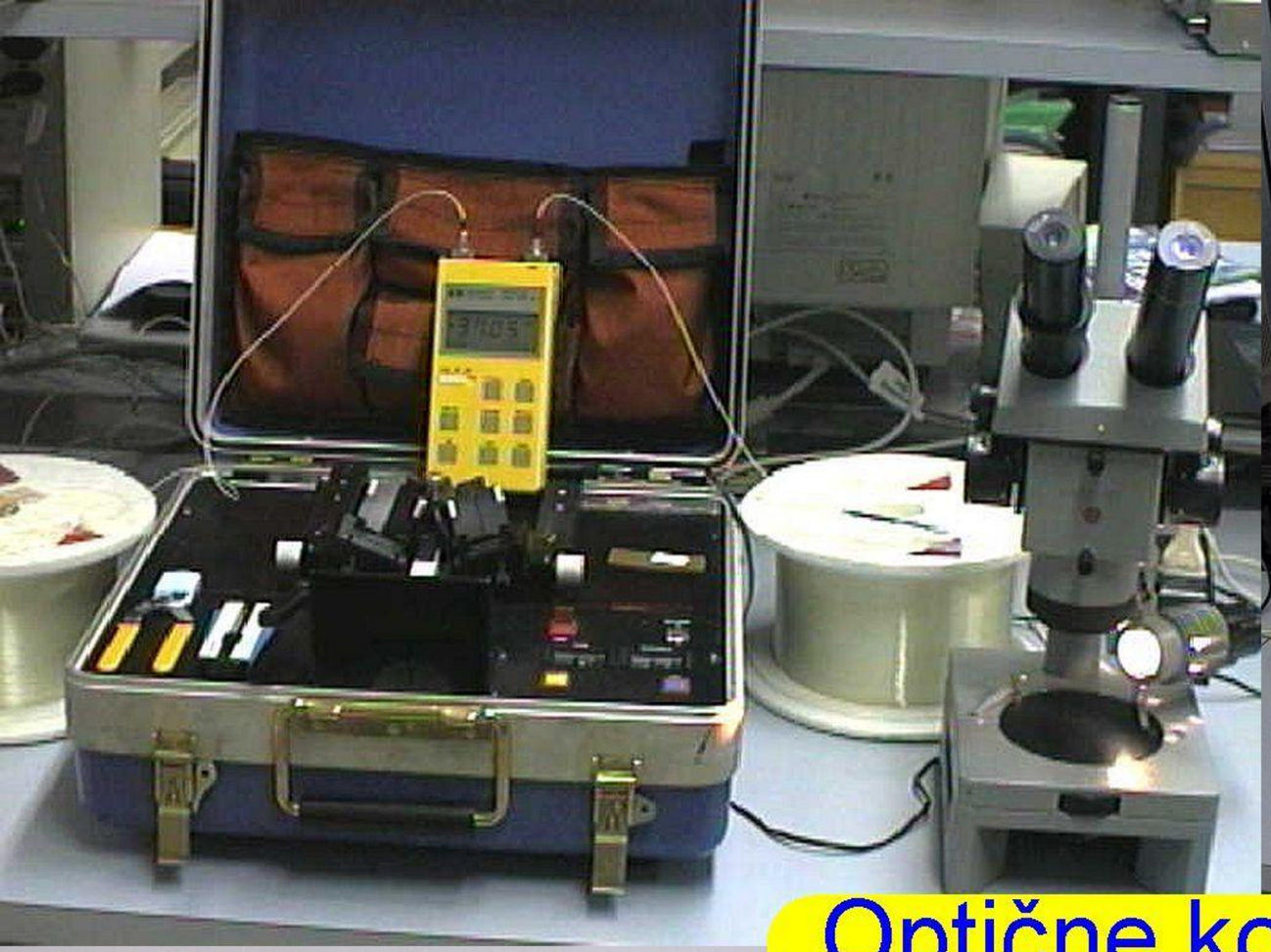

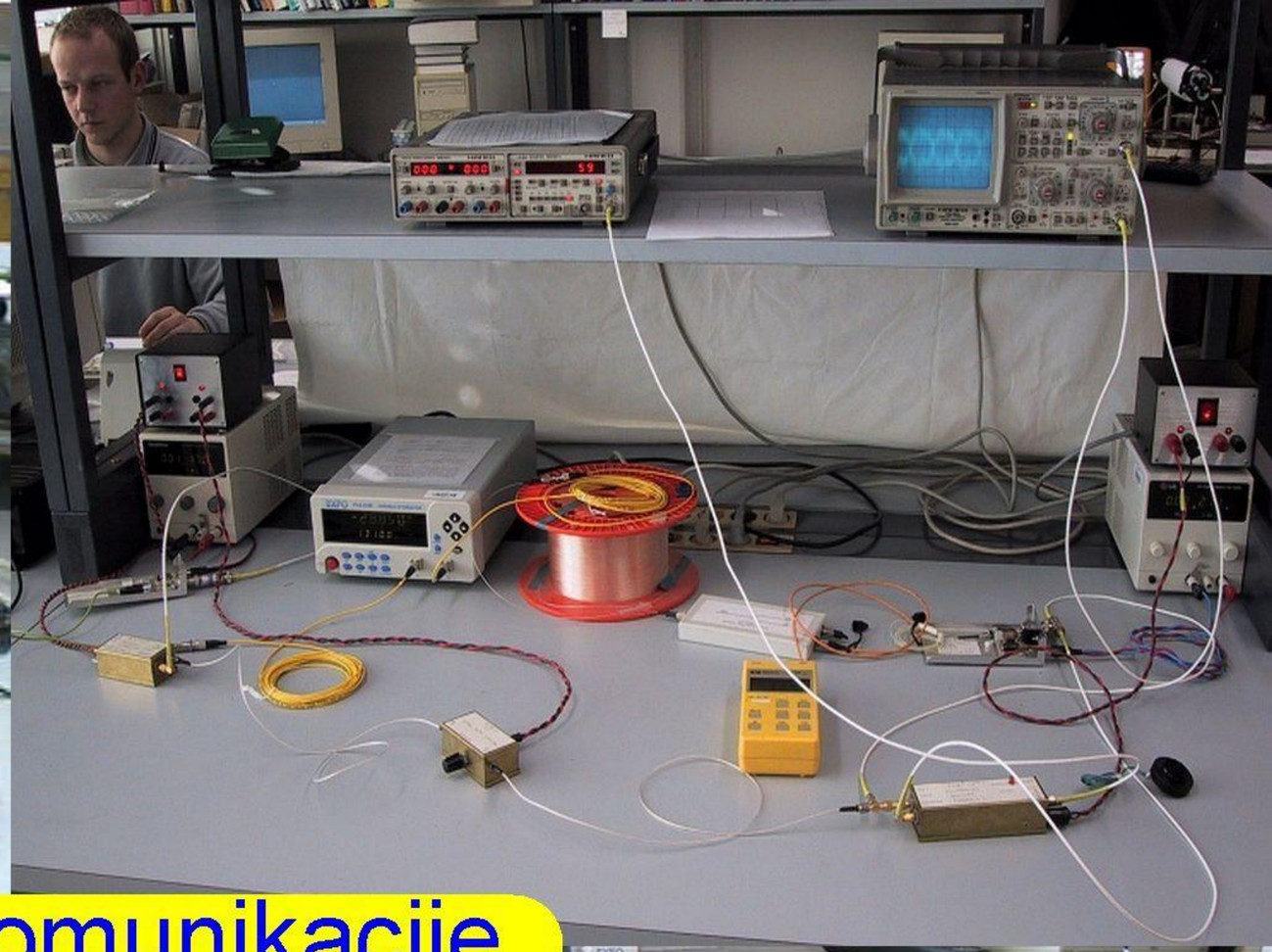

# Optične komunikacije

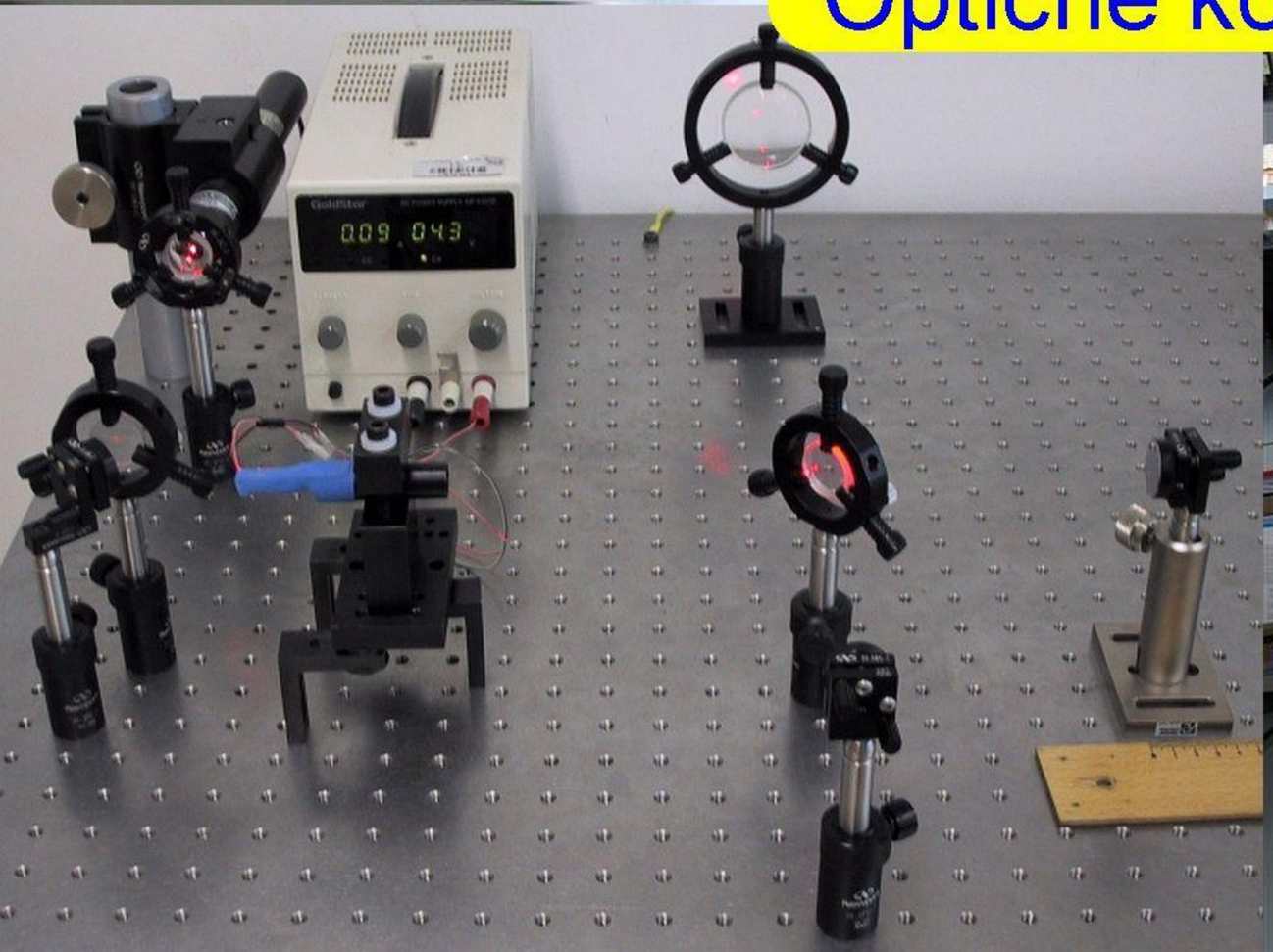

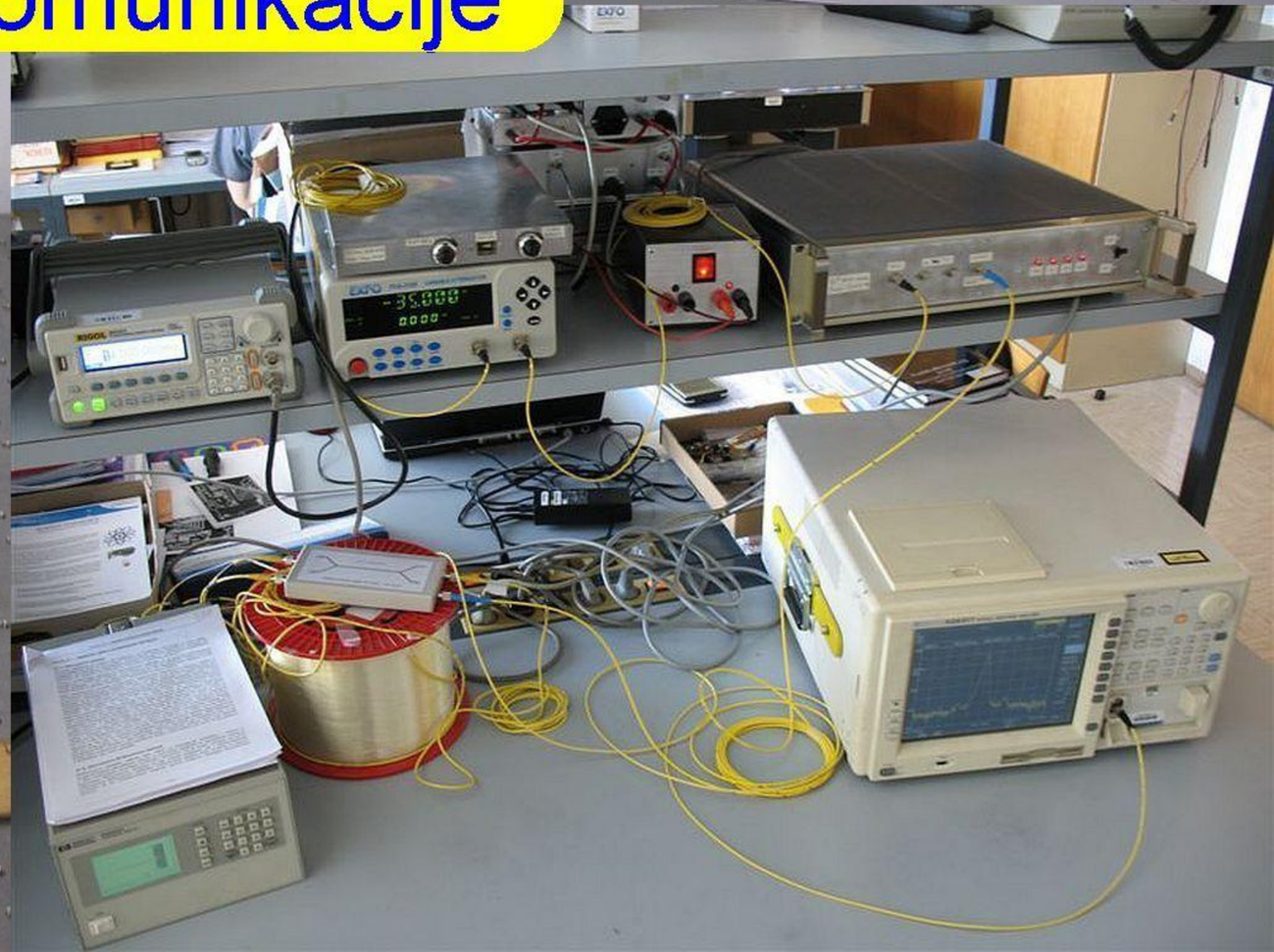

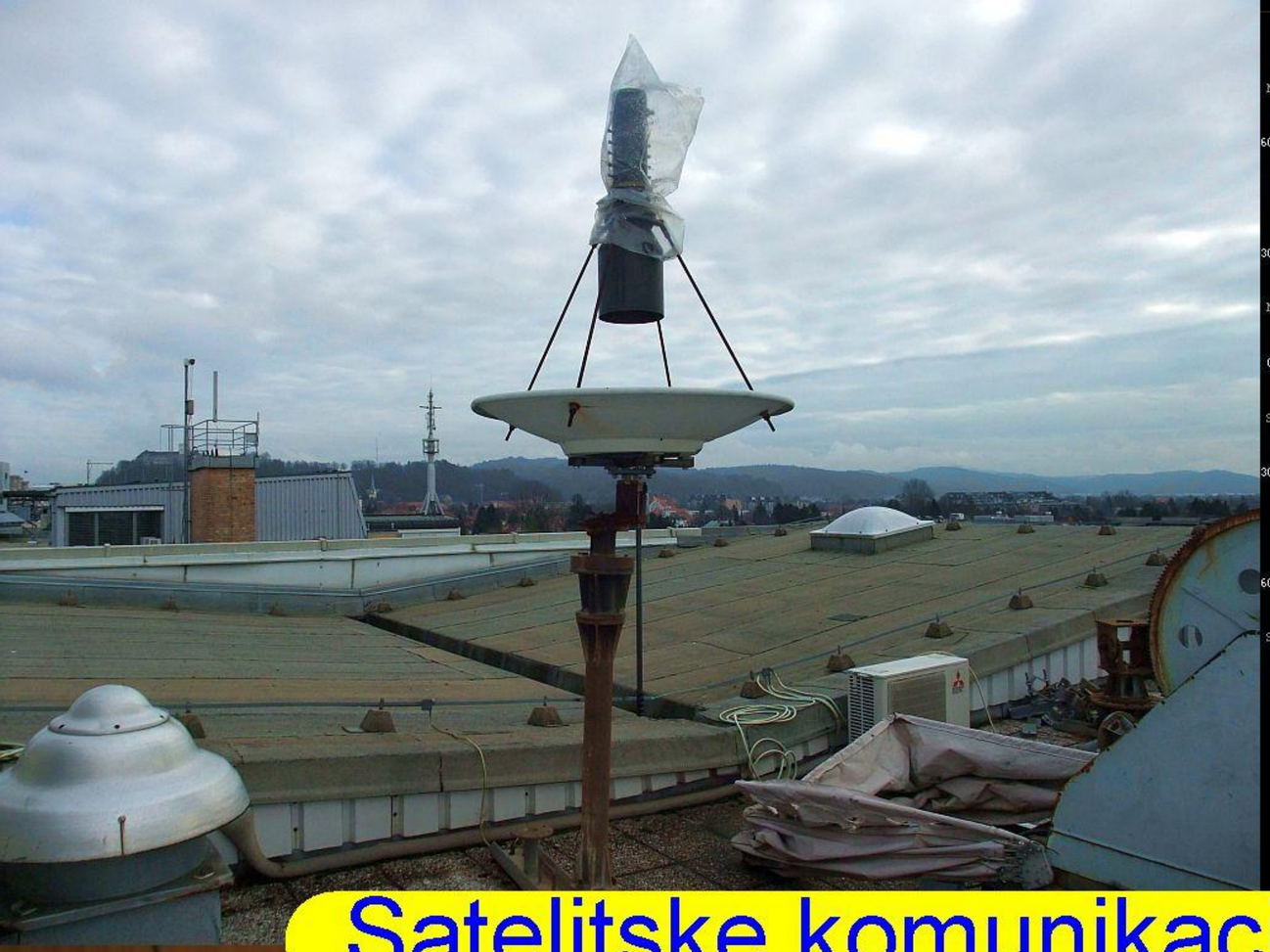

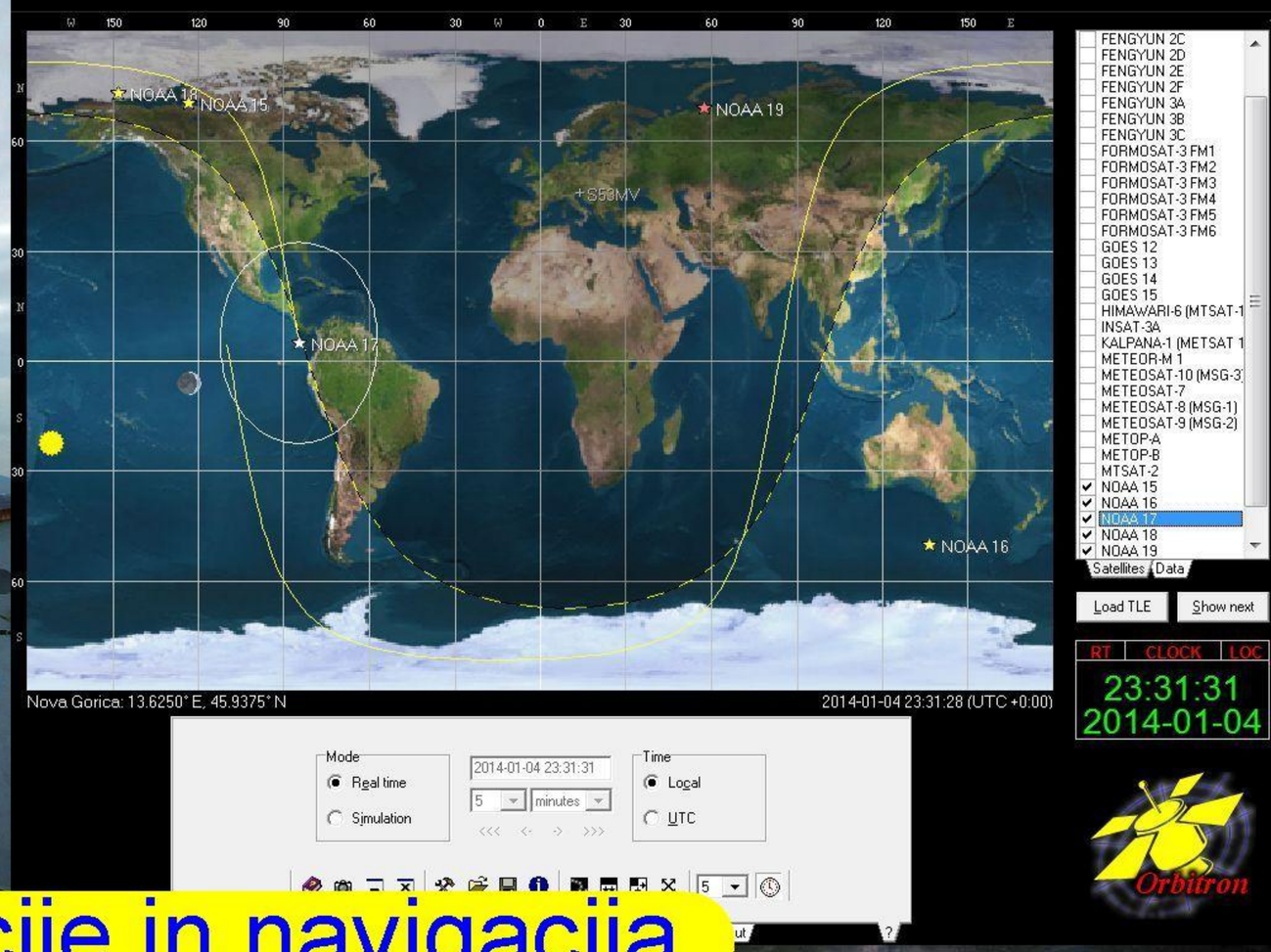


# Satelitske komunikacije in navigacija

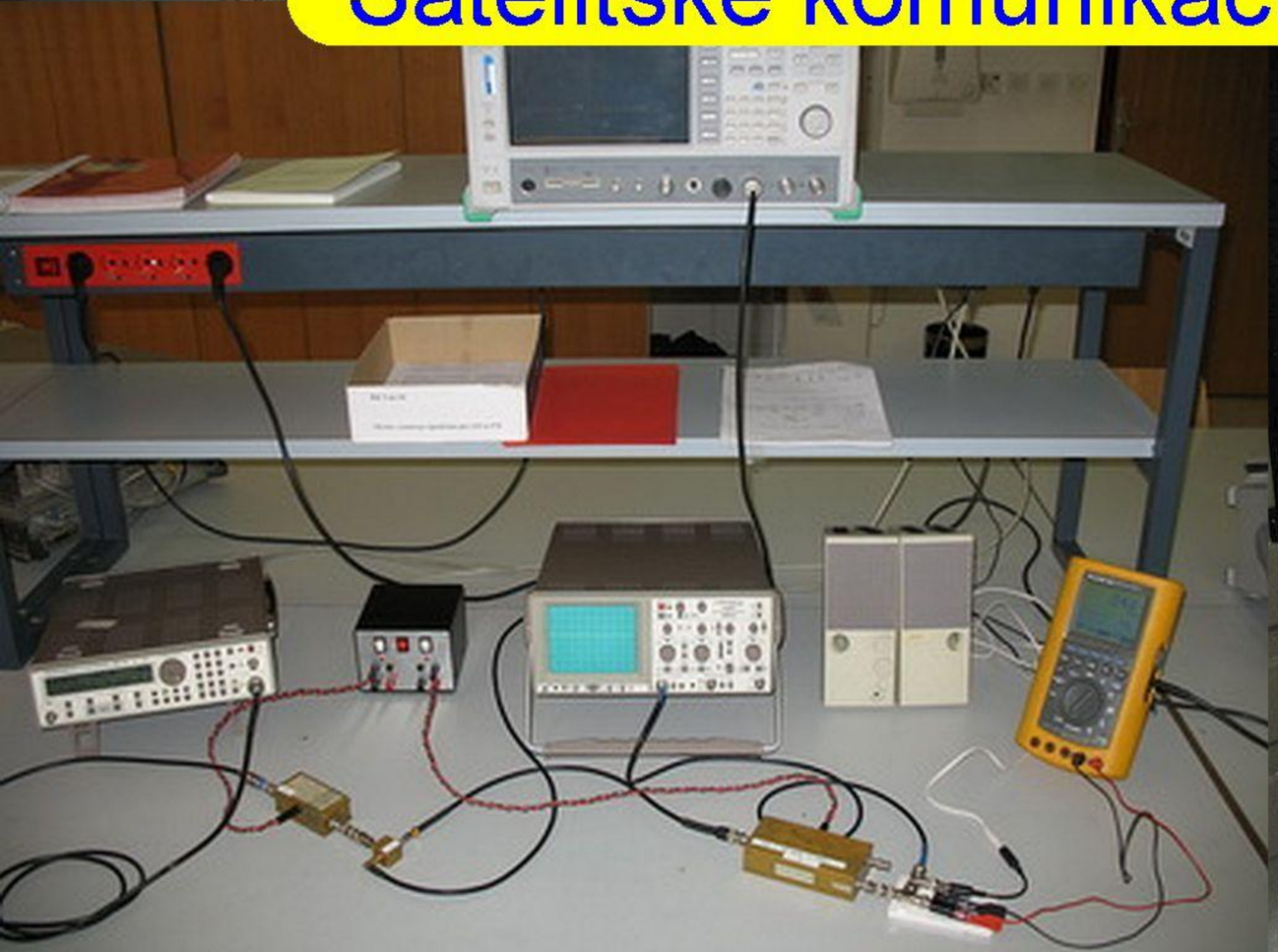

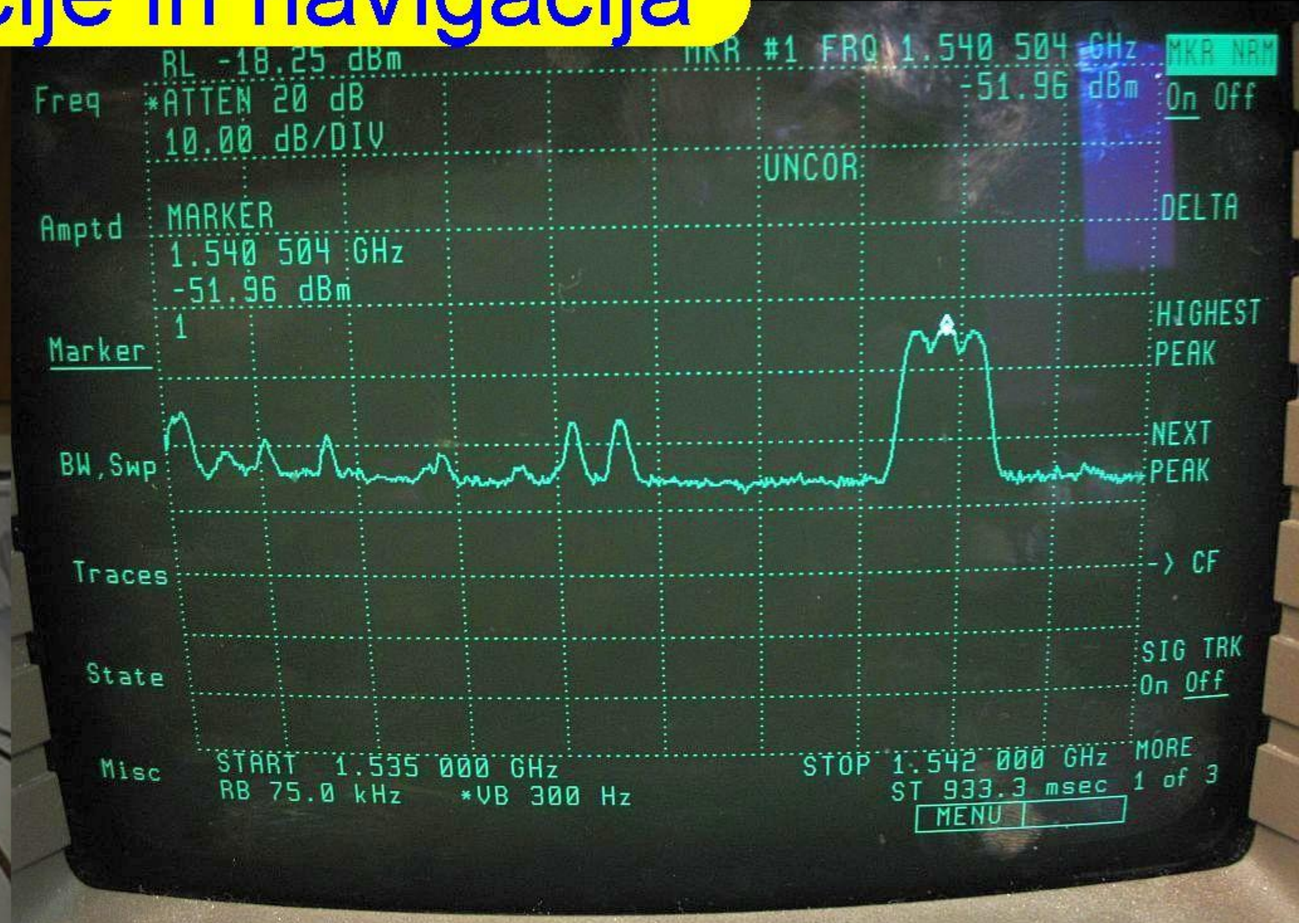

# Visokofrekvenčna tehnika

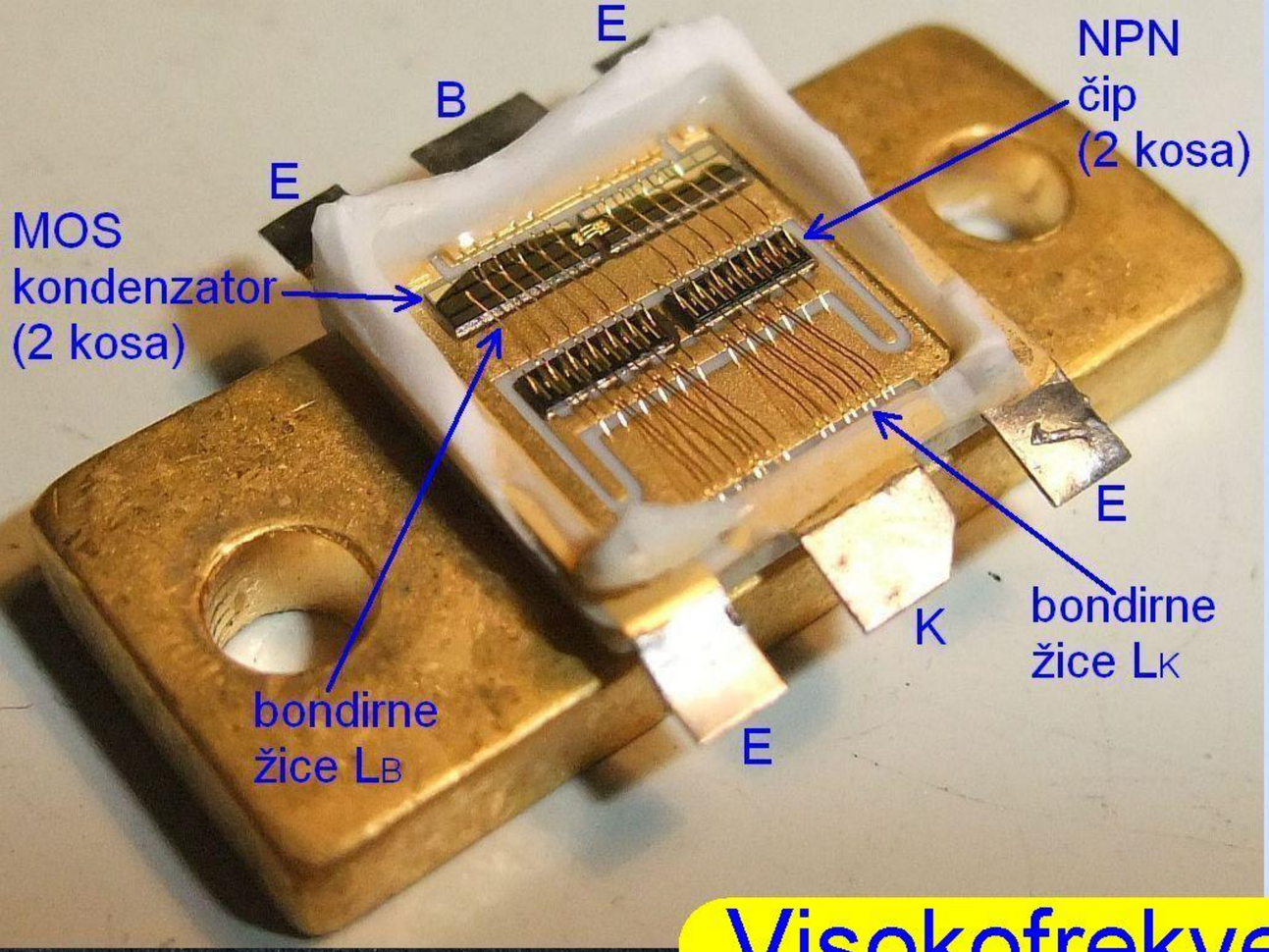


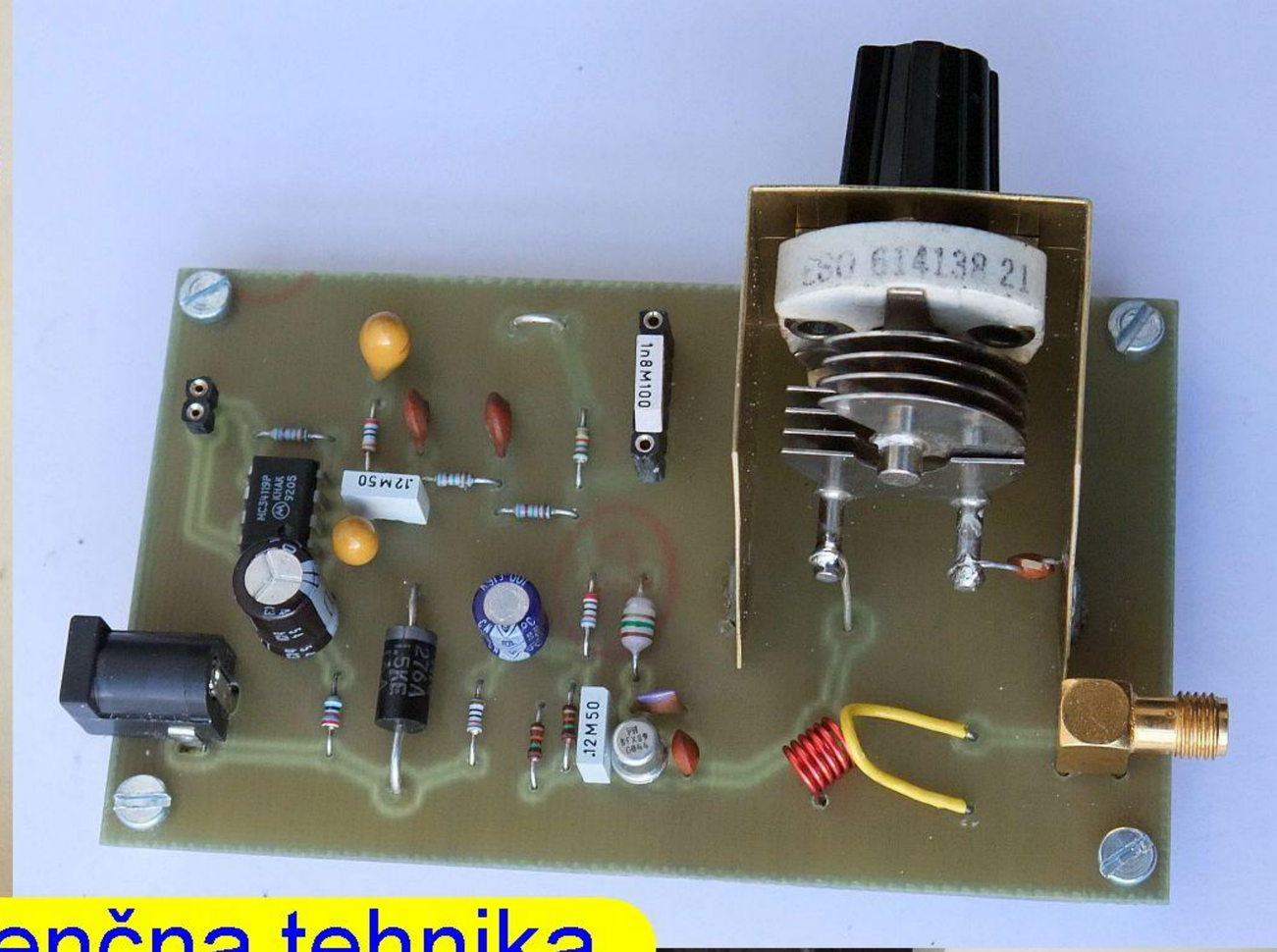

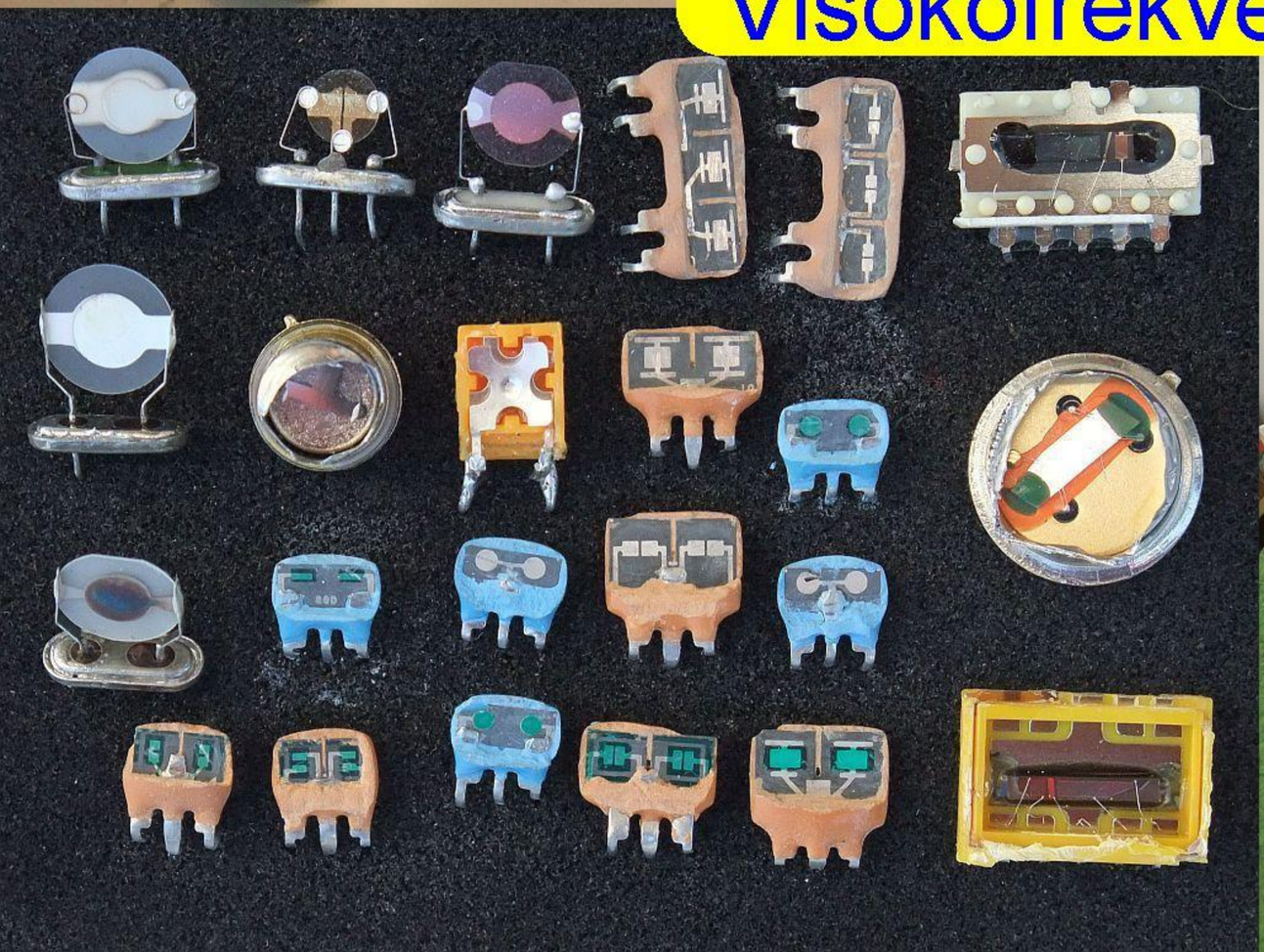

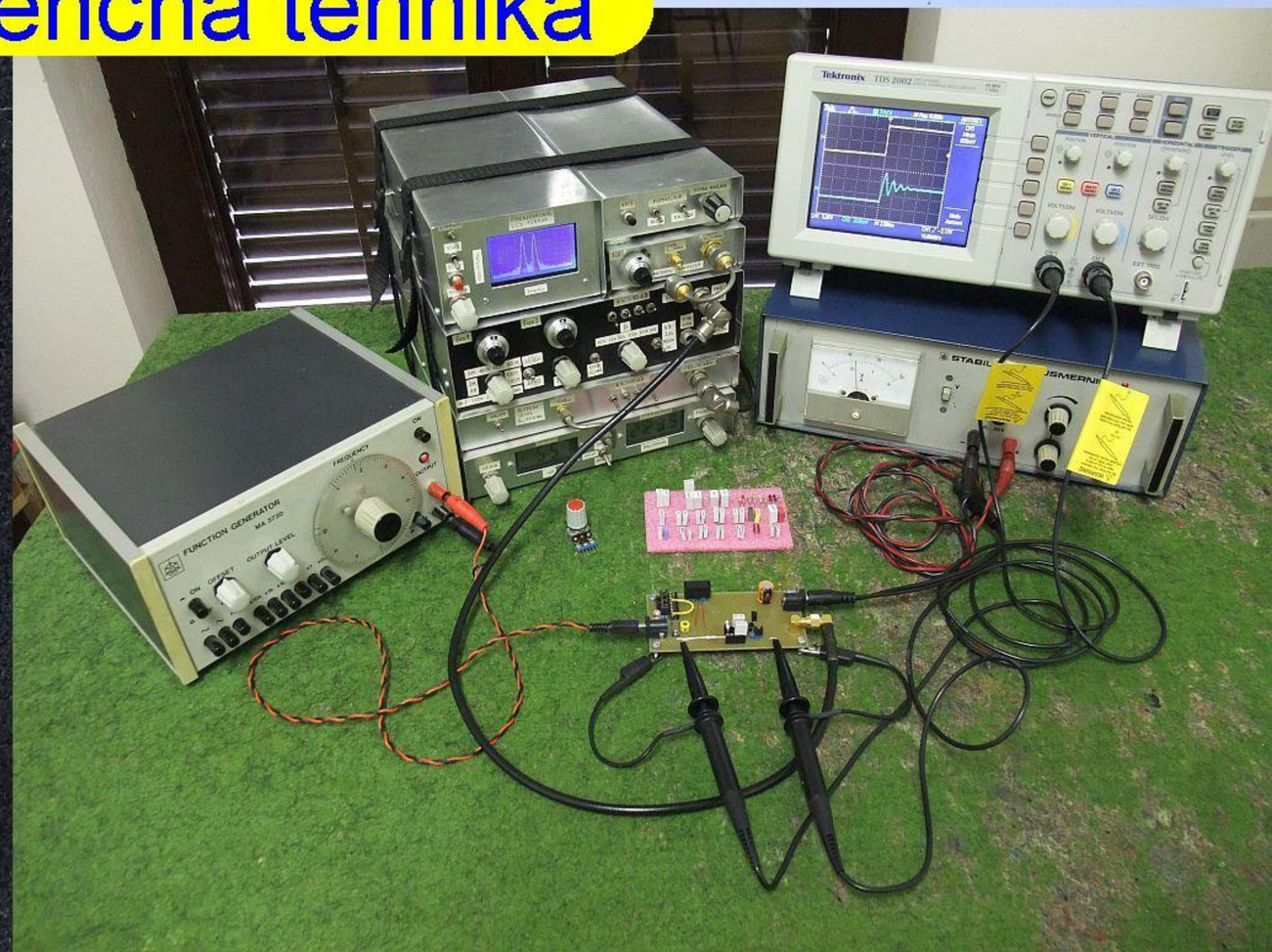

# Sprotno preverjanje znanja

## 2. tiha vaja iz ANTEN IN RAZŠIRJANJA VALOV - 12.11.2013

1. Kolikšno največjo visokofrekvenčno moč P=? omogočajo polprevodniški laboratorijski merilni izvori v frekvenčnem pasu med 1GHz in 10GHz, če na izhodu ne uporabljamo slabilcev niti dodatnih zunanjih ojačevalnikov?

(A) 10mW (B) 10μW (C) -70dBm (D) +35dBm

2. Valovodni lijaki so opremljeni s priključkom (prirobnico) za pravokotni kovinski valovod. Pravilno načrtovan pravokotni kovinski valovod zagotavlja razširjanje enega samega rodu valovanja v frekvenčnem razponu $f_{MIN}:f_{MAX}$=?

(A) 1:1.414 (B) 1:2.000 (C) 1:2.718 (D) 1:4.000

3. Antena je načrtovana za sprejem satelitske televizije v frekvenčnem pasu f=12GHz. Določite valovno število k=? pri osrednji frekvenci delovanja antene v praznem prostoru ($\epsilon=\epsilon_0$, $\mu=\mu_0$, $Z_0=377\Omega$, $c_0=3\cdot10^8$m/s)!

(A) 2.5cm (B) 6.28rd (C) 40.1/m (D) 251rd/m

4. Antena ima značilne gradnike postavljene v smeri osi y. Pri izračunu sevanega polja antene izrazimo kotno funkcijo $\cos\theta_y$ s koordinatami običajnega krogelnega koordinatnega sistema $(r,\theta,\phi)$ s severnim tečajem v smeri osi z na naslednji način:

(A) $\cos\theta\cdot\sin\phi$ (B) $\sin\theta\cdot\cos\phi$ (C) $\sin\theta\cdot\sin\phi$ (D) $\cos\theta\cdot\cos\phi$

5. Skok normalne komponente magnetnega pretoka $\bar{I}_N\cdot(\bar{B}_1-\bar{B}_2)$ opišemo z magnetnim ploskovnim nabojem (ploskovno magnetino) $\sigma_m$. Magnetni naboji in tokovi sicer v resnici ne obstajajo, so le računski pripomoček, kjer ima $\sigma_m$ merske enote:

(A) Vs/m (B) A/m (C) Vs/m² (D) A/m²

6. Tankožični dipol ($r_{žice}<<\lambda$) napajamo simetrično v sredini. V kakšnih mejah se lahko giblje dolžina dipola l=?, če ima impedanca v napajalni točki sredi dipola poleg delovne sevalne upornosti tudi jalovo induktivno komponento?

(A) $\lambda/2<l<\lambda$ (B) $\lambda/4<l<\lambda/2$

7. Osnovni rod v pravokotnem kovinskem [illegible] odprtino kvadratnega prereza (enaki stranici a v smereh E in H). V katerem prerezu je

## 4. tiha vaja iz ELEKTRODINAMIKE - 16.12.2013

1. Gornja stran dvostranskega tiskanega vezja nosi dva vzporedna trakasta voda. Spodnja stran kot ravnina mase ni jedkana. Na prvi trak priključimo izvor na eno stran in prilagojeno breme na drugo stran. Kam se sklaplja visokofrekvenčna moč v drugi trak?

(A) v isto smer (B) v nasprotno smer (C) v obe smeri (D) ni sklopa

2. Poskus tuneliranja izvedemo s primernim izvorom elektromagnetnega valovanja in pripadajočim detektorjem na takšni frekvenci, da premike lahko merimo v laboratoriju na smiselnih razdaljah na preprost način. Valovna dolžina izvora λ=? znaša:

(A) 2m (B) 2cm (C) 0.2mm (D) 2μm

3. Elektromagnetno valovanje s frekvenco f=3GHz potuje v dielektriku brez feromagnetnih lastnosti ($\mu_r=1$) s hitrostjo $\bar{v}=\bar{I}_x1.5\cdot10^8$m/s. Pripadajoče električno polje je usmerjeno v os "y".Kolikšna je relativna dielektričnost $\epsilon_r$=? snovi? ($c_0=3\cdot10^8$m/s)

(A) 1.41 (B) 2 (C) 2.83 (D) 4

4. Po pravokotnem kovinskem valovodu potuje osnovni rod $TE_{01}$. Vzdolžna komponenta električne poljske jakosti $\bar{E}$ je največja:

(A) je povsod enaka nič (B) točno sredi valovoda (C) tik ob široki stranici (D) tik ob ozki stranici

5. Radijski oddajnik proizvaja na mestu sprejema električno poljsko jakost $\bar{E}=\bar{I}_x3.4mV/m\cdot e^{-jkz}$, $k=\omega/c_0$. Kolikšna je pripadajoča magnetna poljska jakost $\bar{H}$=? v povsem praznem prostoru: $c_0=3\cdot10^8$m/s, $\epsilon_r=1$, $\mu_r=1$?

(A) $\bar{I}_x9\mu A/m\cdot e^{+jkz}$ (B) $\bar{I}_y9\mu A/m\cdot e^{+jkz}$ (C) $\bar{I}_z9\mu A/m\cdot e^{-jkz}$ (D) $\bar{I}_y9\mu A/m\cdot e^{-jkz}$

6. Kateri od navedenih računskih izrazov velja izključno v statiki (ω=0)? Pri tem upoštevamo, da vse navedene veličine $\bar{A}$, $\bar{B}$, $\bar{H}$, $\bar{J}$, V in ρ zadoščajo vsem Maxwell-ovim enačbam in Lorentz-ovi izbiri v poljubnem koordinatnem sistemu.

(A) $\Delta V=-\rho/\epsilon$ (B) $\Delta\bar{A}+k^2\bar{A}=-\mu\bar{J}$ (C) $\mathrm{div}\bar{H}=0$ (D) $\bar{B}=\mathrm{rot}\bar{A}$

7. HeNe laser ima razdaljo med zrcali na obeh koncih laserske cevi l=35cm. Kolikšna je frekvenčna razdalja Δf=? med sosednjimi rodovi nianja v frekvenčnem pasu okoli osrednje

## 5. tiha vaja iz OPTIČNIH KOMUNIKACIJ - 30.05.2013

1. Germanijeva fotodioda doseže kvantni izkoristek η=60% pri valovni dolžini λ=1310nm. Kolikšna je odzivnost I/P=? takšne fotodiode pri zaporni napetosti, kjer še ne pride do pojava plazovnega ojačanja? (h=6.625E-34Js, c0=3E+8m/s, Qe=-1.6E-19As).

(A) 1.58A/W (B) 0.633A/W (C) 0.633W/A (D) 1.58W/A

2. Svetlobni sprejemnik (PIN-FET modul) ima električno pasovno širino Be=10GHz. Kolikšna bo optična pasovna širina Bo=? istega svetlobnega sprejemnika pri isti valovni dolžini λ=1550nm?

(A) 8GHz (B) 10GHz (C) 13GHz (D) 4THz

3. Vlakno za erbijev laserski ojačevalnik mora biti enorodovno na valovni dolžini črpalke λč=980nm kot tudi na valovni dolžini signala λ=1550nm. Če ima vlakno premer jedra 2a=3μm, kolikšna je njegova največja dopustna numerična apertura NA=?

(A) 0.10 (B) 0.15 (C) 0.20 (D) 0.25

4. Polarizacijsko rodovno razpršitev (PMD) v enorodovnem steklenem vlaknu lahko bistveno zmanjšamo z naslednjim tehnološkim postopkom izdelave vlakna:

(A) sukanje preforma med vlečenjem vlakna (B) eliptično jedro vlakna (C) trak (ribbon) s 4-24 vlakni (D) silikonsko primarno zaščito

5. Osnovna omejitev občutljivosti nekoherentnega svetlobnega sprejemnika z InGaAs PIN fotodiodo pri valovni dolžini λ=1550nm je:

(A) kapacitivno breme PIN diode (B) kvantni izkoristek PIN (C) toplotni šum PIN diode (D) kvantni šum PIN diode

6. V nekoherentnem sprejemniku uporabimo plazovno fotodiodo s heterostrukturo InGaAs (detekcija) in InGaAsP (množenje). Faktor množenja M=? opisane plazovne fotodiode za valovno dolžino λ=1550nm znaša za optimalno razmerje signal/šum približno:

(C) 10 (D) 20

odzivnostjo I/P=0.8A/W in transimpedanco Rt=1kΩ. Kolikšno izhodno napetost U=? (vrh-vrh) dobimo s svetlobnim krmilnim signalom povprečne

## 3. tiha vaja iz VISOKOFREKVENČNE TEHNIKE - 29.11.2013

1. Vezje uporablja SMD upore velikosti 0603 in točnosti +/-5% iz standardizirane lestvice E24. Pri pregledu načrta vezja sumimo napako v vrednostih gradnikov. Katera izmed naslednjih trištevilčni oznak uporov je NEVELJAVNA?

(A) 473 (B) 222 (C) 711 (D) 684

2. Šumna glava s polprevodniško plazovno diodo ima naveden ENR=15.5dB pri frekvenci meritve f=1GHz. Kolikšna je šumna temperatura vključene glave $T_2$=?, če je šumna temperatura izključene glave enaka sobni temperaturi $T_1$=293K? ($k_B=1.38\cdot10^{-23}$J/K)

(A) 8.3K (B) 293K (C) 4500K (D) 10400K

3. S katero od navedenih vrst silicijevih diod lahko nadomestimo varikap diodo v visokofrekvenčnem vezju, če nam kapacitivnost spoja vsaj približno ustreza?

(A) Schottky dioda (B) Zener dioda (C) hitra PIN dioda (D) počasna PIN dioda

4. Točnost merilnika šumnega števila bi radi izboljšali s povprečenjem, ker drugih pogojev meritve ne moremo spreminjati. Kolikšno povprečenje moramo izbrati na merilniku, da se opletanje rezultata meritve zmanjša za faktor 4-krat?

(A) 2-krat (B) 4-krat (C) 16-krat (D) 64-krat

5. Visokofrekvenčni oscilator vsebuje LC nihajni krog v povratni vezavi. Frekvenco nihanja pomerimo tako, da na vhod števca za merjenje frekvence priključimo:

(A) koaksialni kabel z zanko na koncu (B) paličasto anteno λ/4 (C) sondo osciloskopa z delilnikom 1:10 (D) sklopni kondenzator

6. Zadnji člen verige radijskega sprejemnika z baterijskim napajanjem je polprevodniški nizkofrekvenčni ojačevalnik, ki krmili zvočnik z impedanco Z=8Ω. Izhodna stopnja nizkofrekvenčnega ojačevalnika deluje v razredu:

(A) dualni B (B) C (C) A (D) B

7. Z merilnim sprejemnikom opazujemo pas 80..90MHz. V tem pasu opazimo samo dva signala na $f_1$=82MHz in $f_2$=88MHz. Ko na vhod sprejemnika vstavimo slabilec 10dB, signal na $f_1$

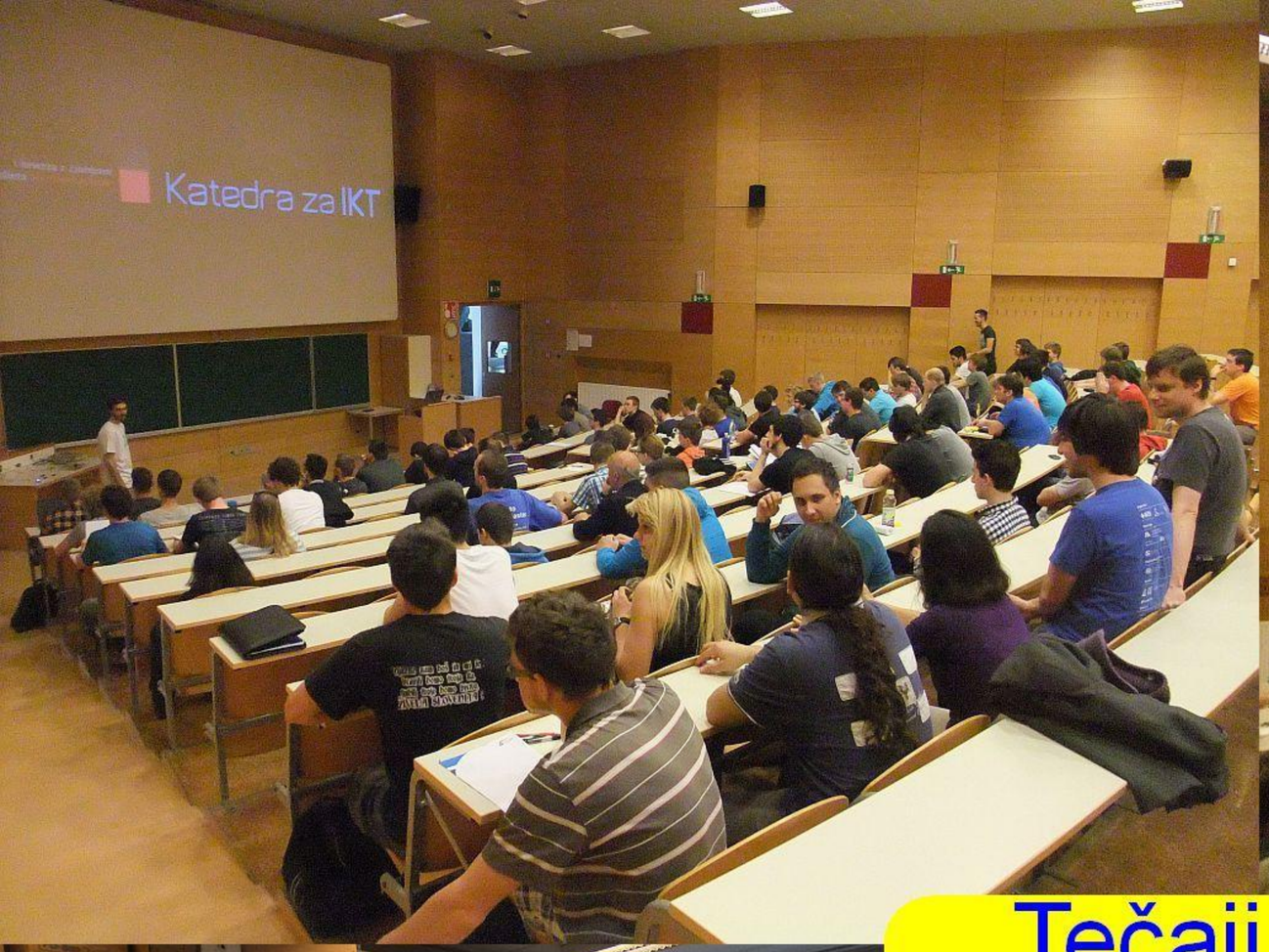
Katedra za IKT

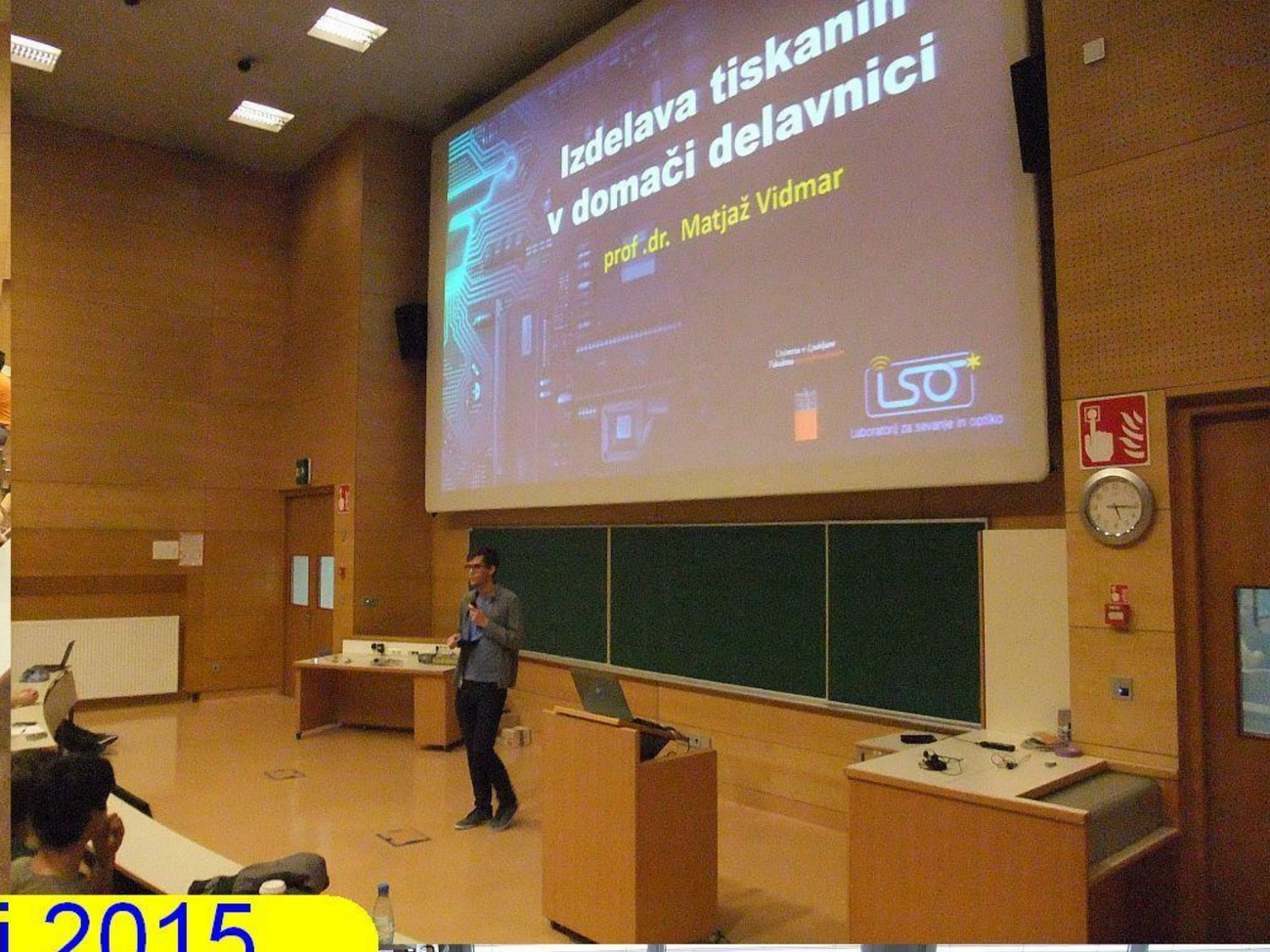
Izdelava tiskanin
v domači delavnici
prof .dr. Matjaž Vidmar
LSO

# Tečaji 2015

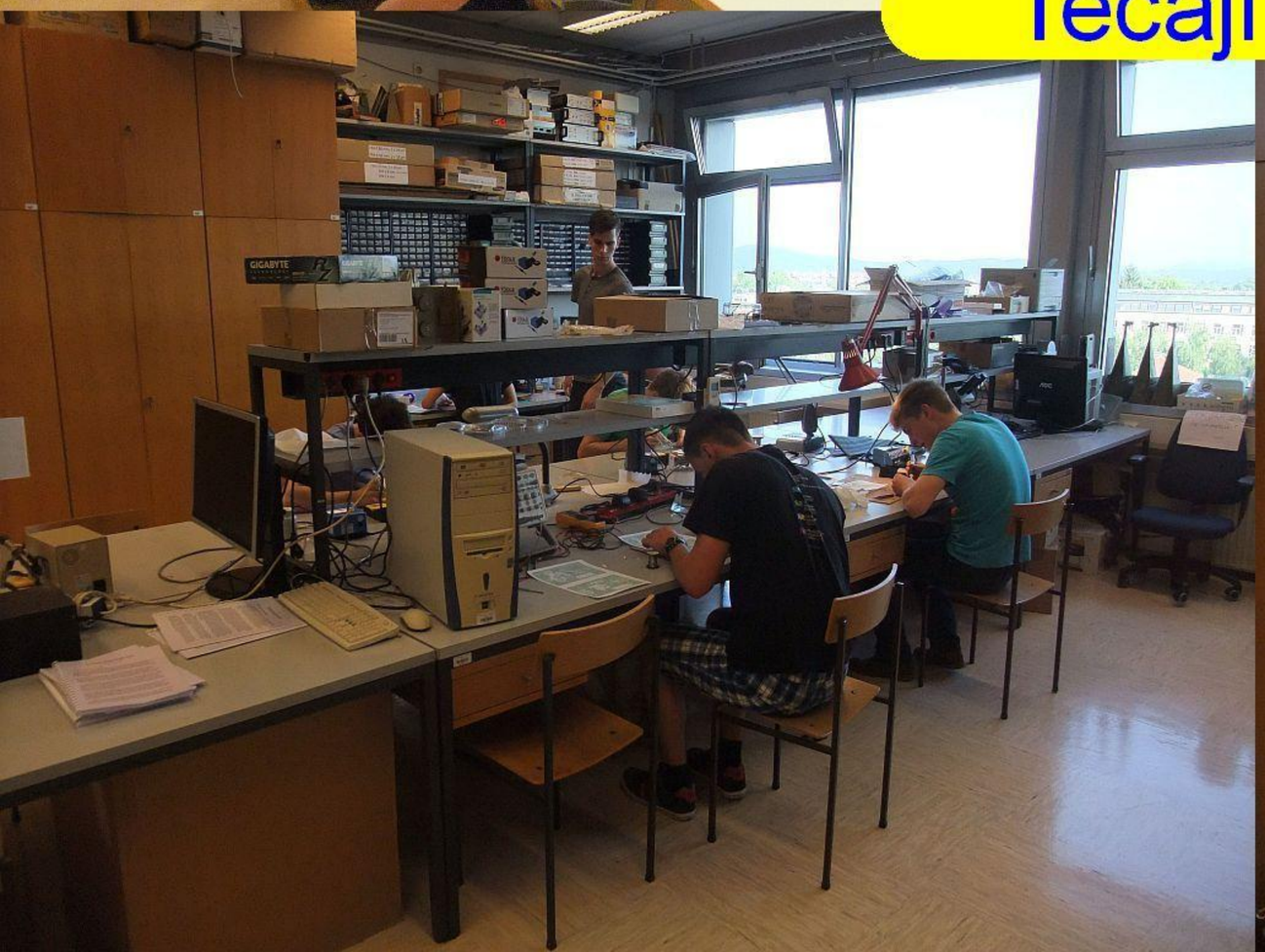

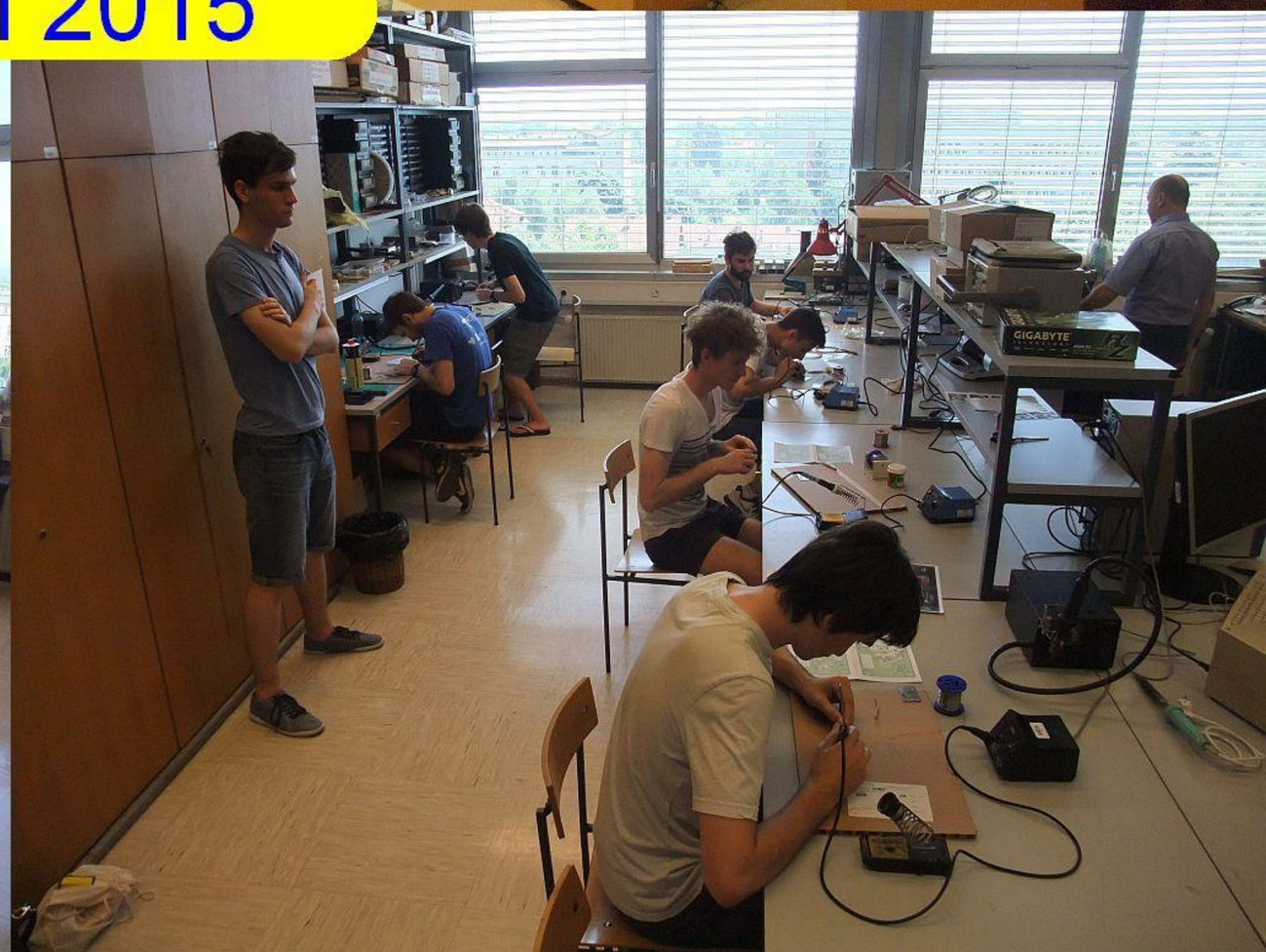
GIGABYTE

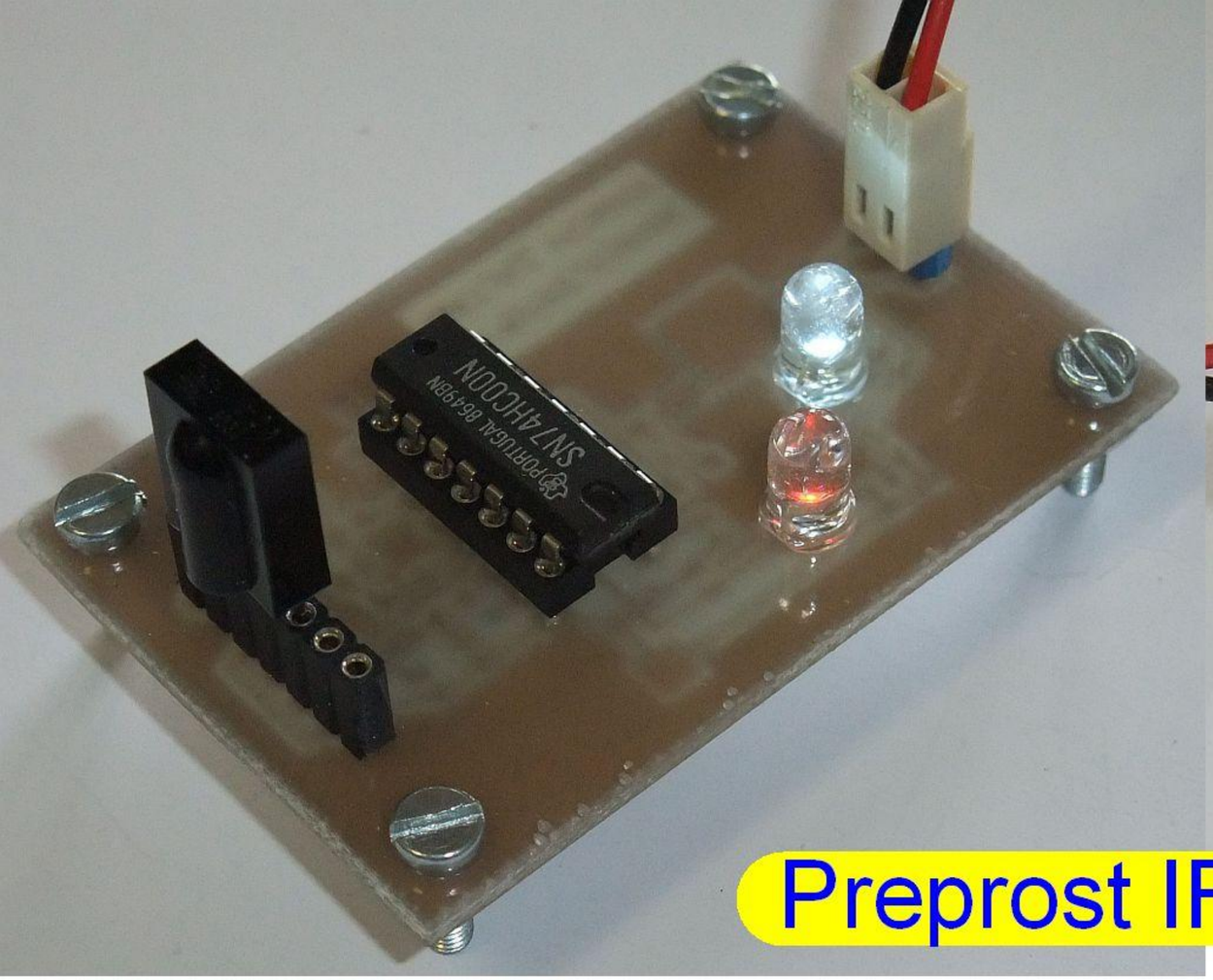


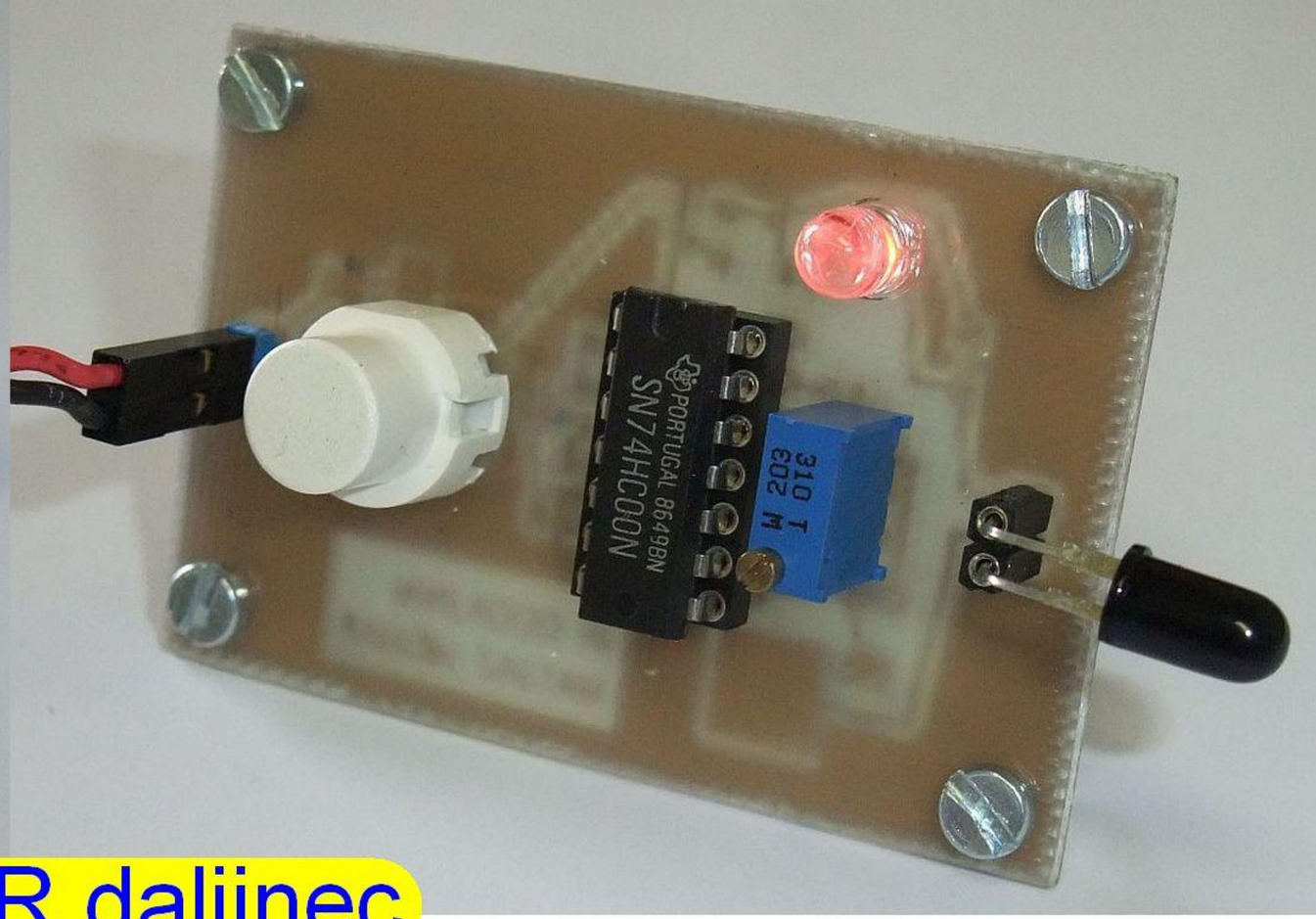


# Preprost IR daljinec

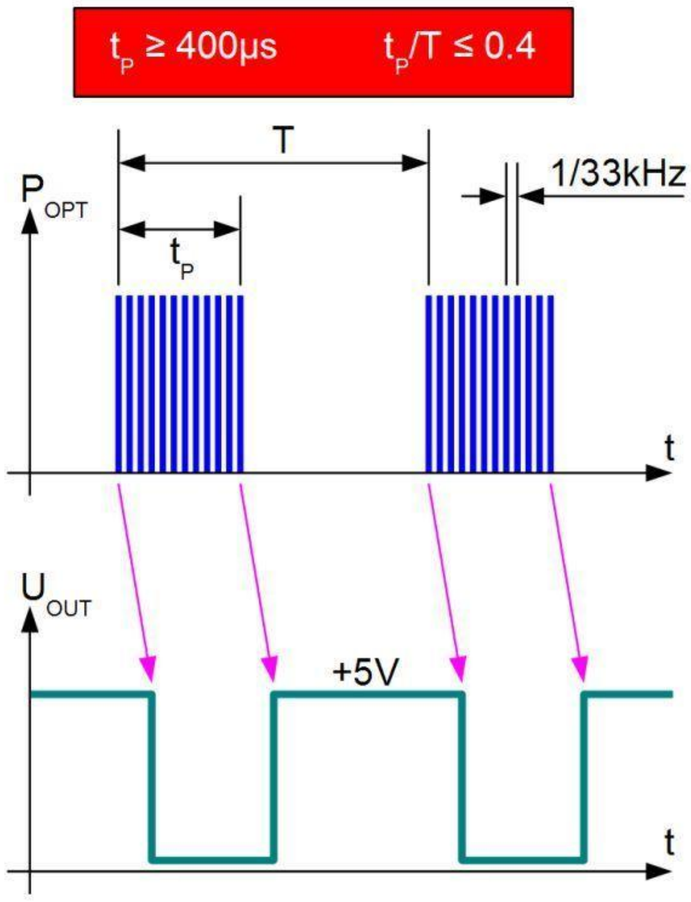


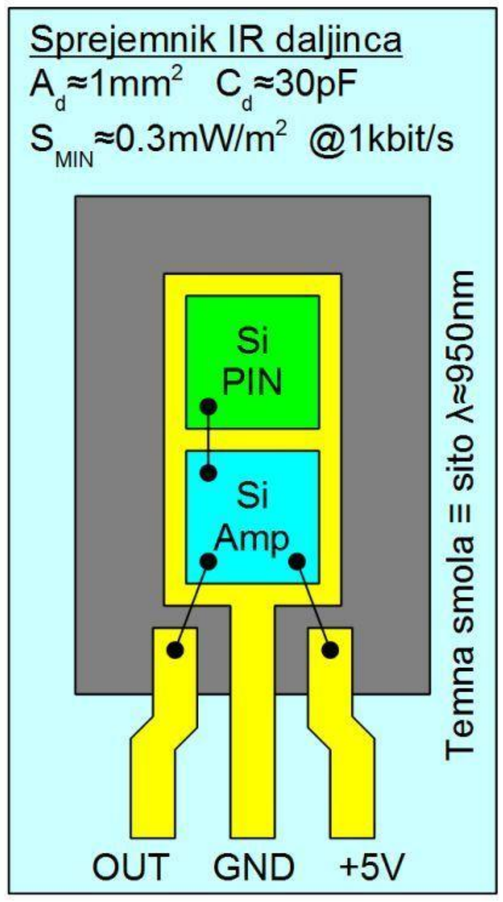


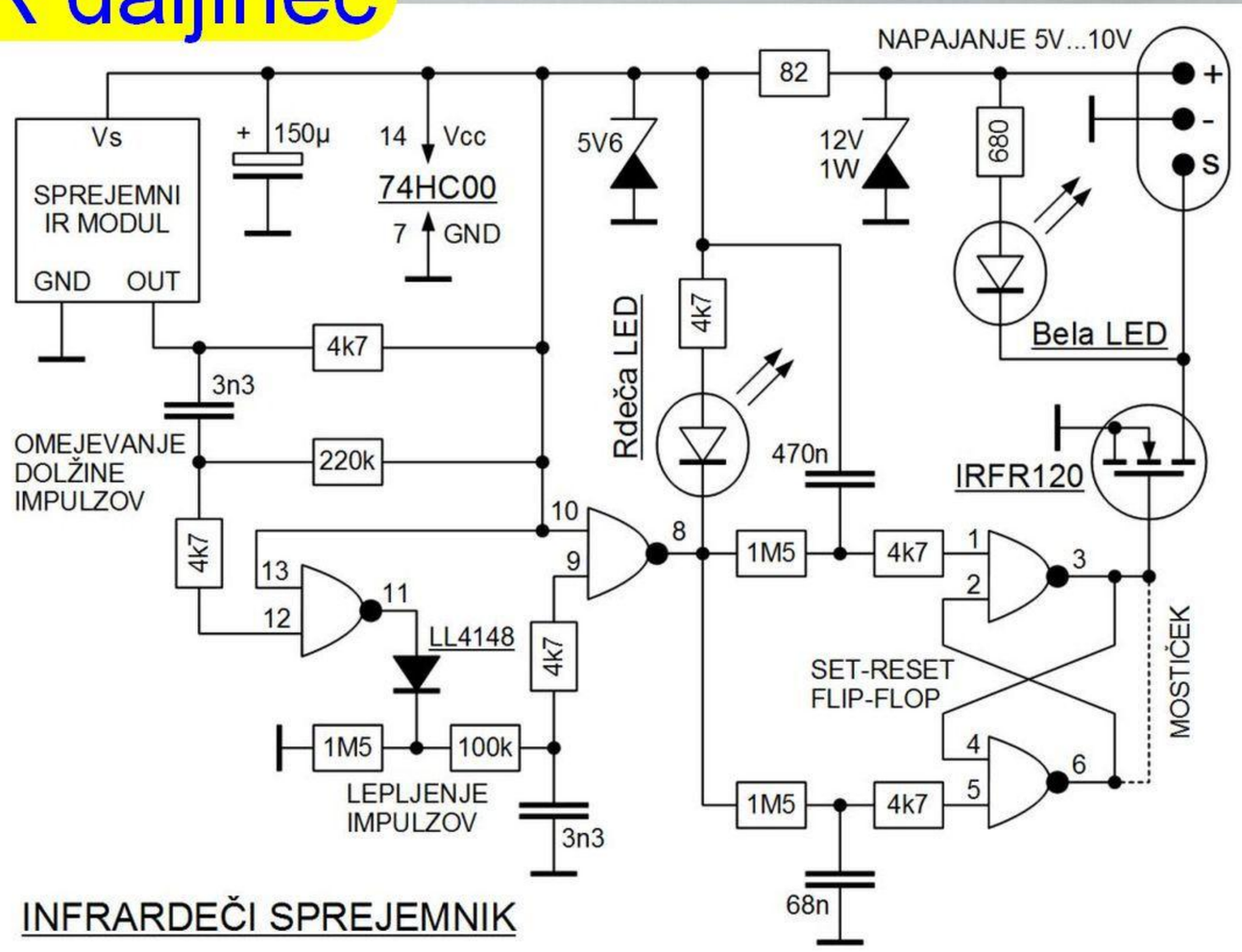

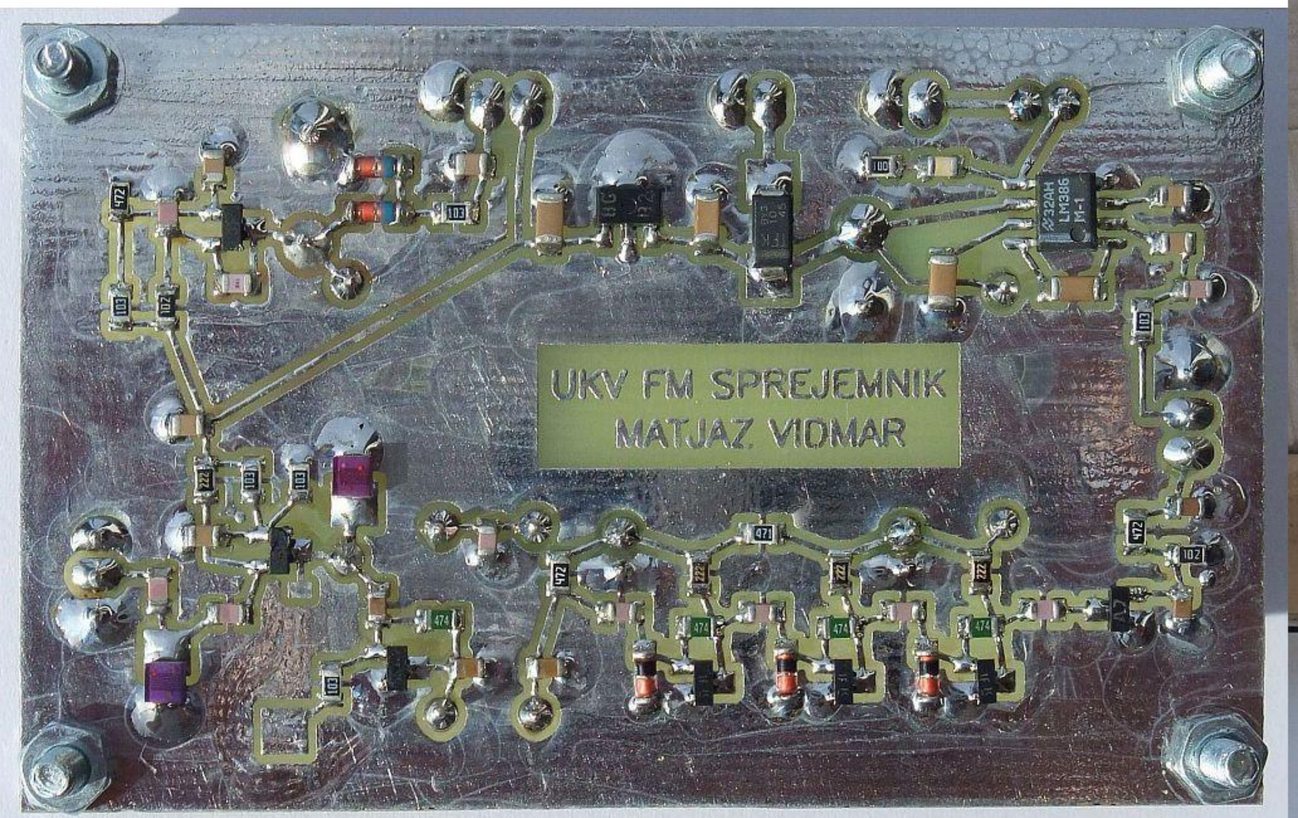


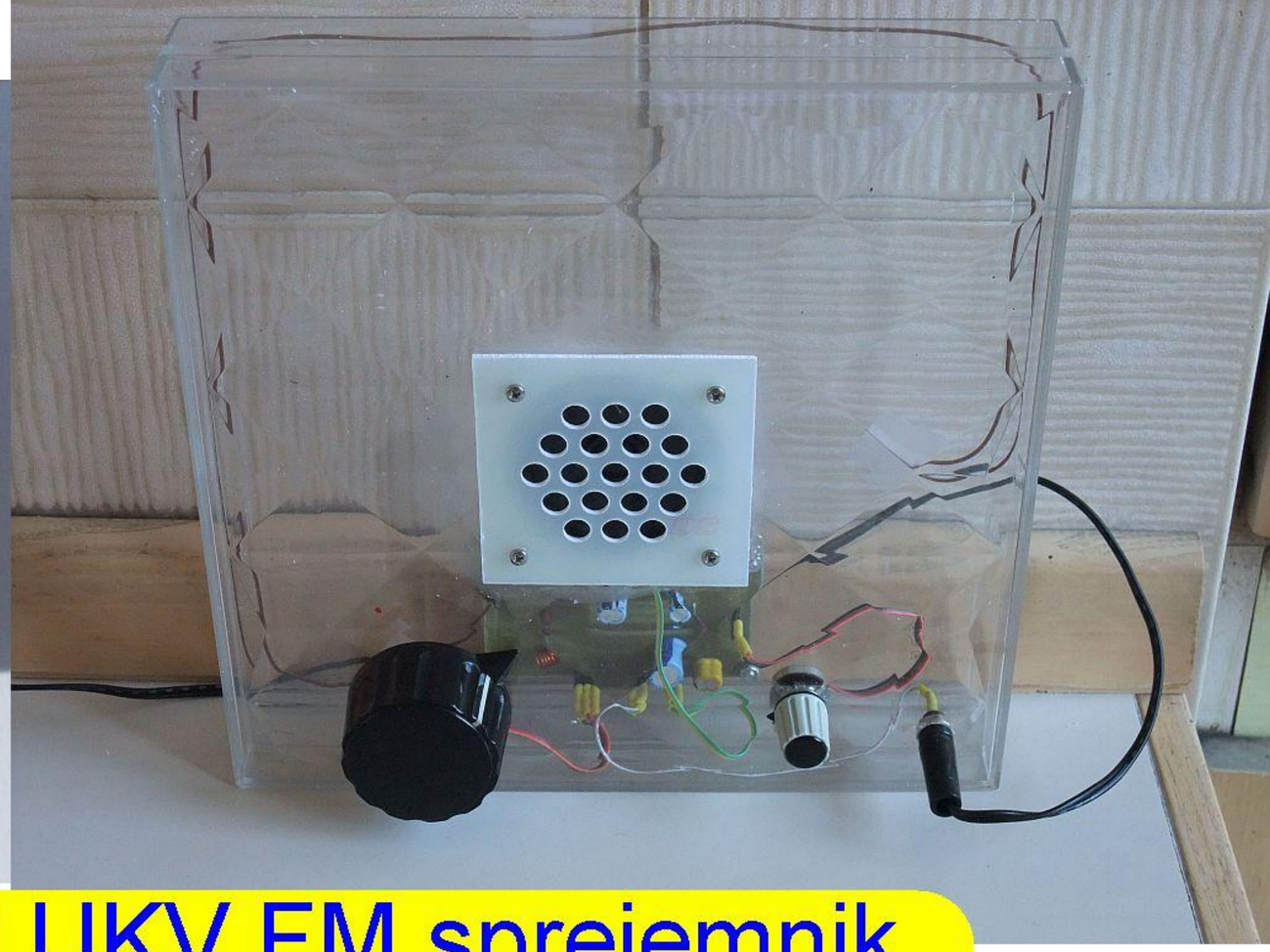

# Študentski UKV FM sprejemnik

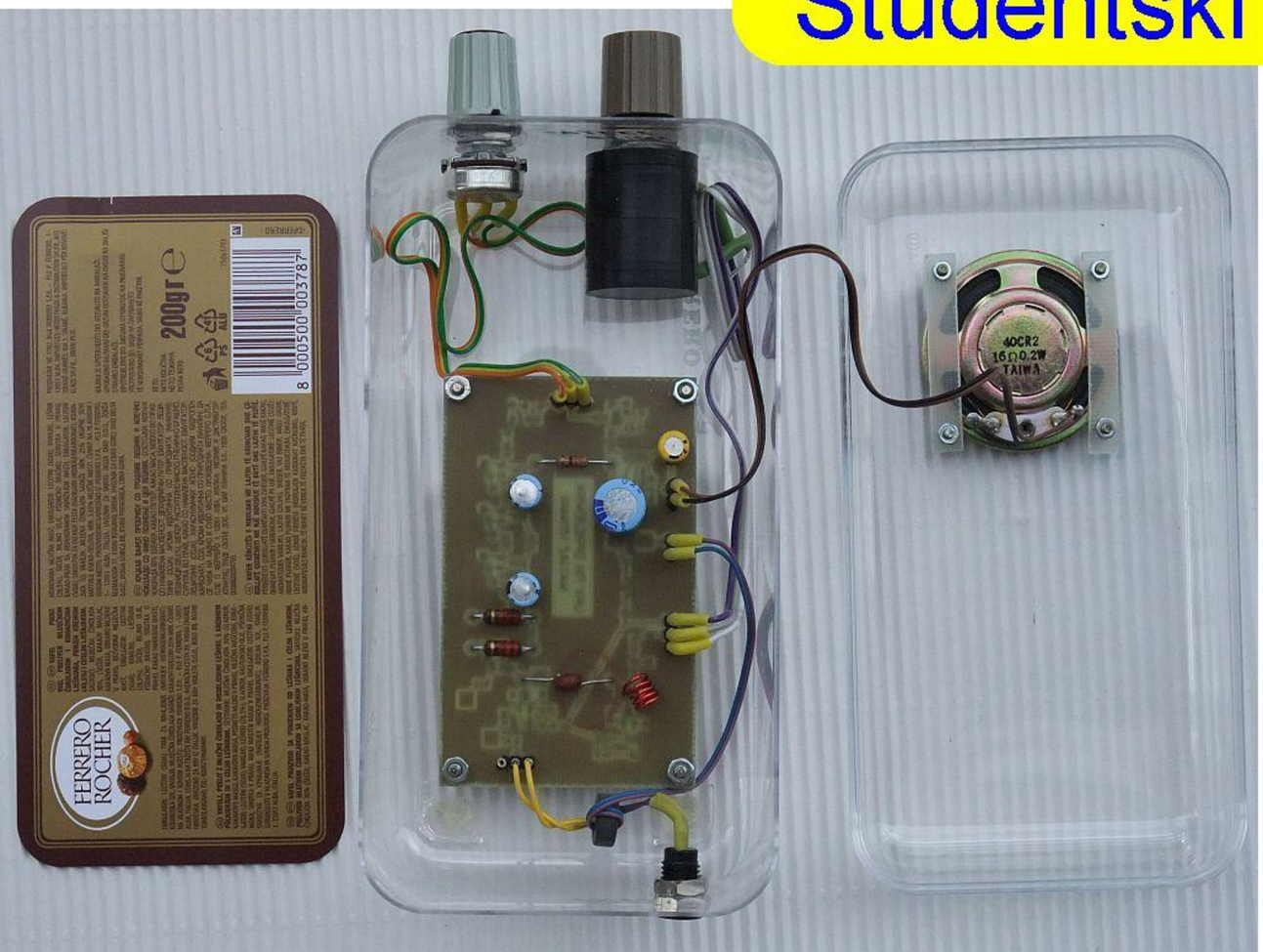


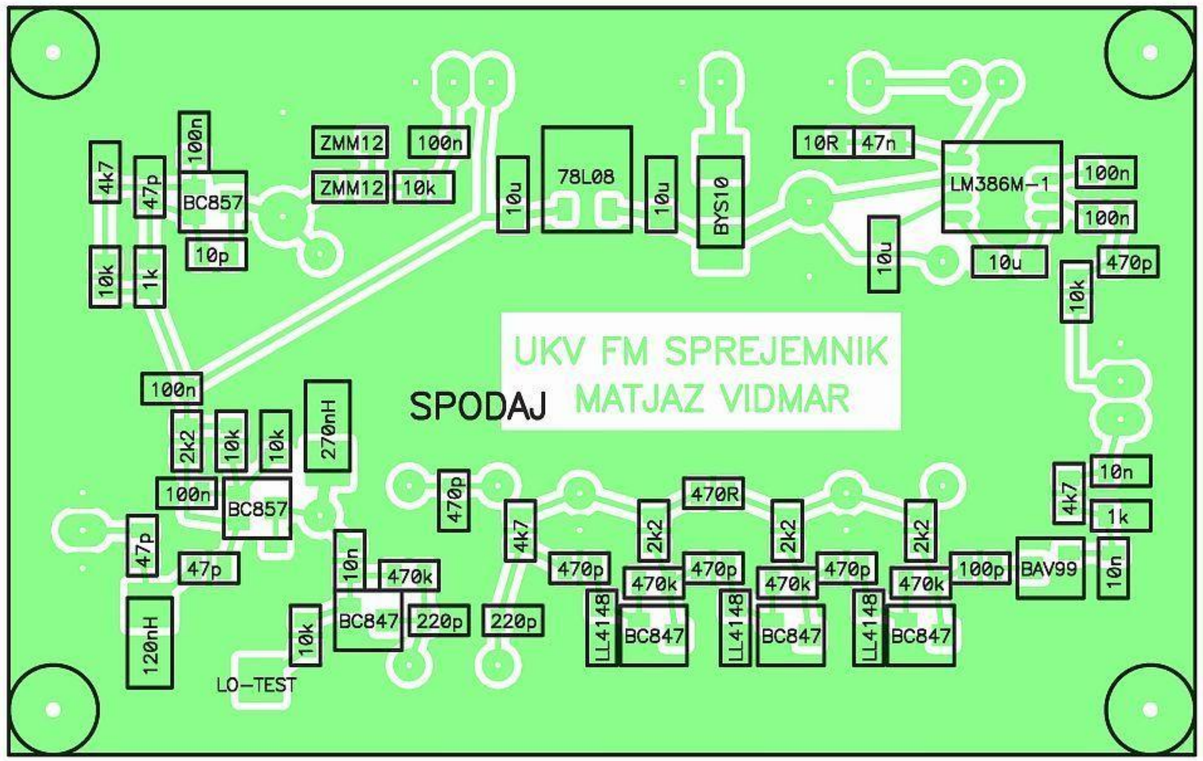

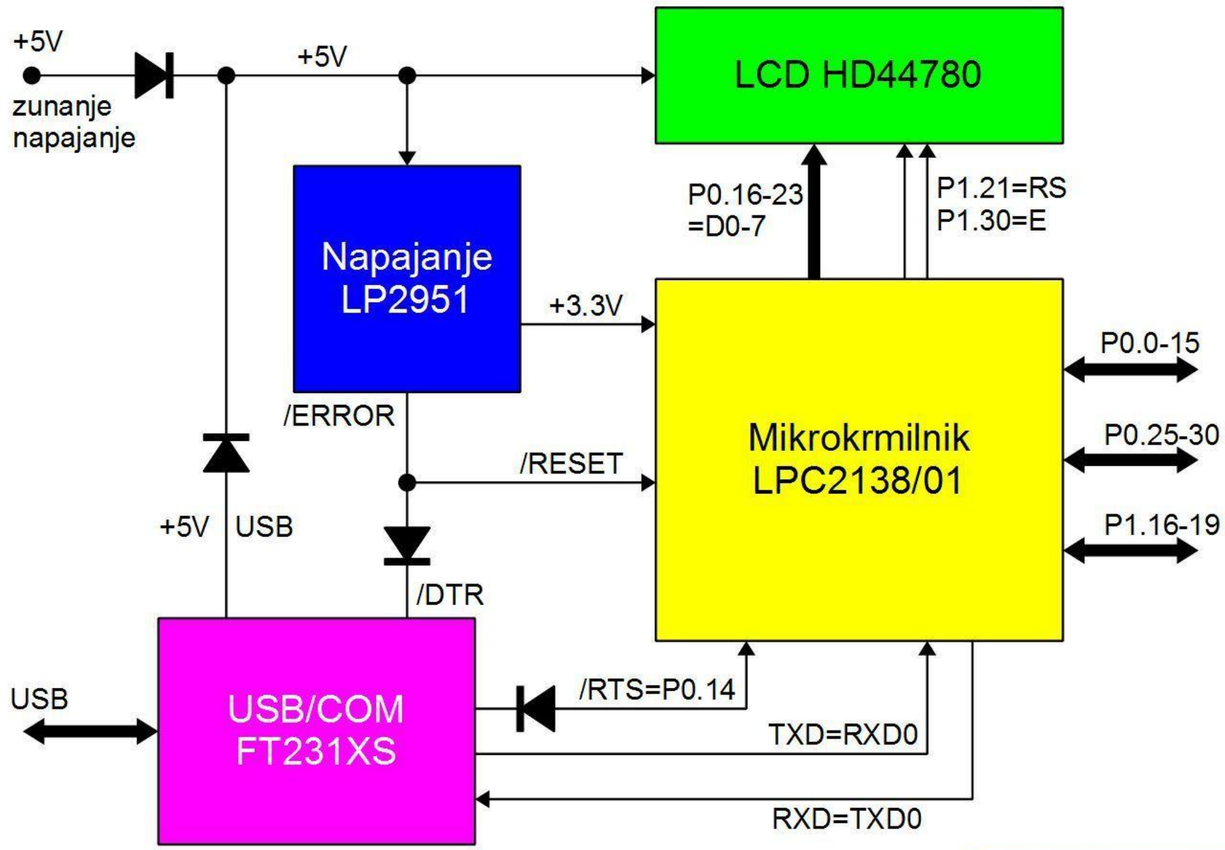


Vezava mikrokrmilnika LPC2138/01

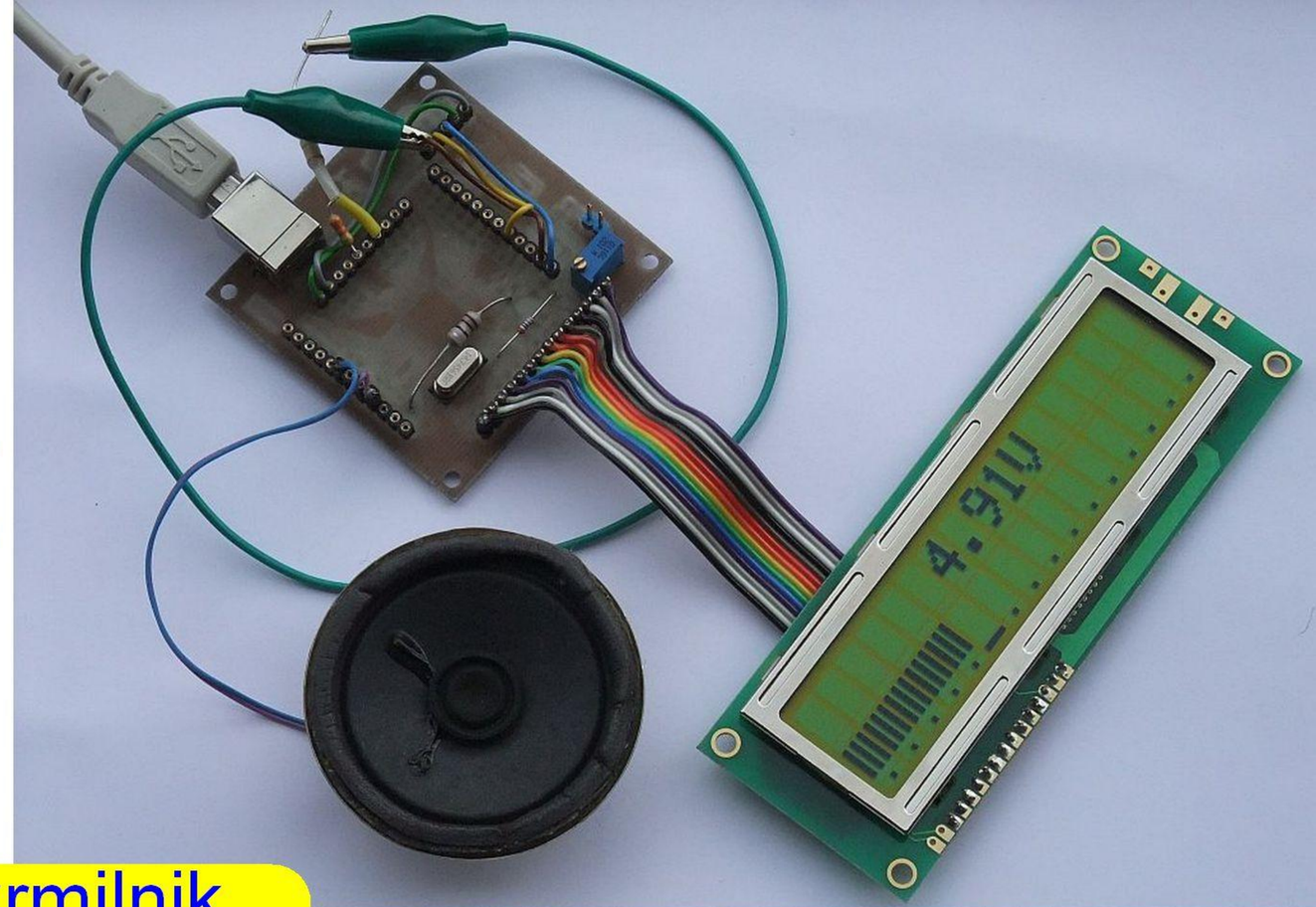


Mikrokrmilnik

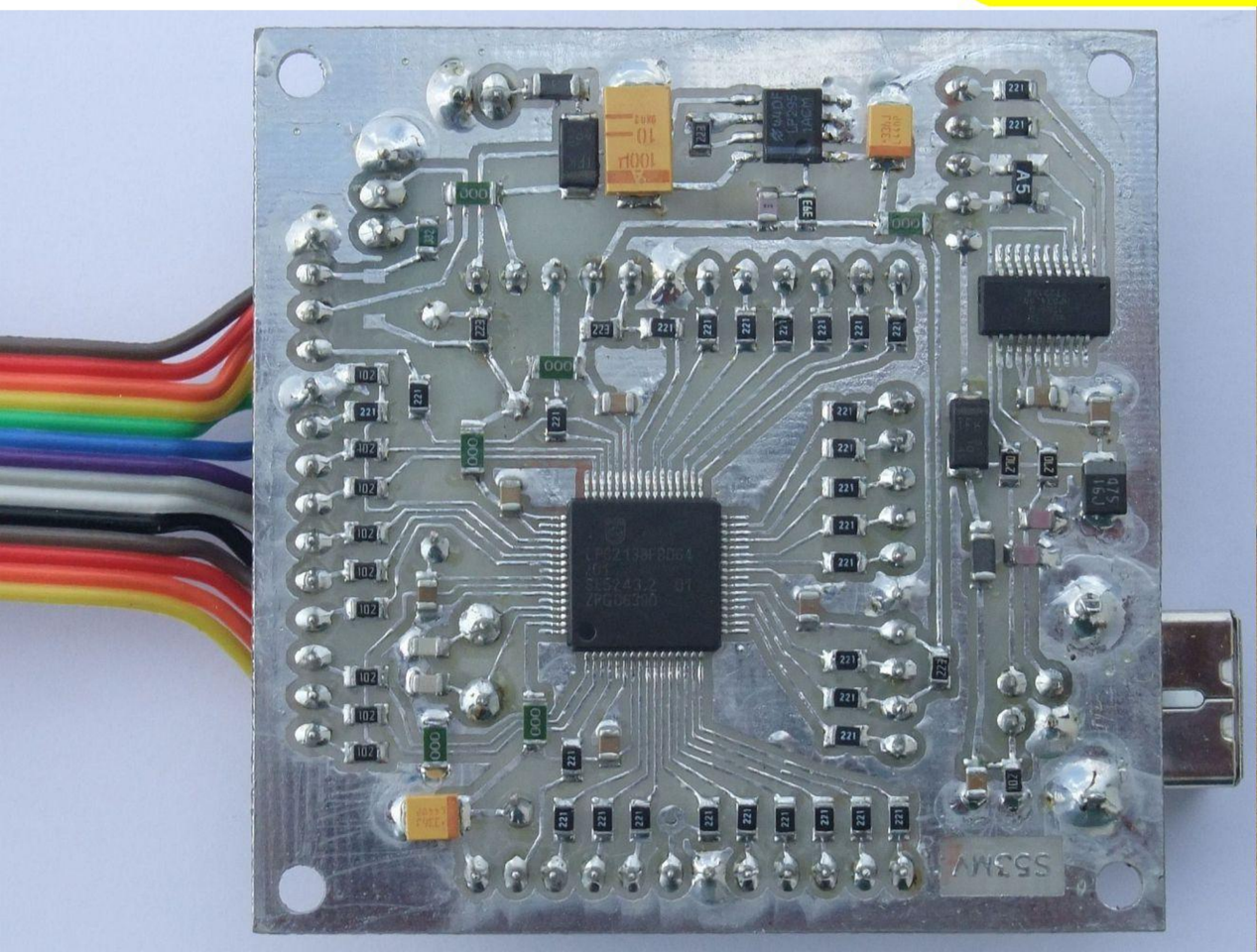

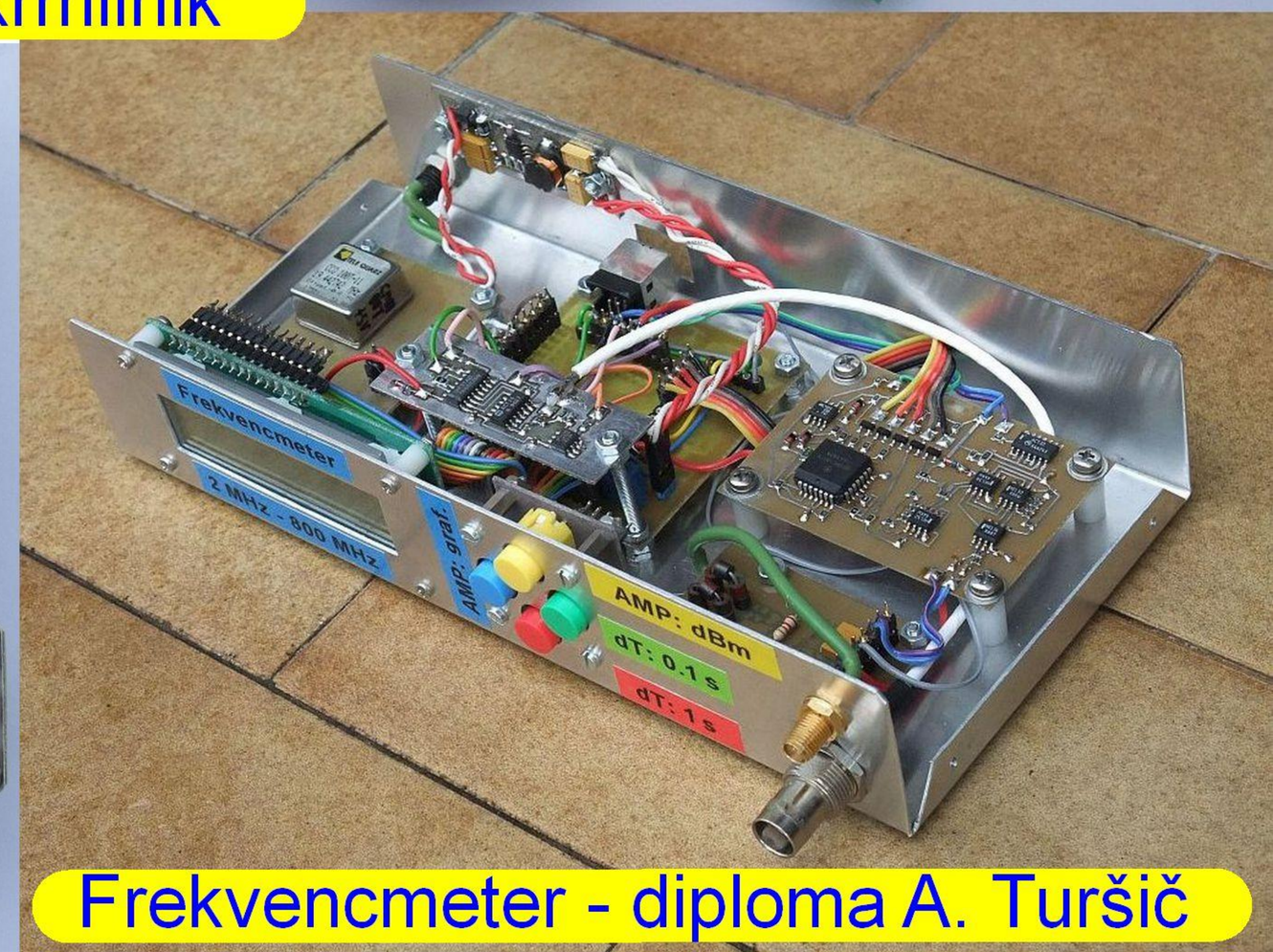


Frekvencmeter - diploma A. Turšič

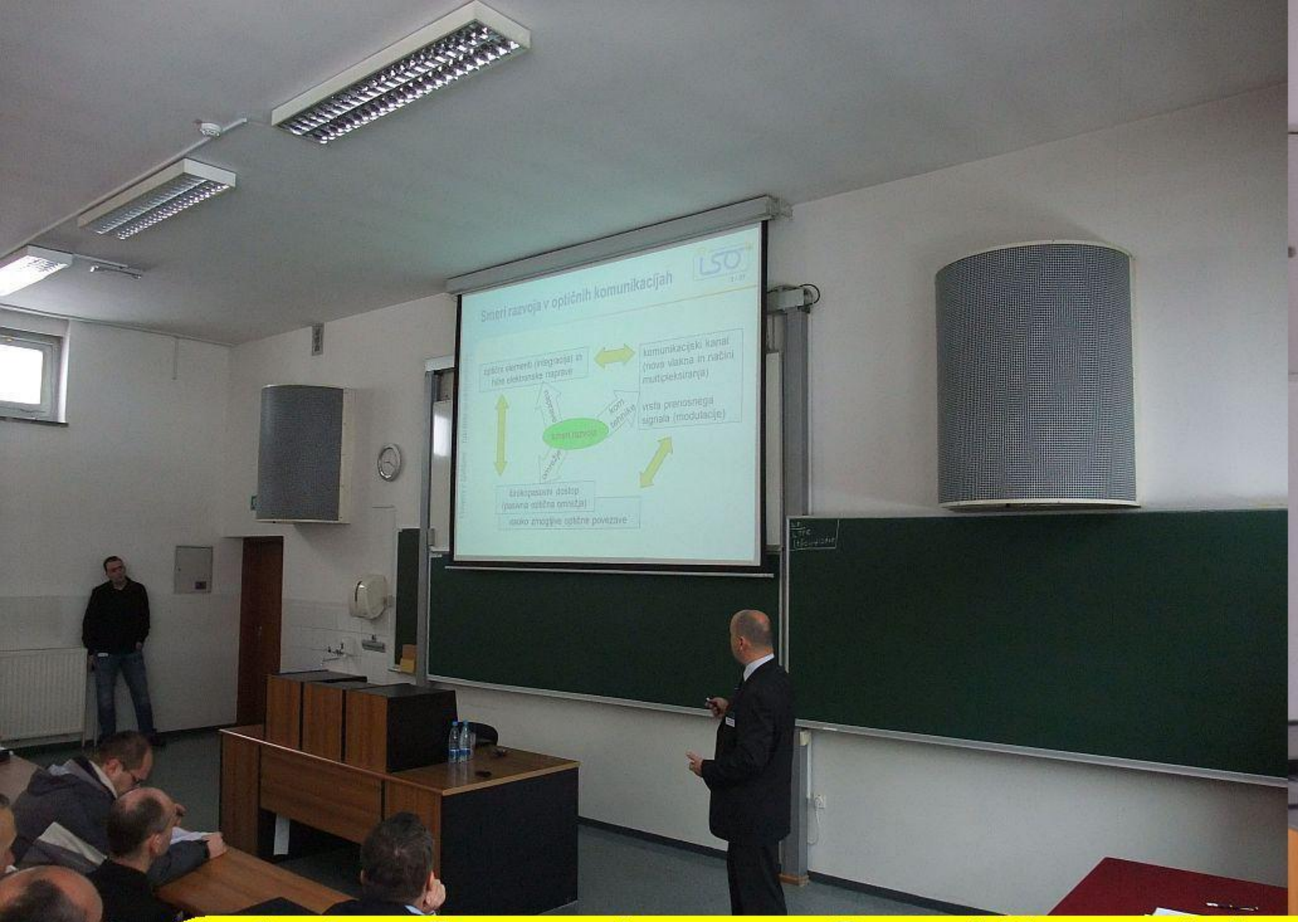


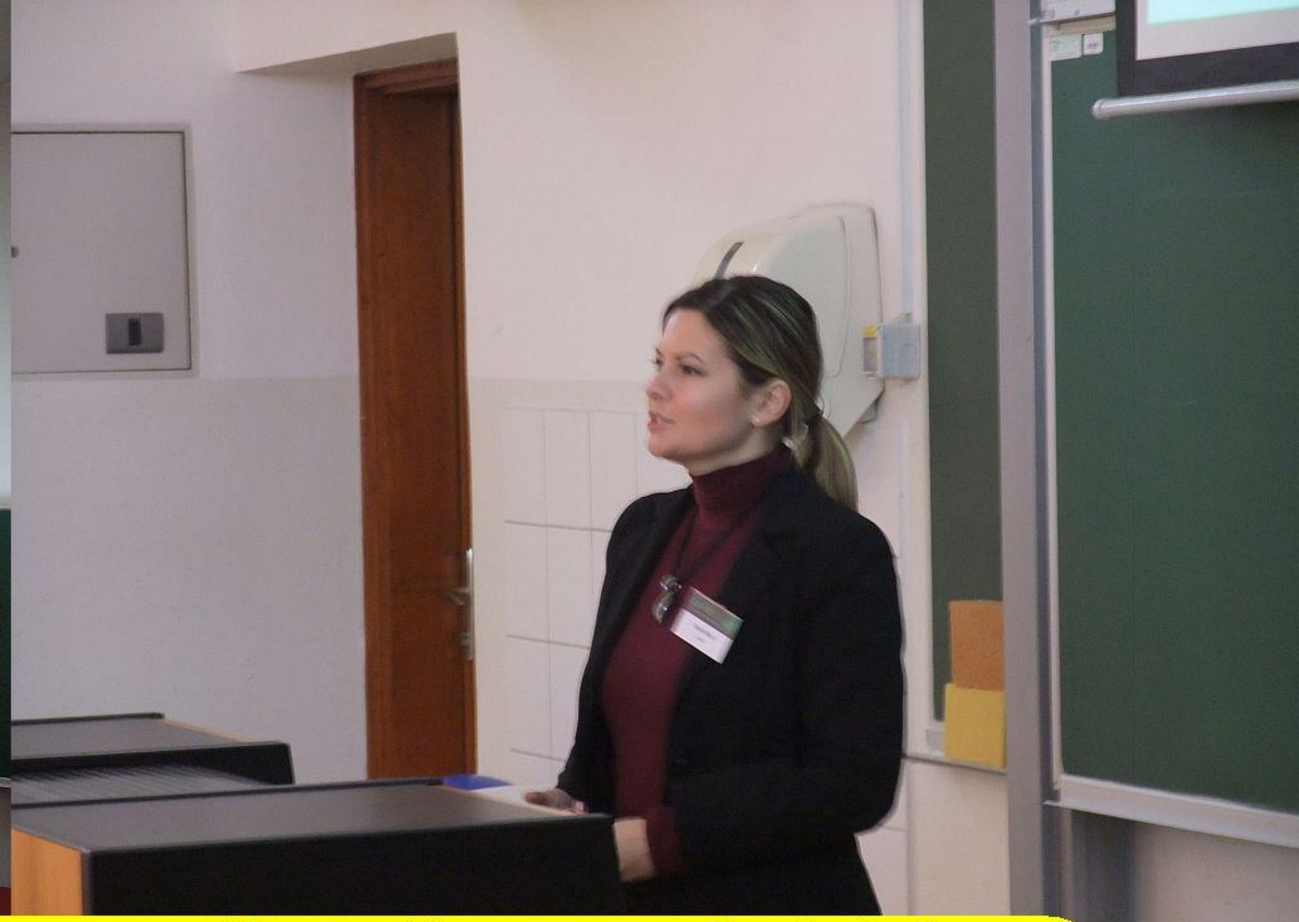

# 21. Seminar Optične Komunikacije 5-7.2.2014

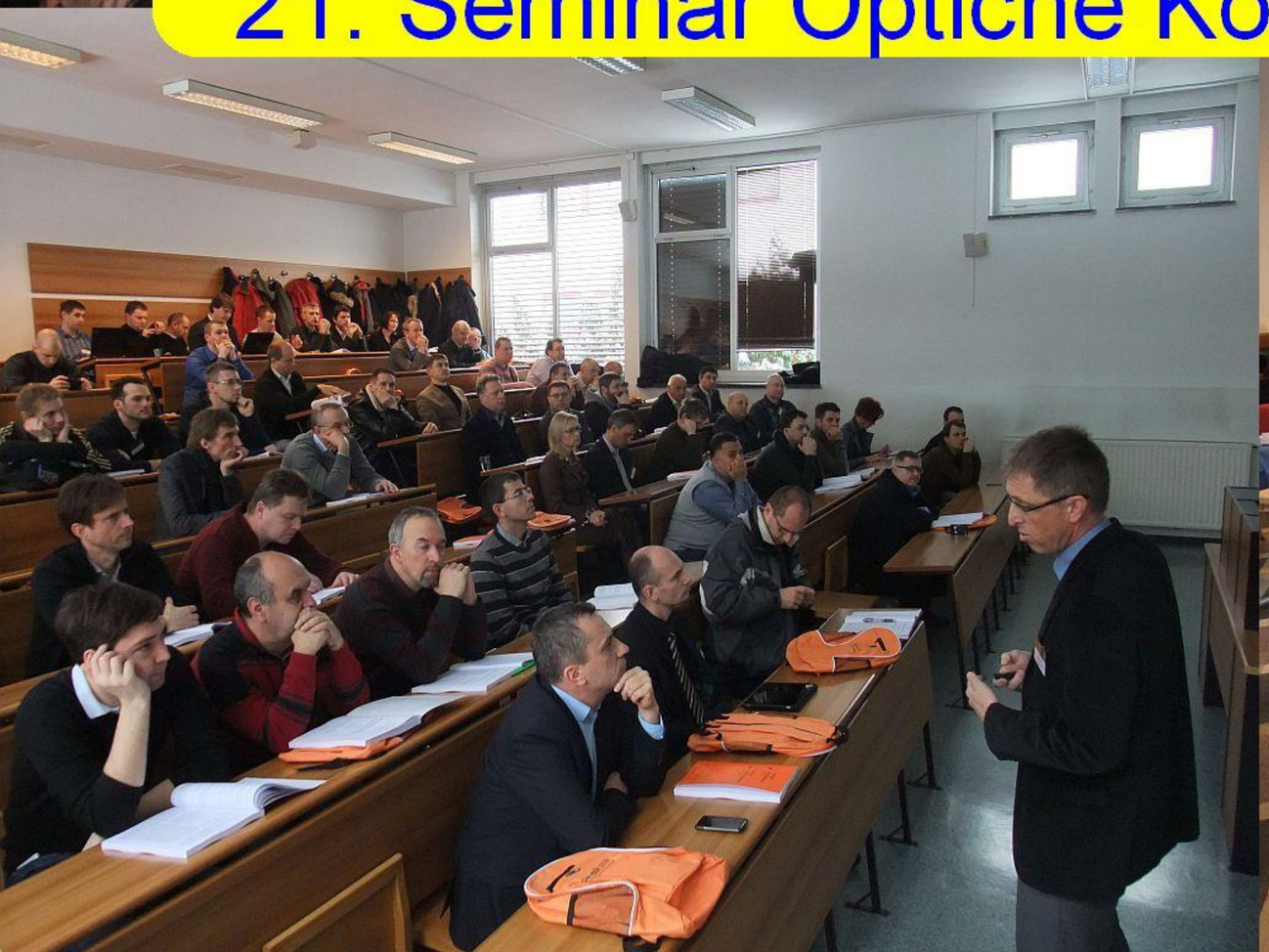

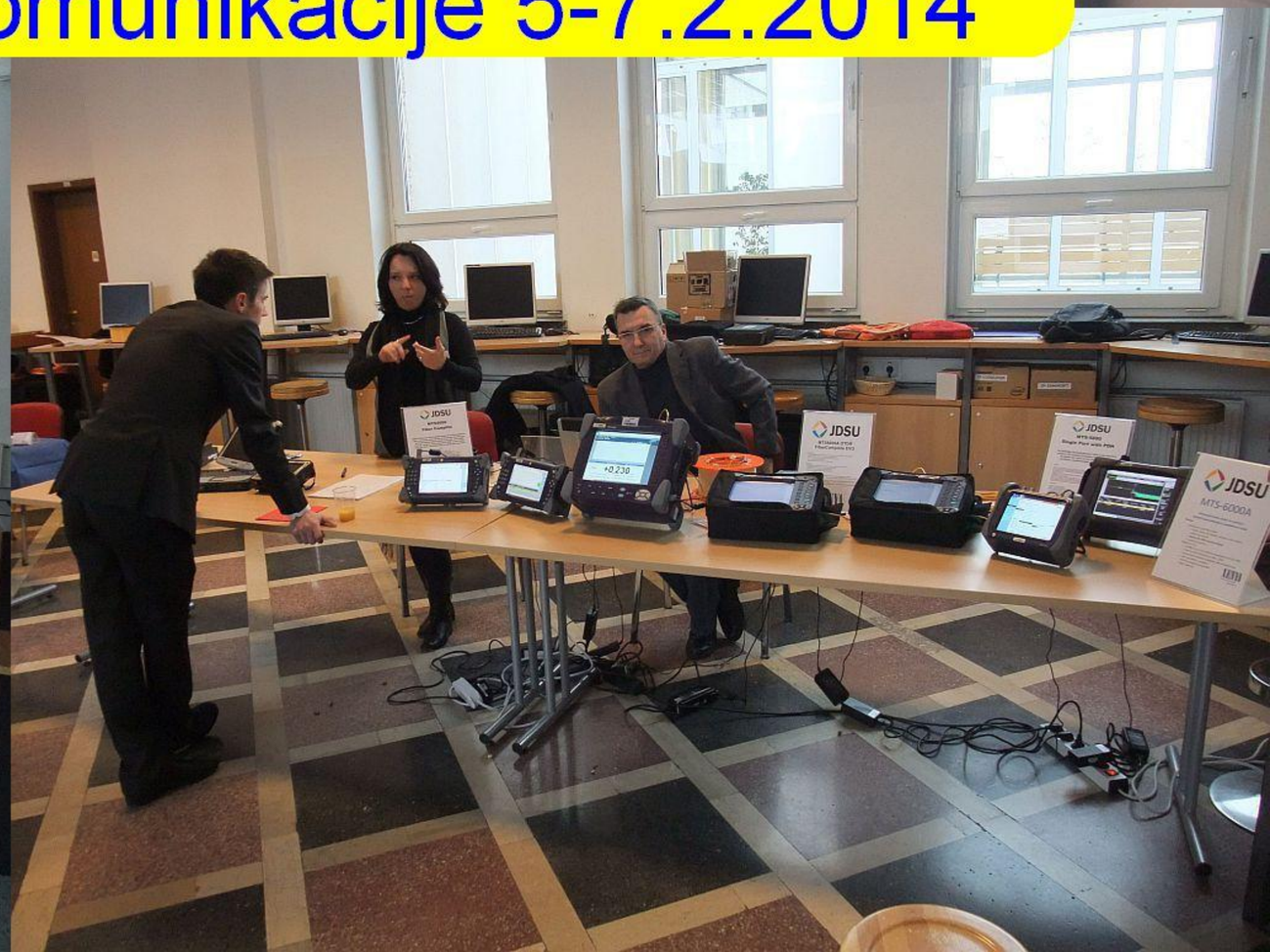

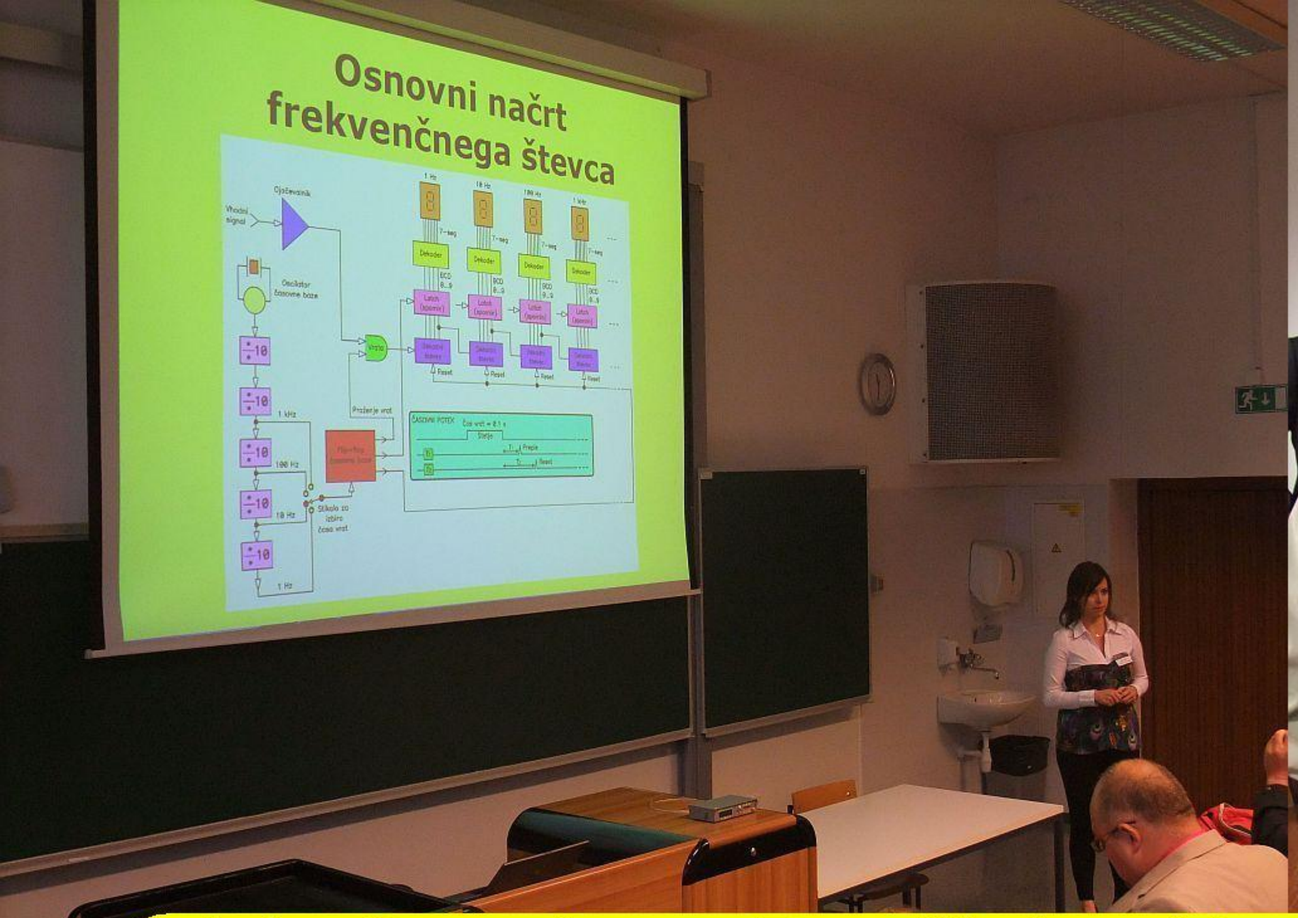


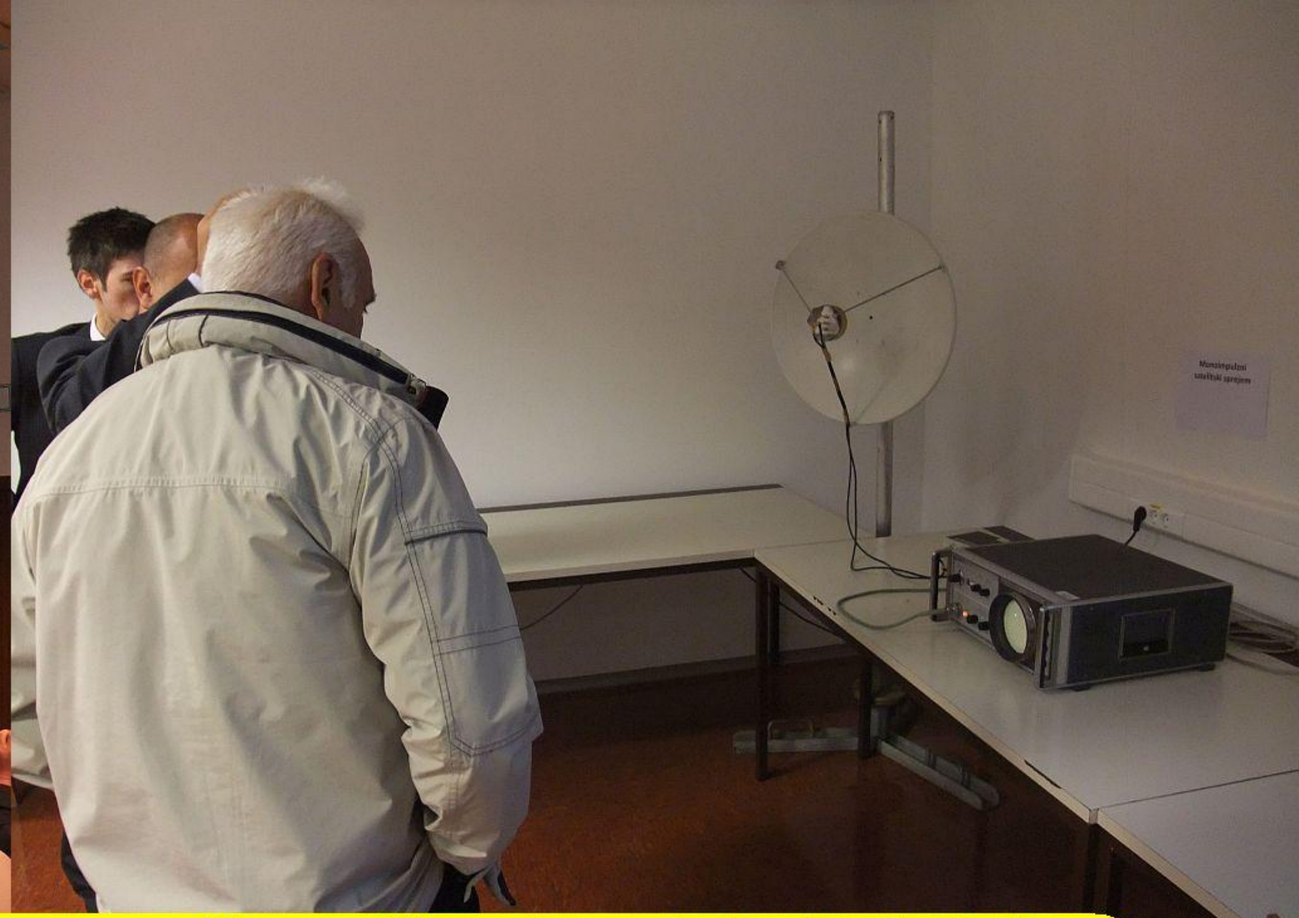

# 21. Seminar Radijske Komunikacije 24-26.9.2014

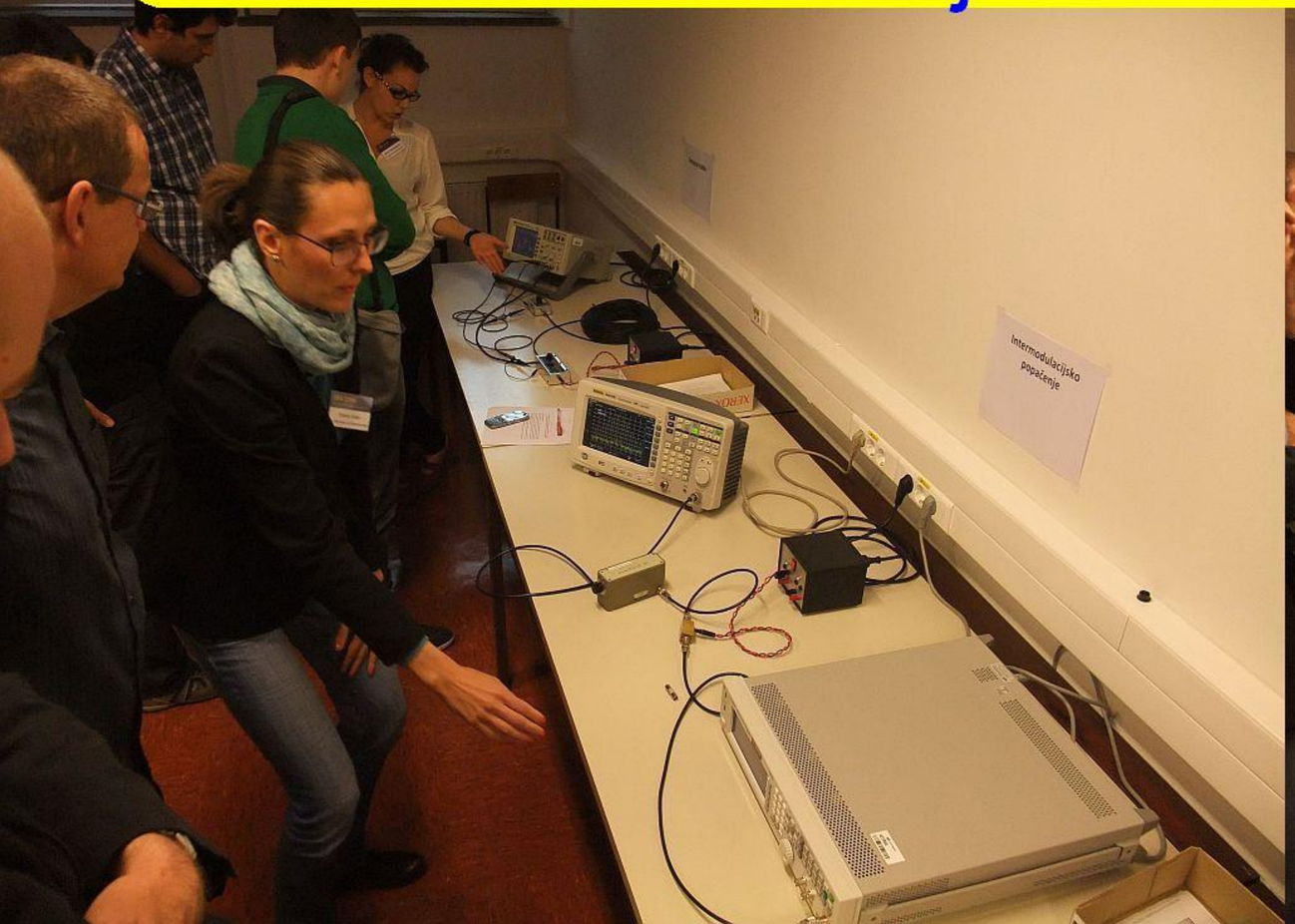


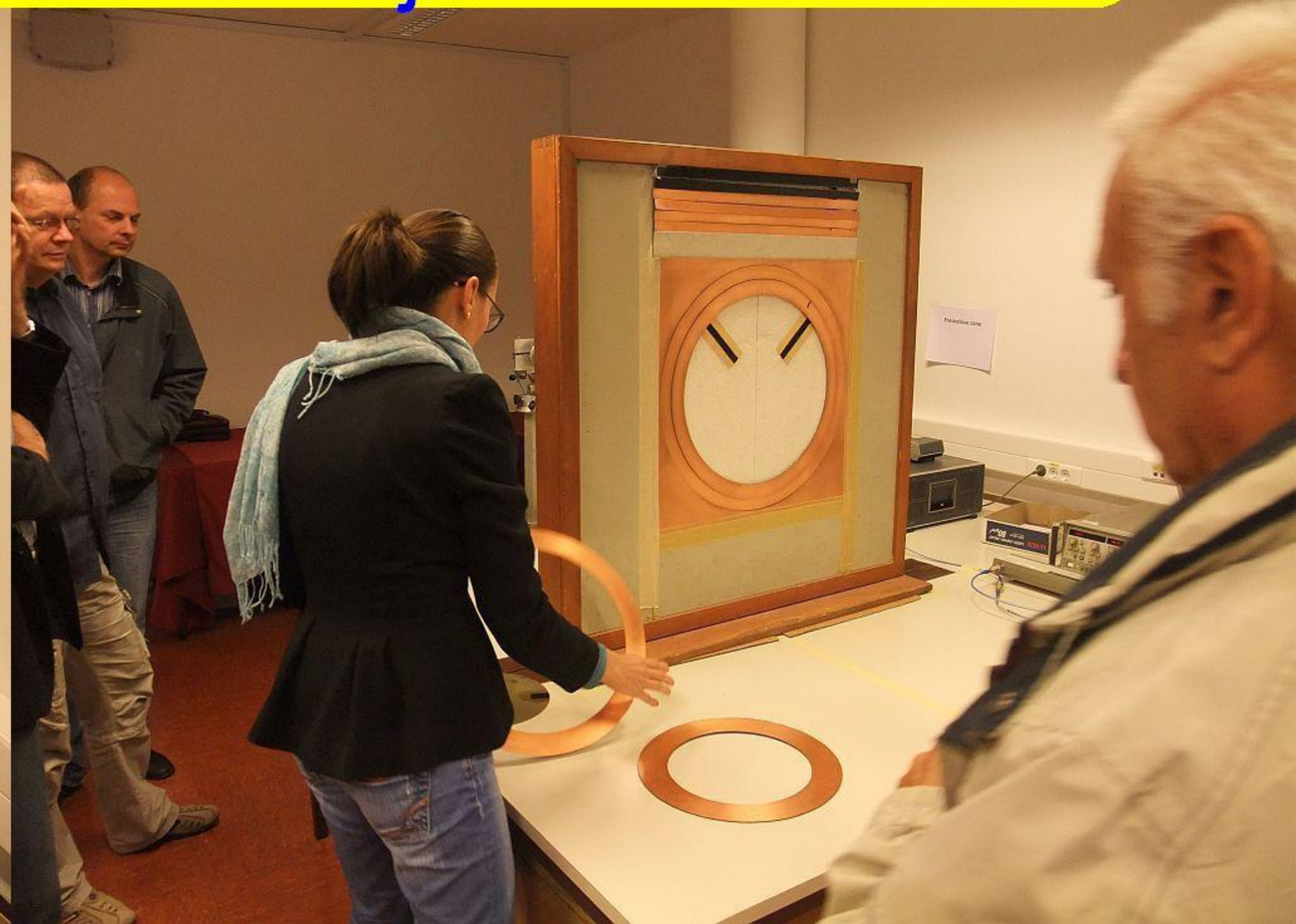

DRUŠTVO ELEKTRONIKOV SLOVENIJE

# ELEKTRONIK.SI 22

ISSN 1855-6868

Cena:0,00 € Revija o elektroniki in računalništvu November 2013

## BPSK radijske postaje za 10MBps

## RMII-ATNC za MBPv2 na 10Mbps in več

## Merilni BPSK generator do 10Mbps

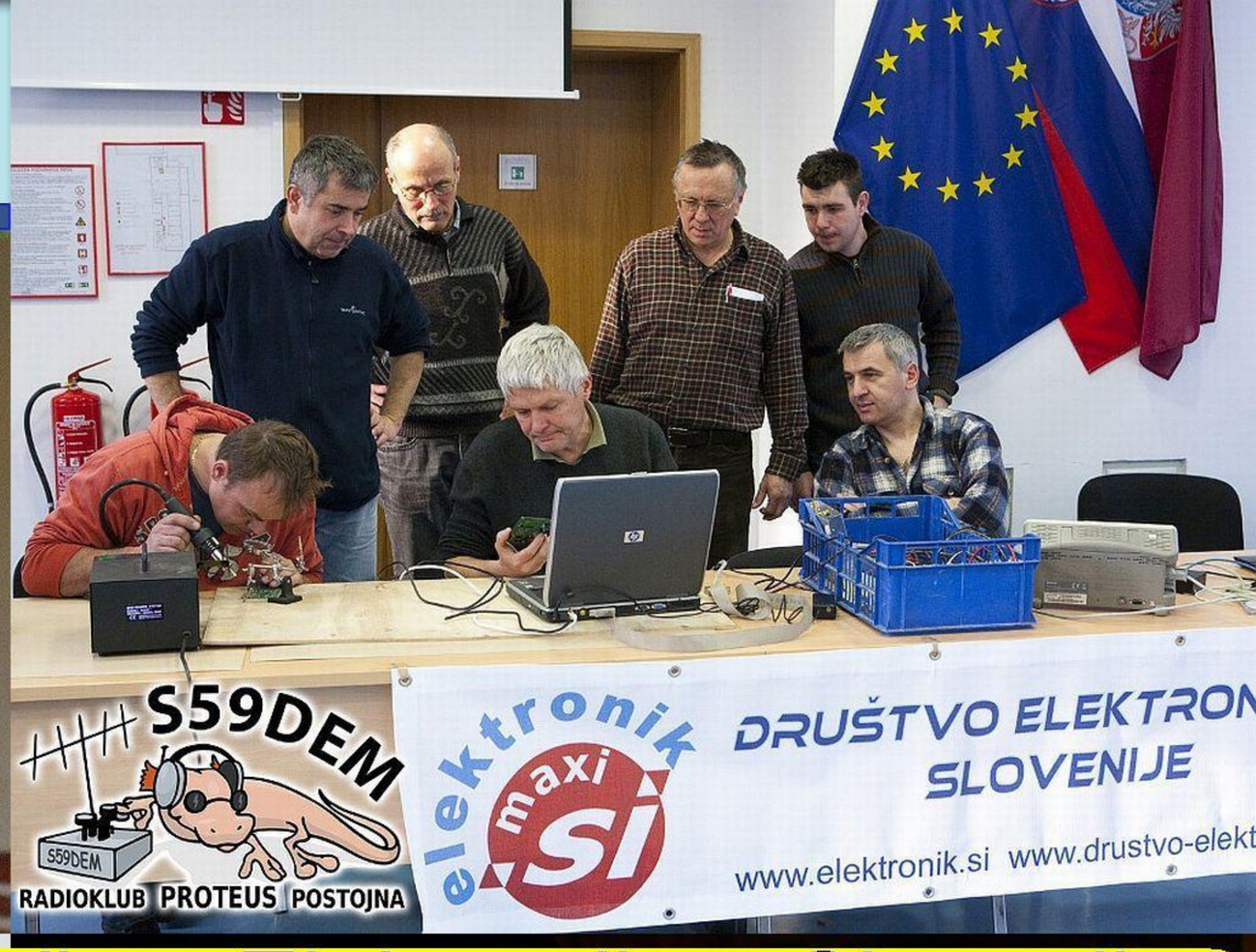


Društvo Elektronikov Slovenije

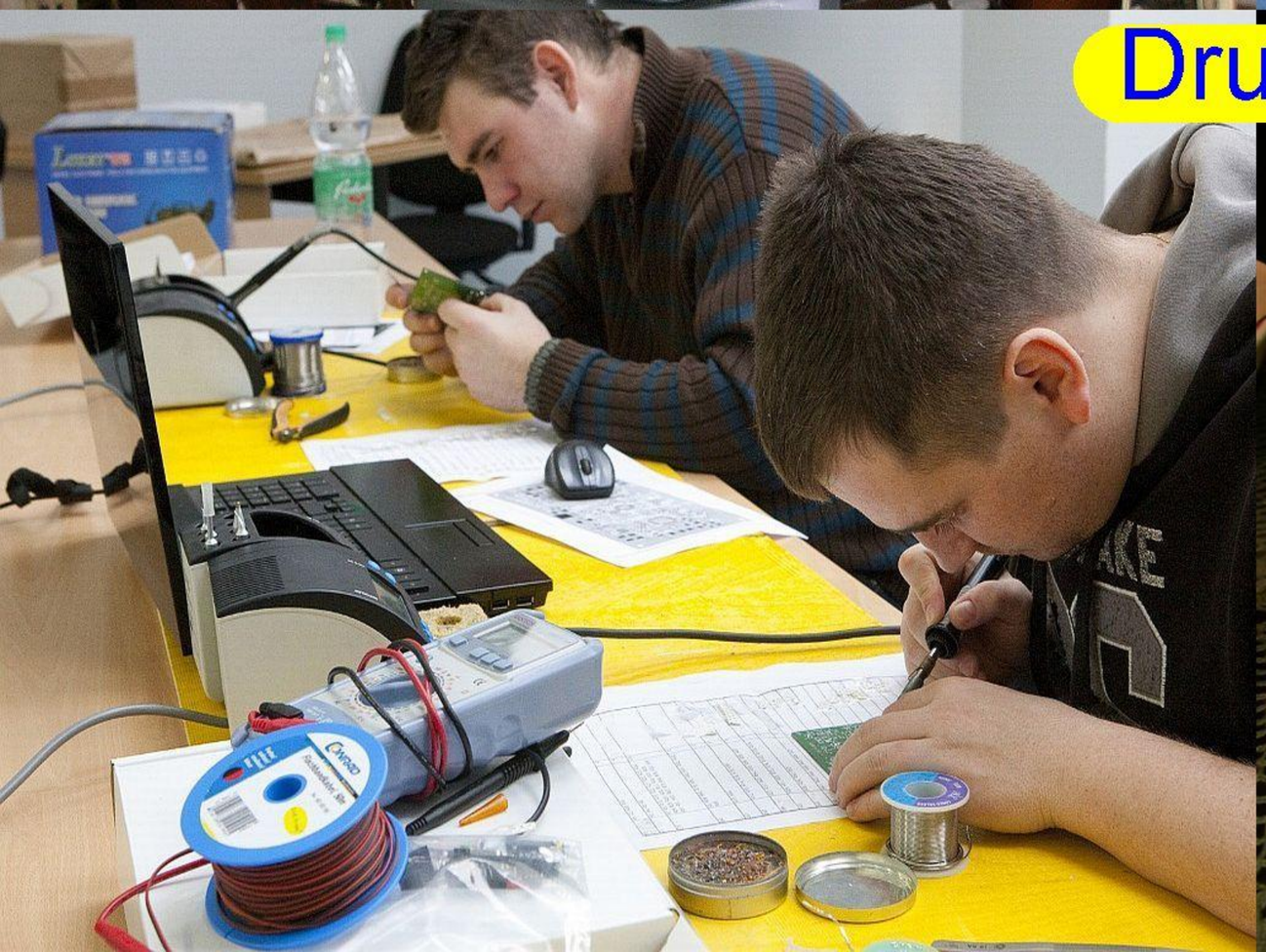

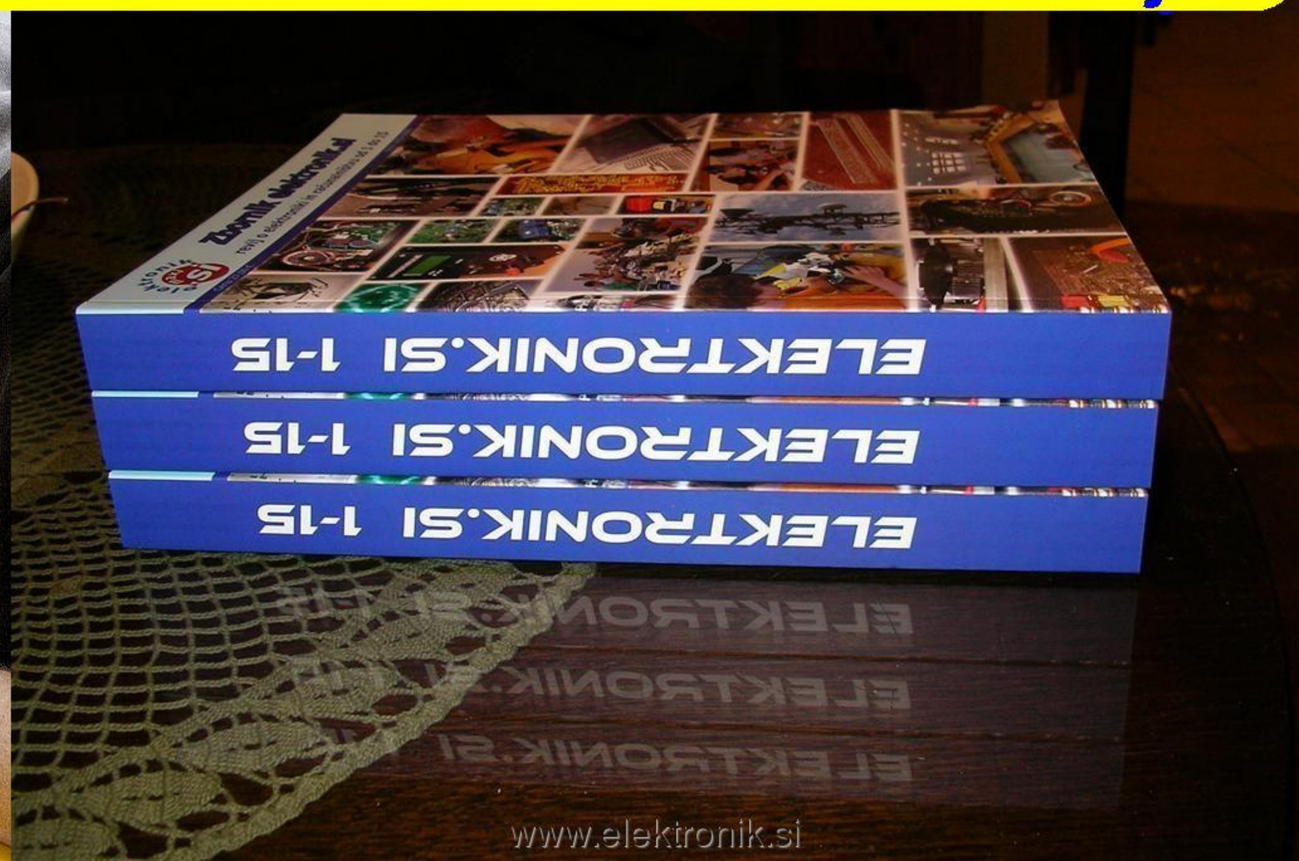


www.elektronik.si

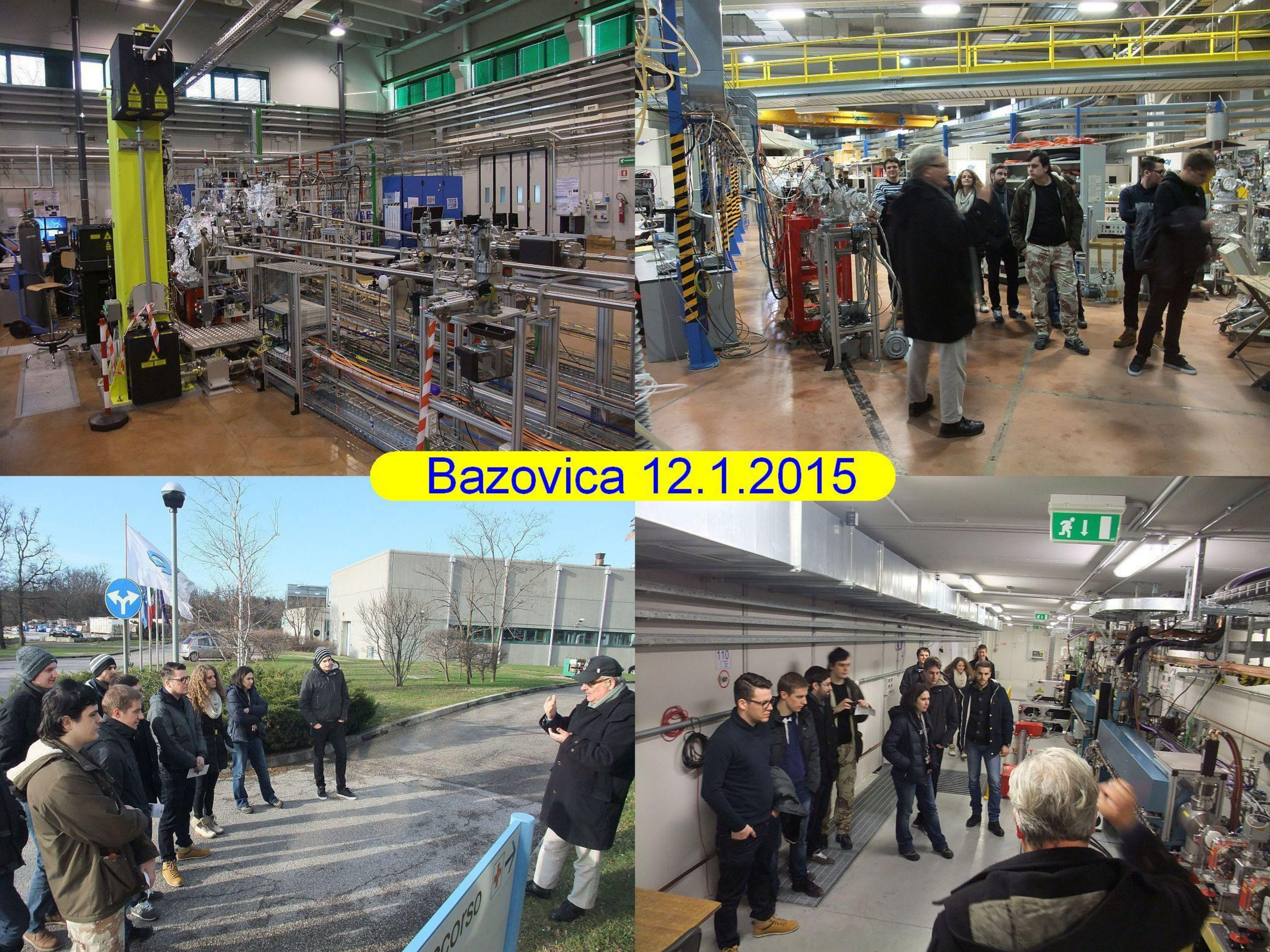
Bazovica 12.1.2015

# Nanos 4.7.2015

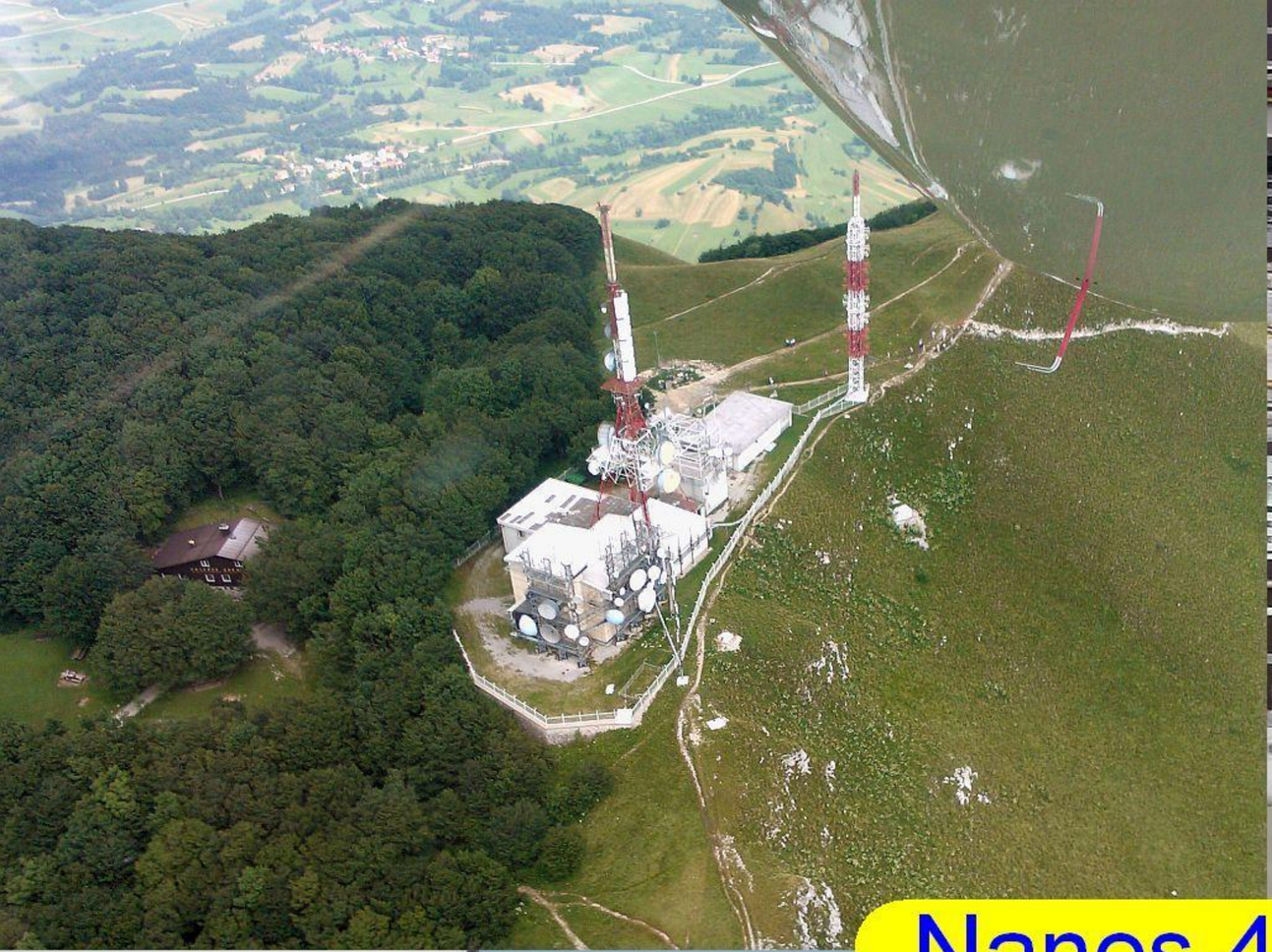

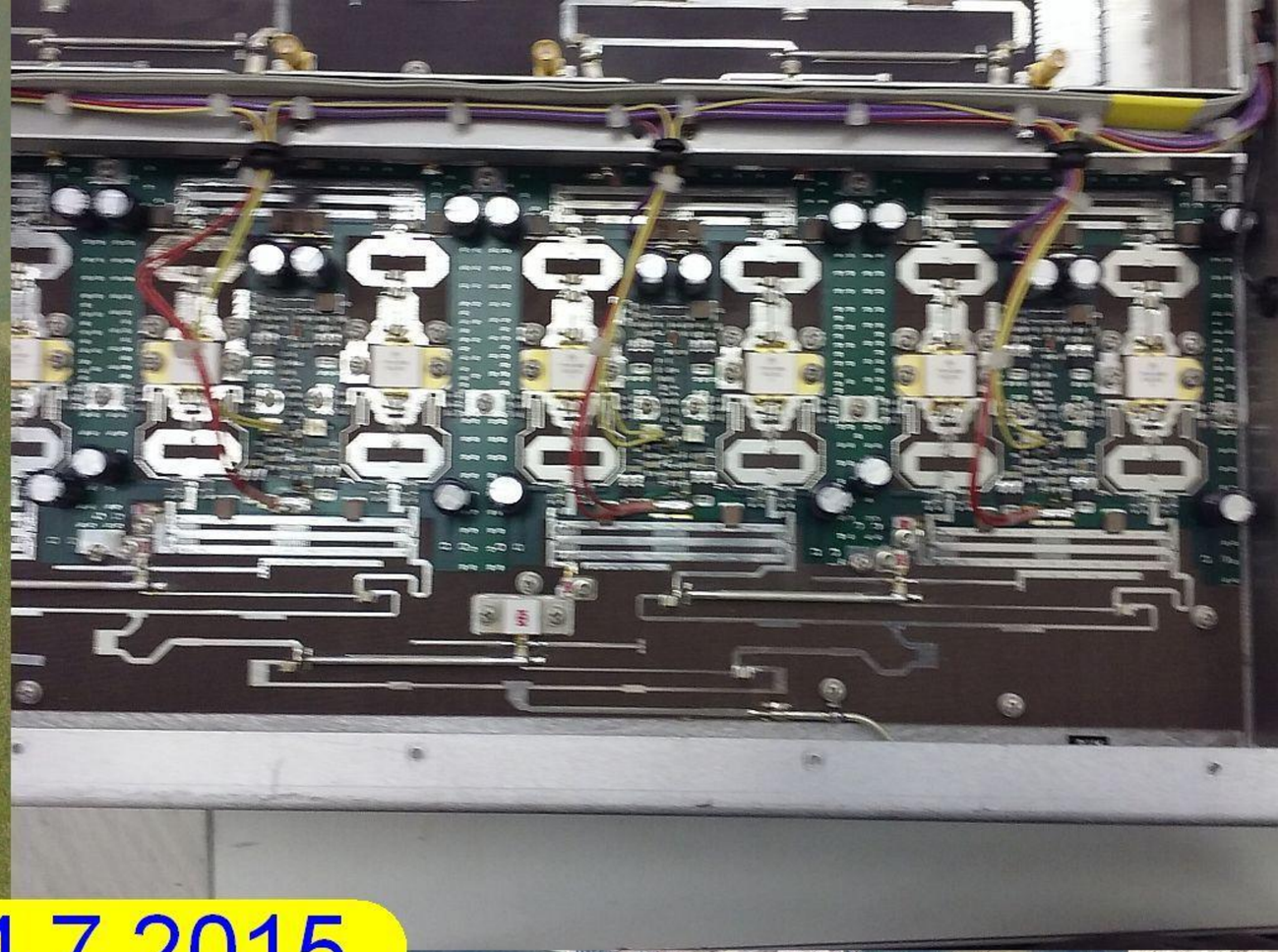

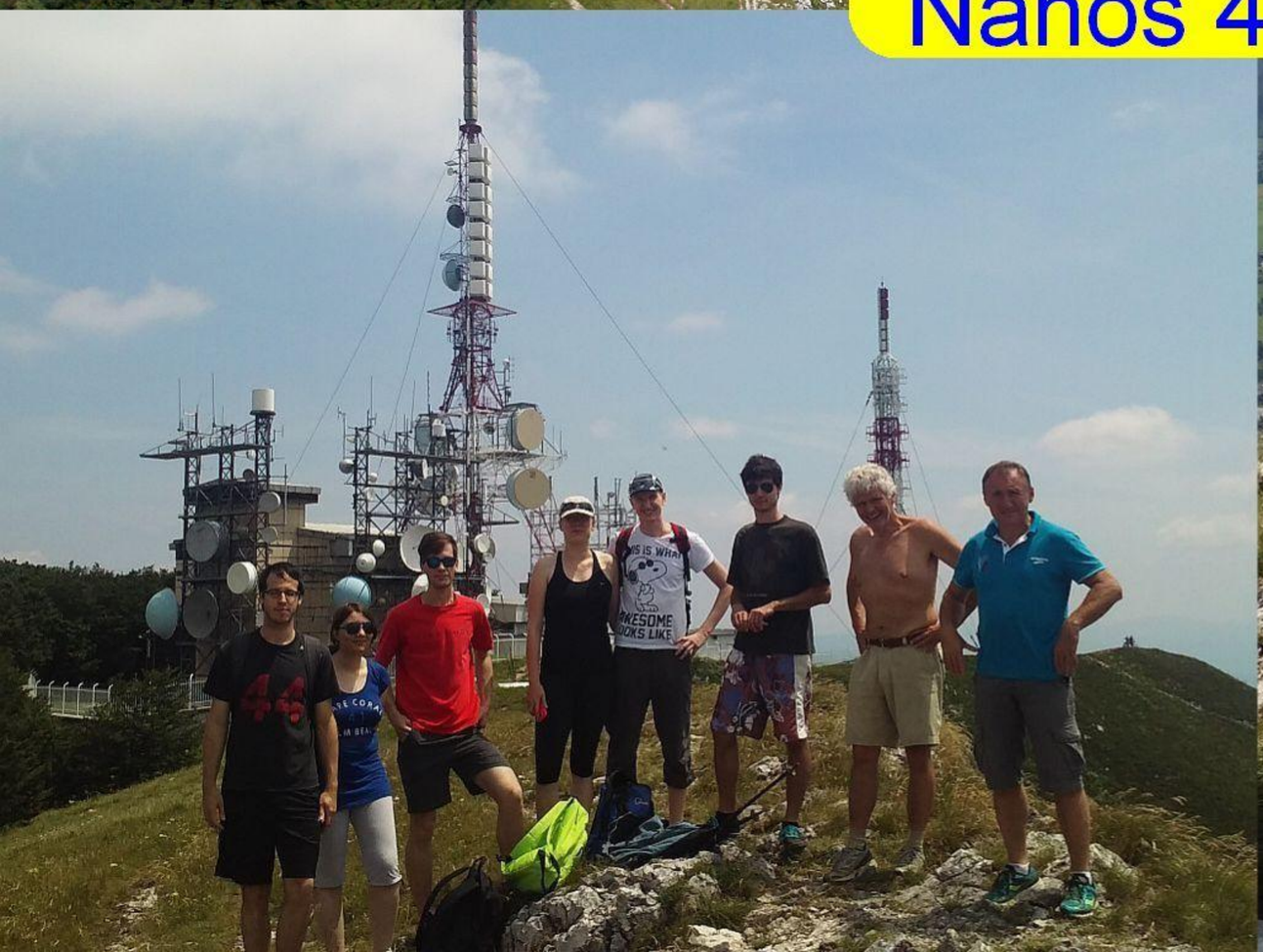

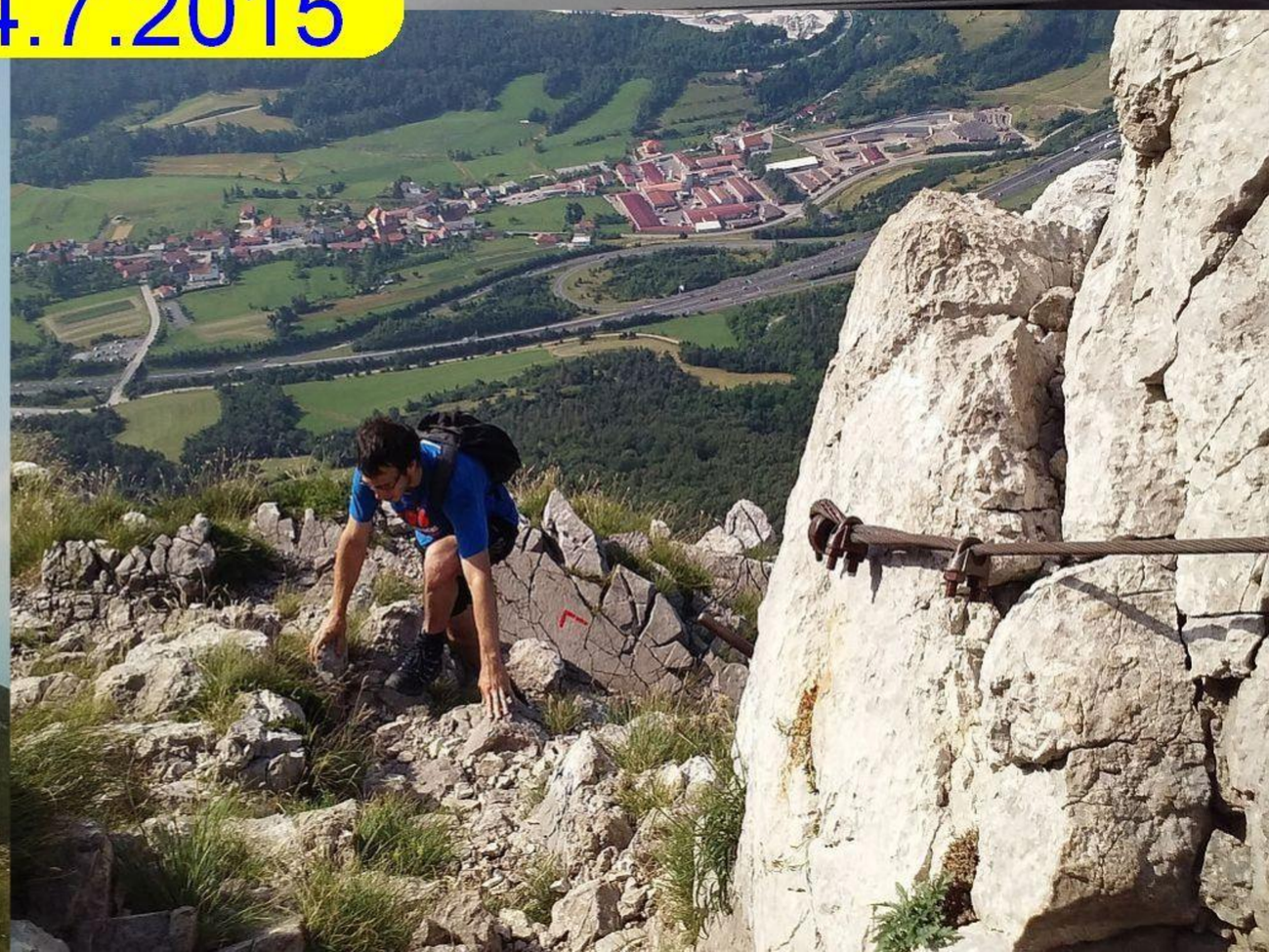

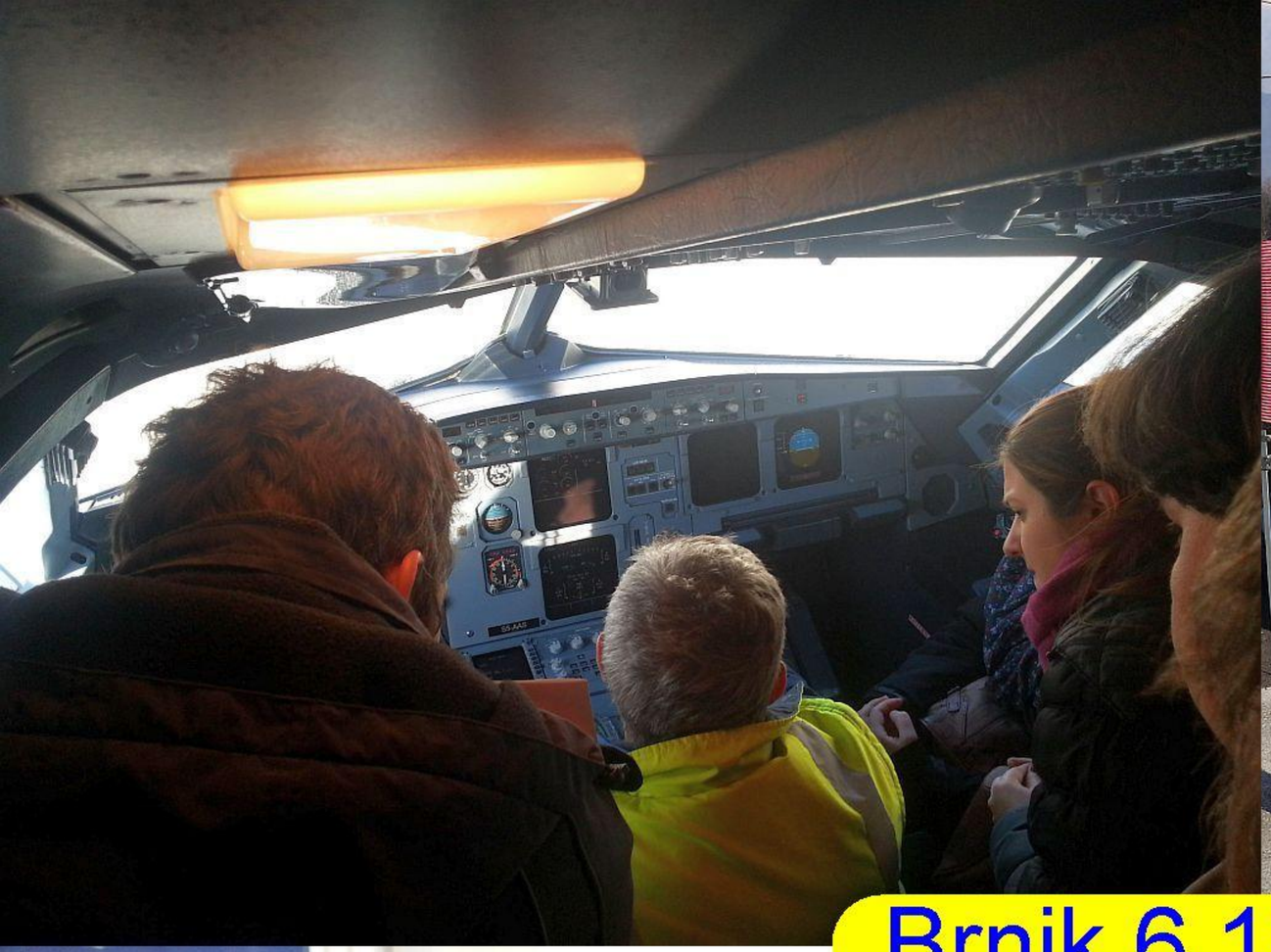

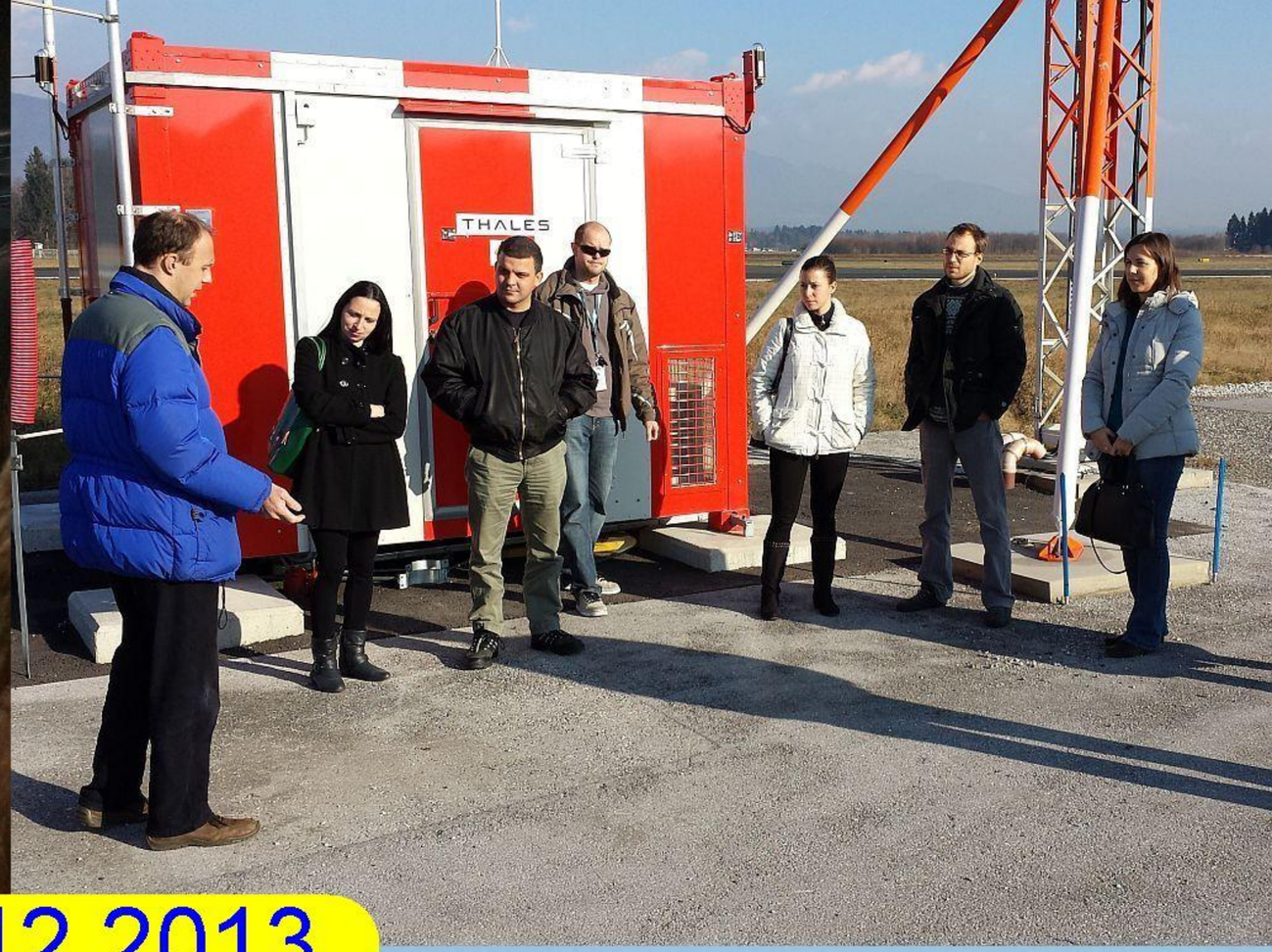


# Brnik 6.12.2013

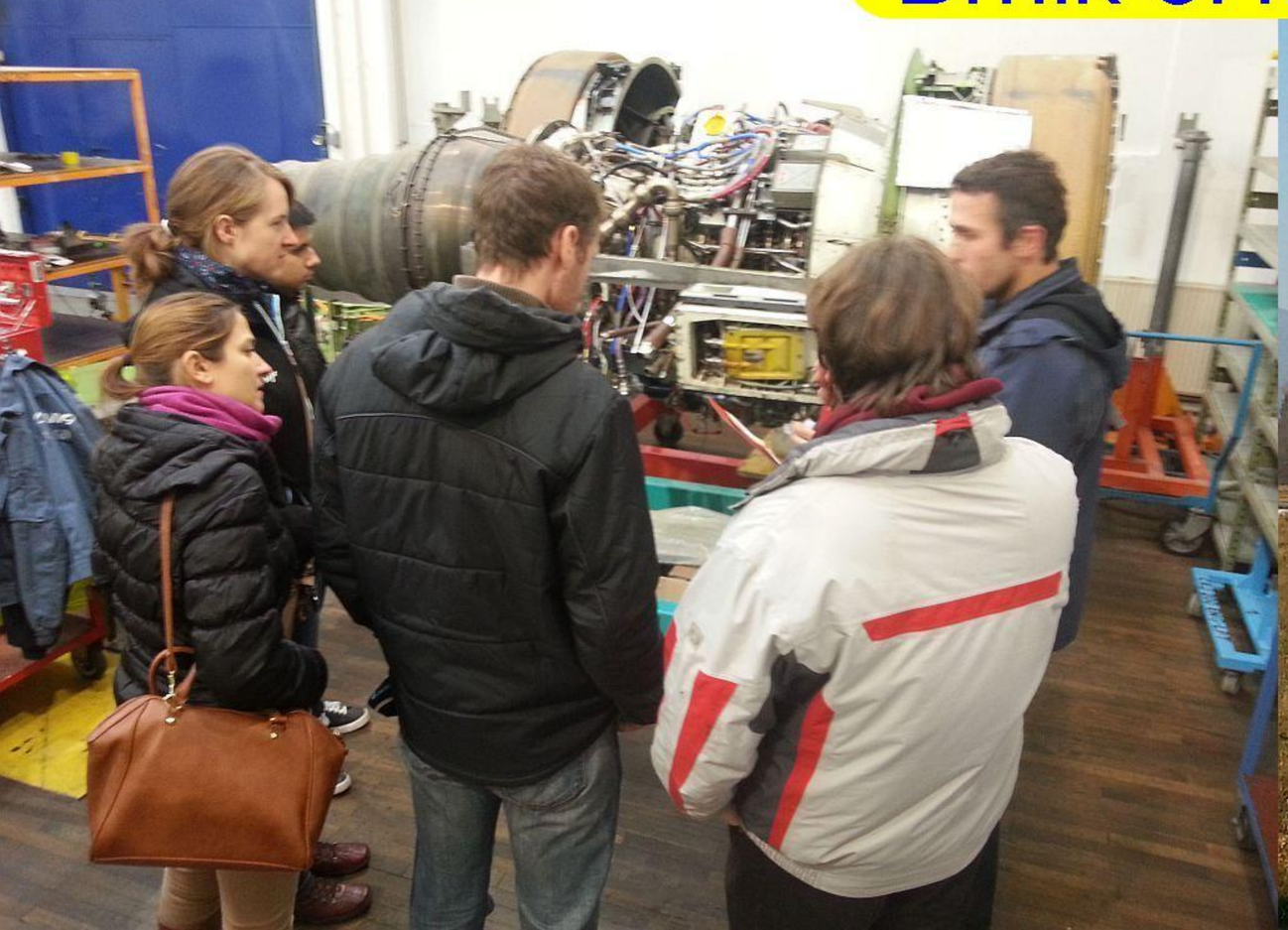

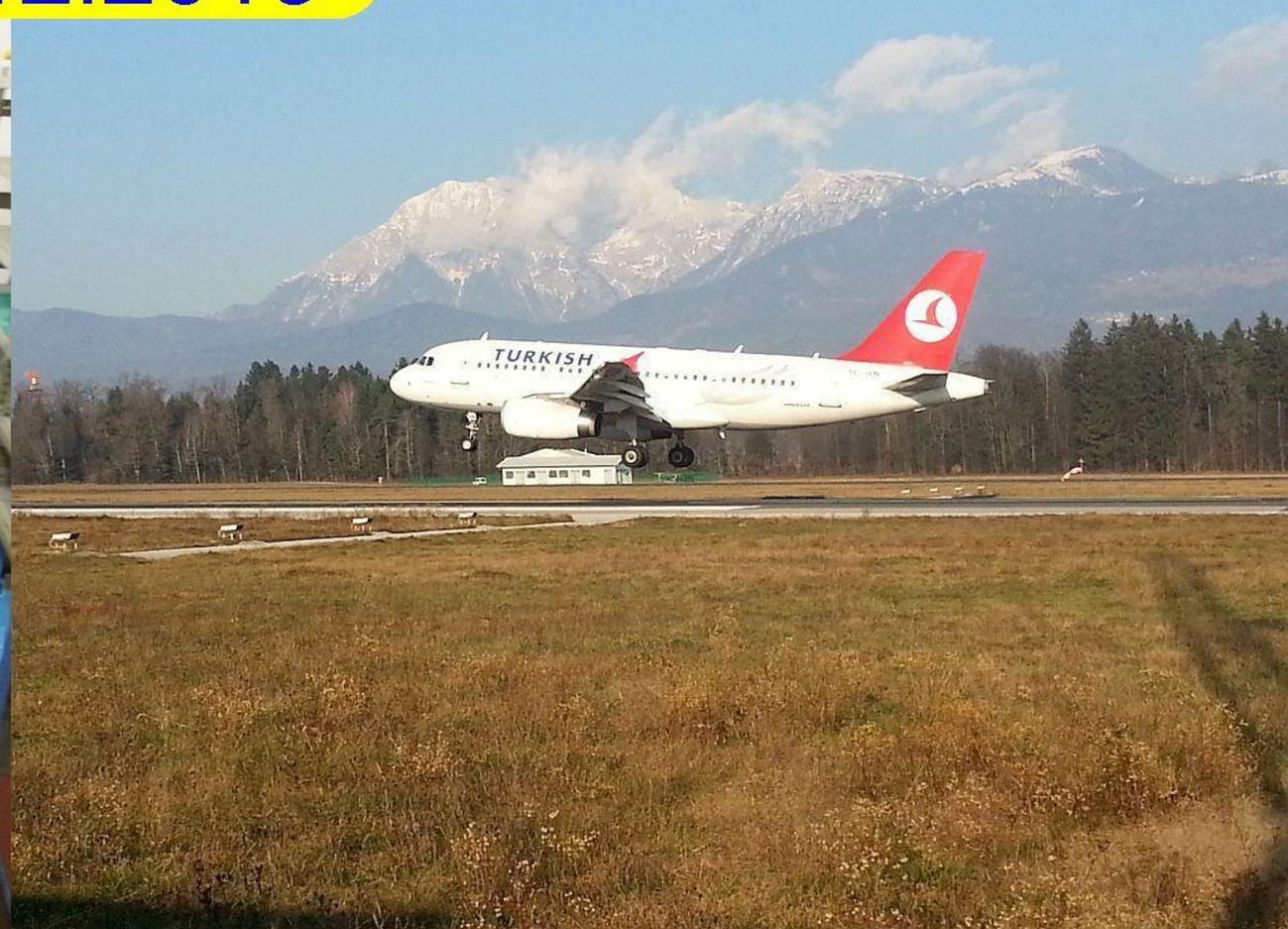

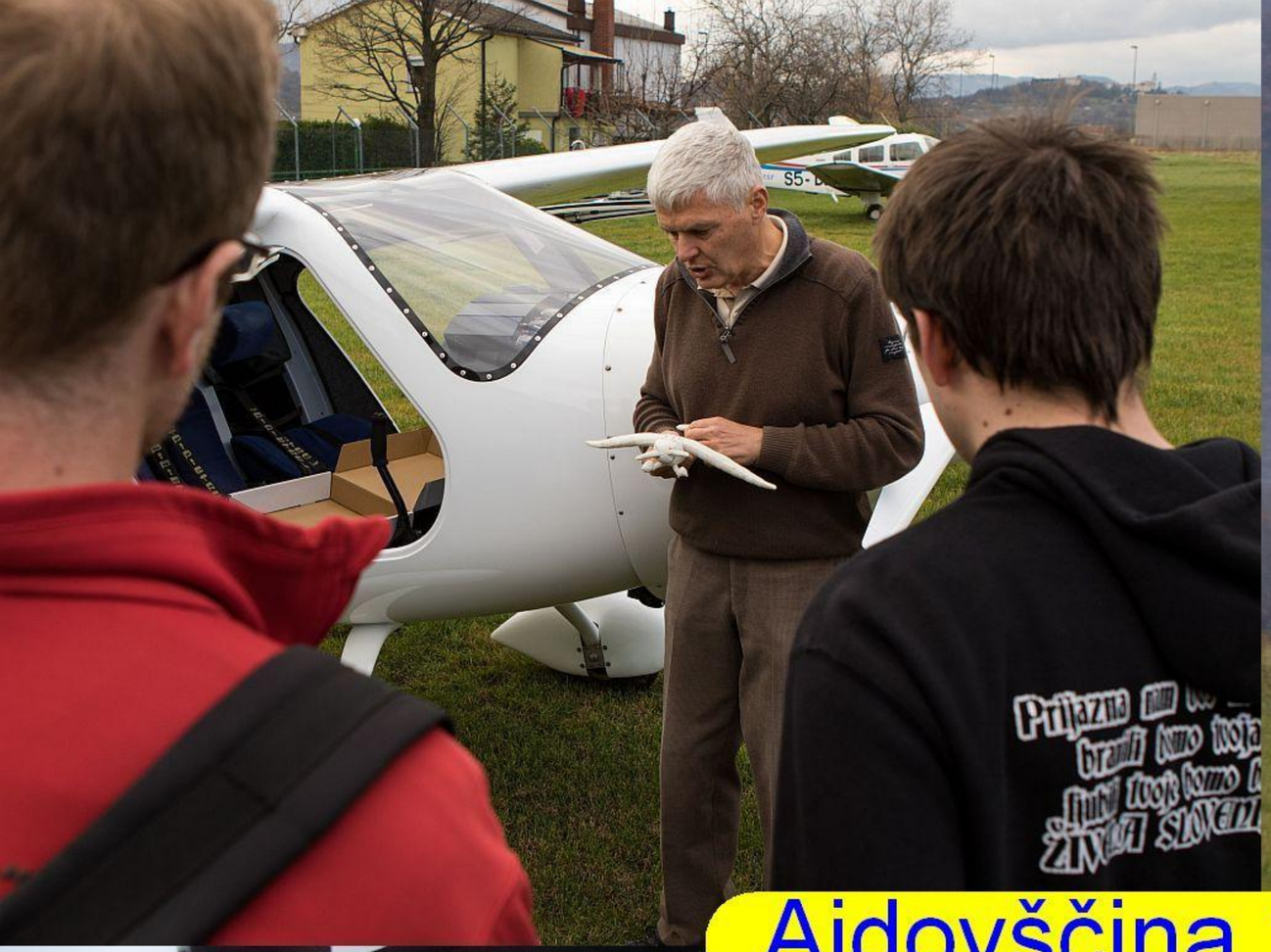

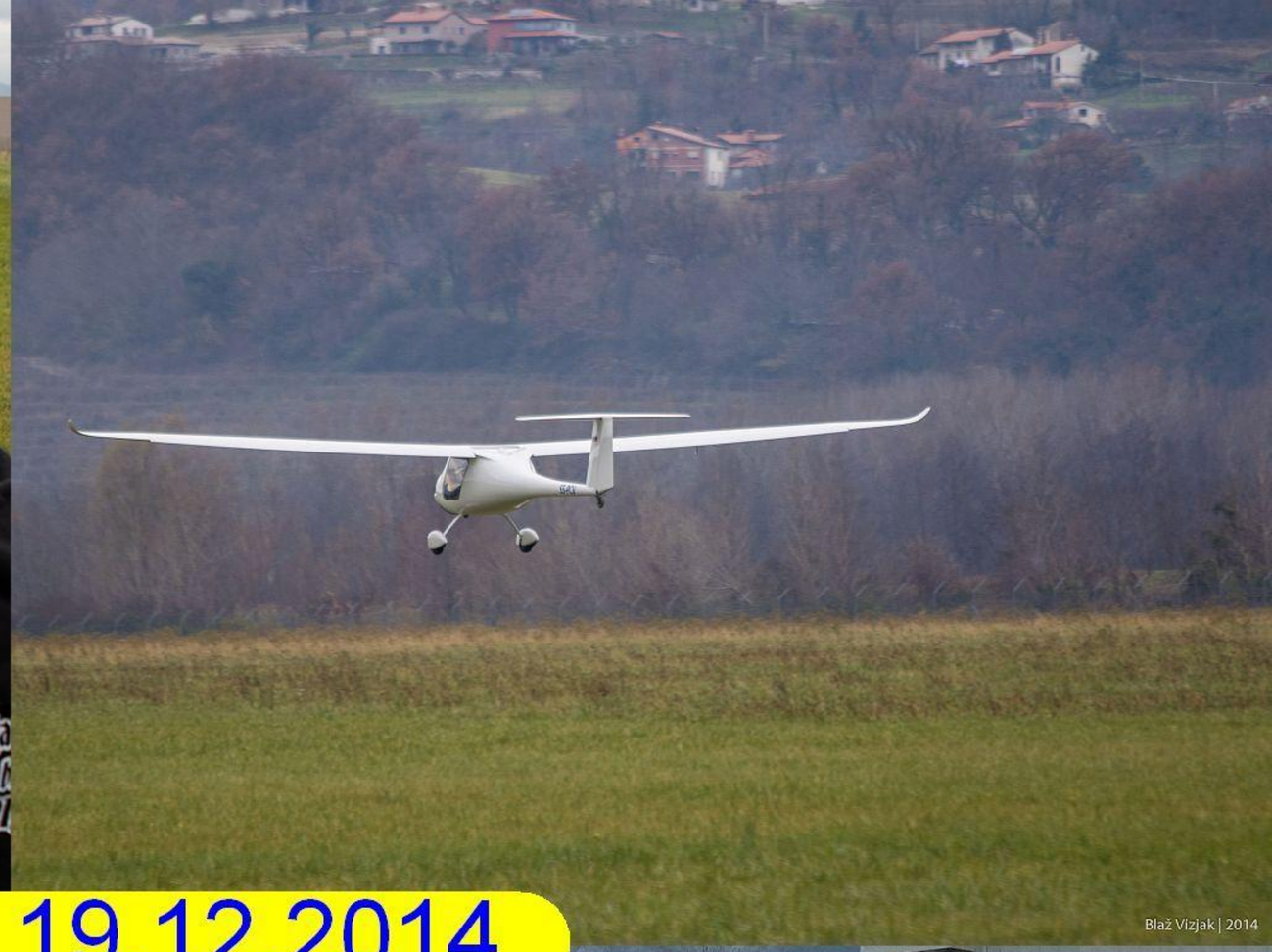


# Ajdovščina 19.12.2014

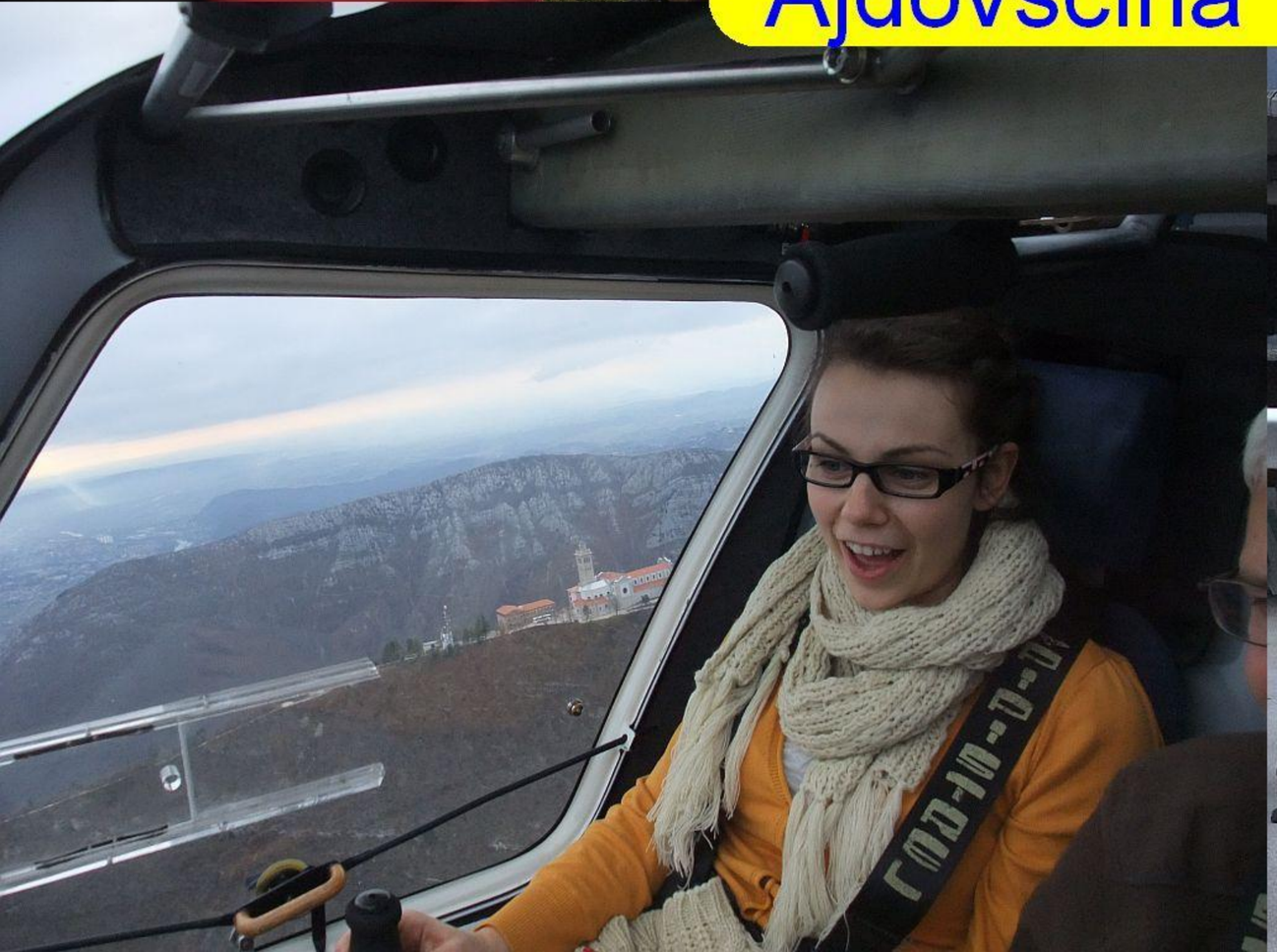

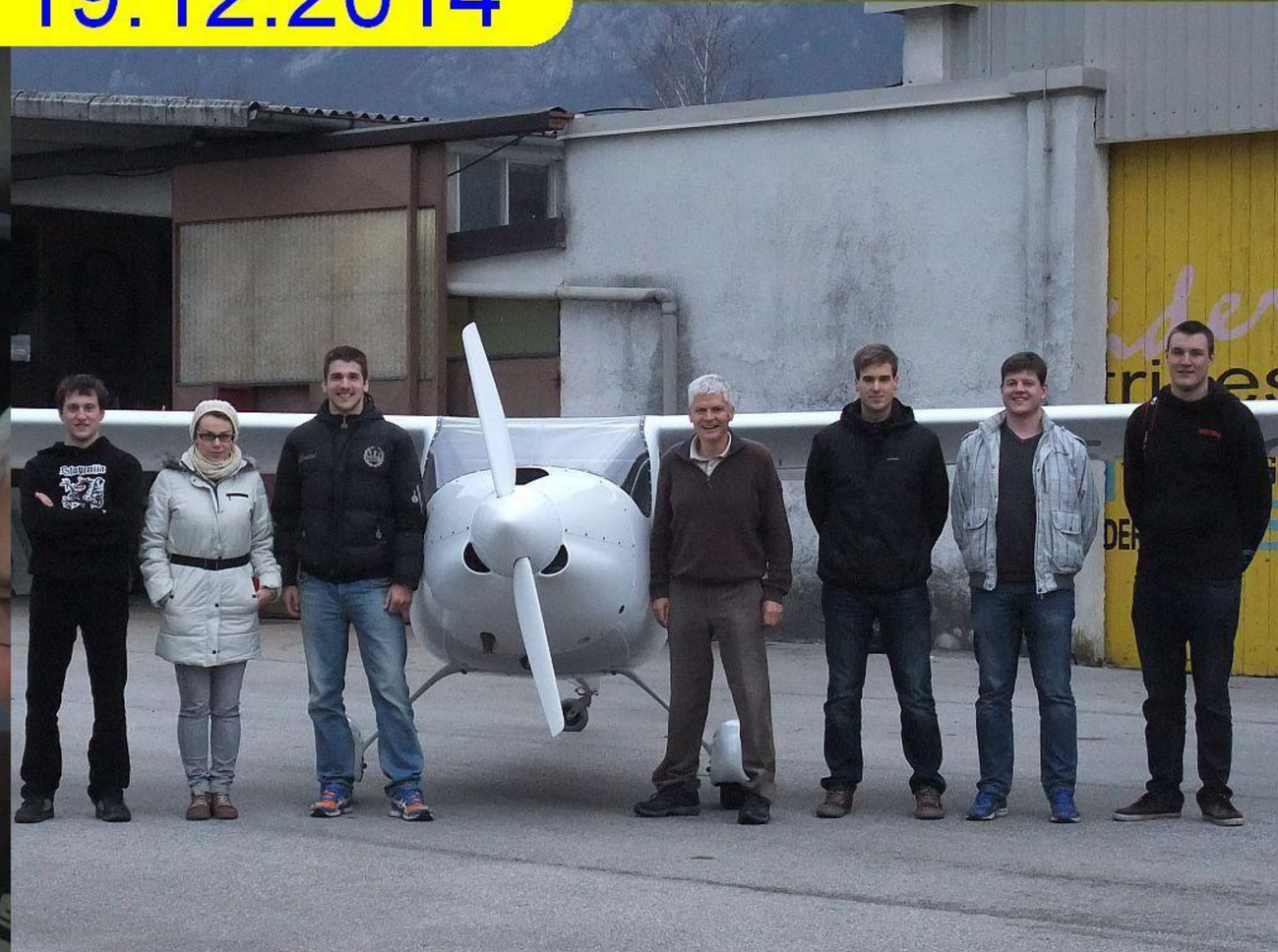

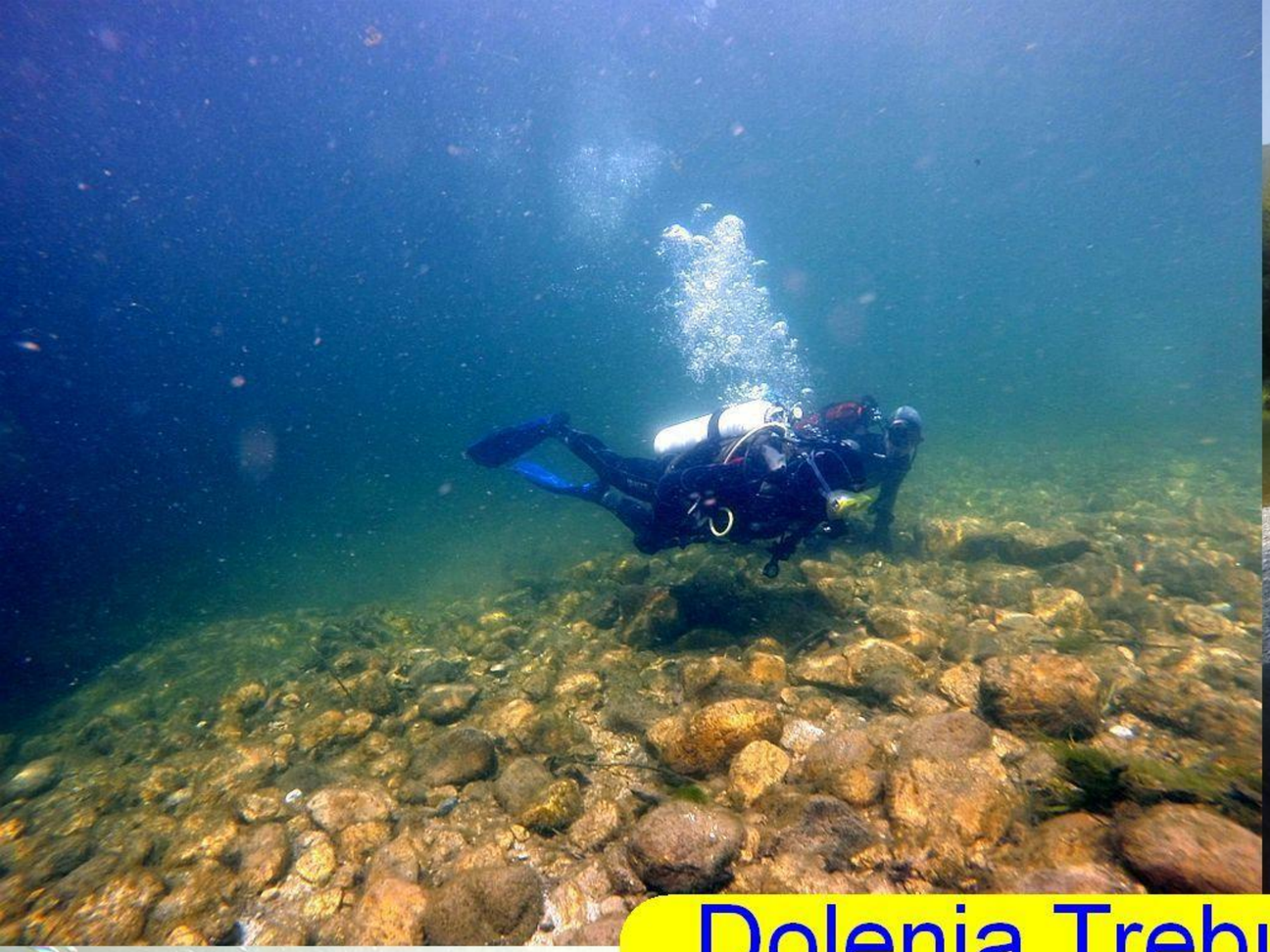

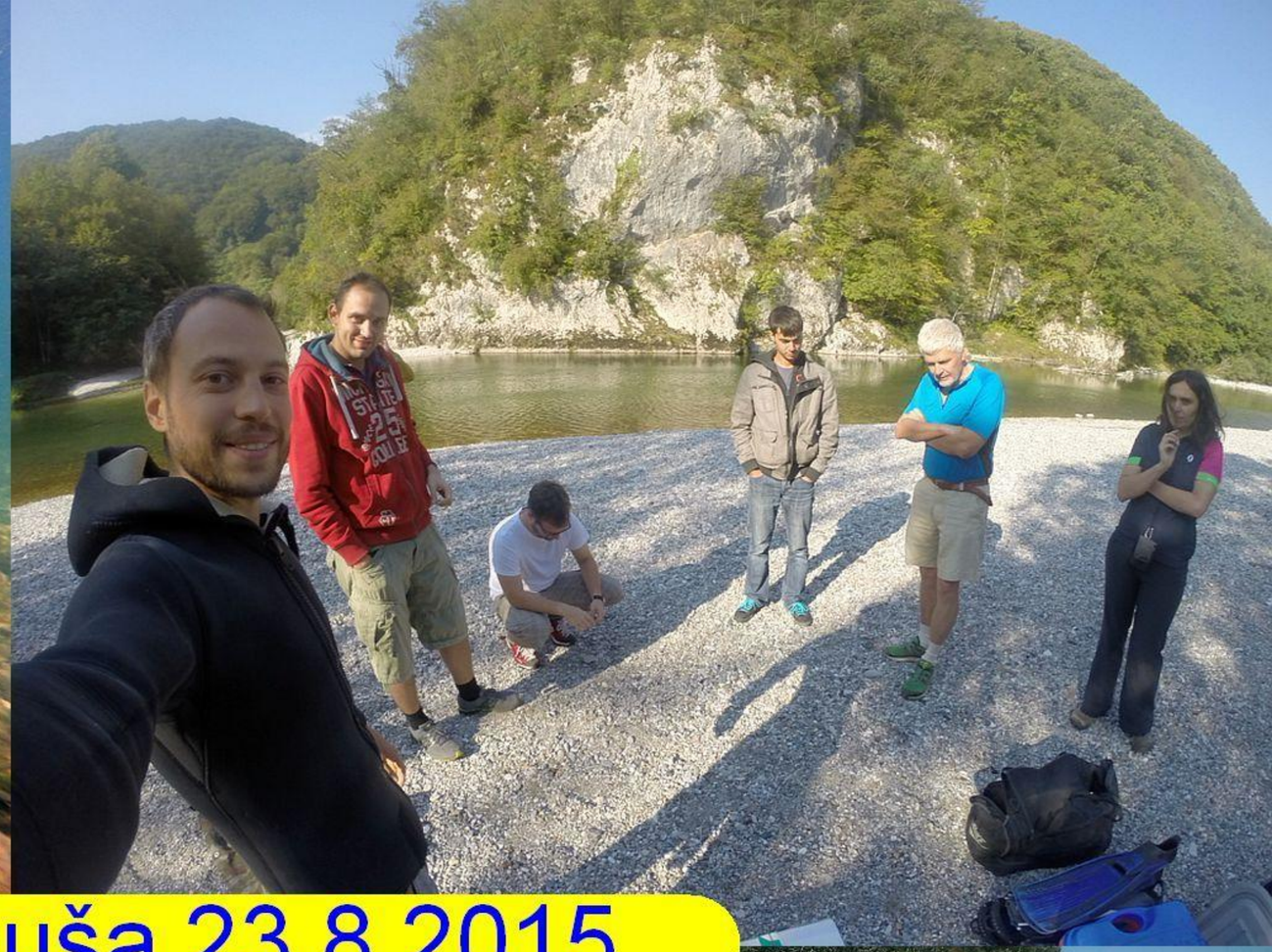

# Dolenja Trebuša 23.8.2015

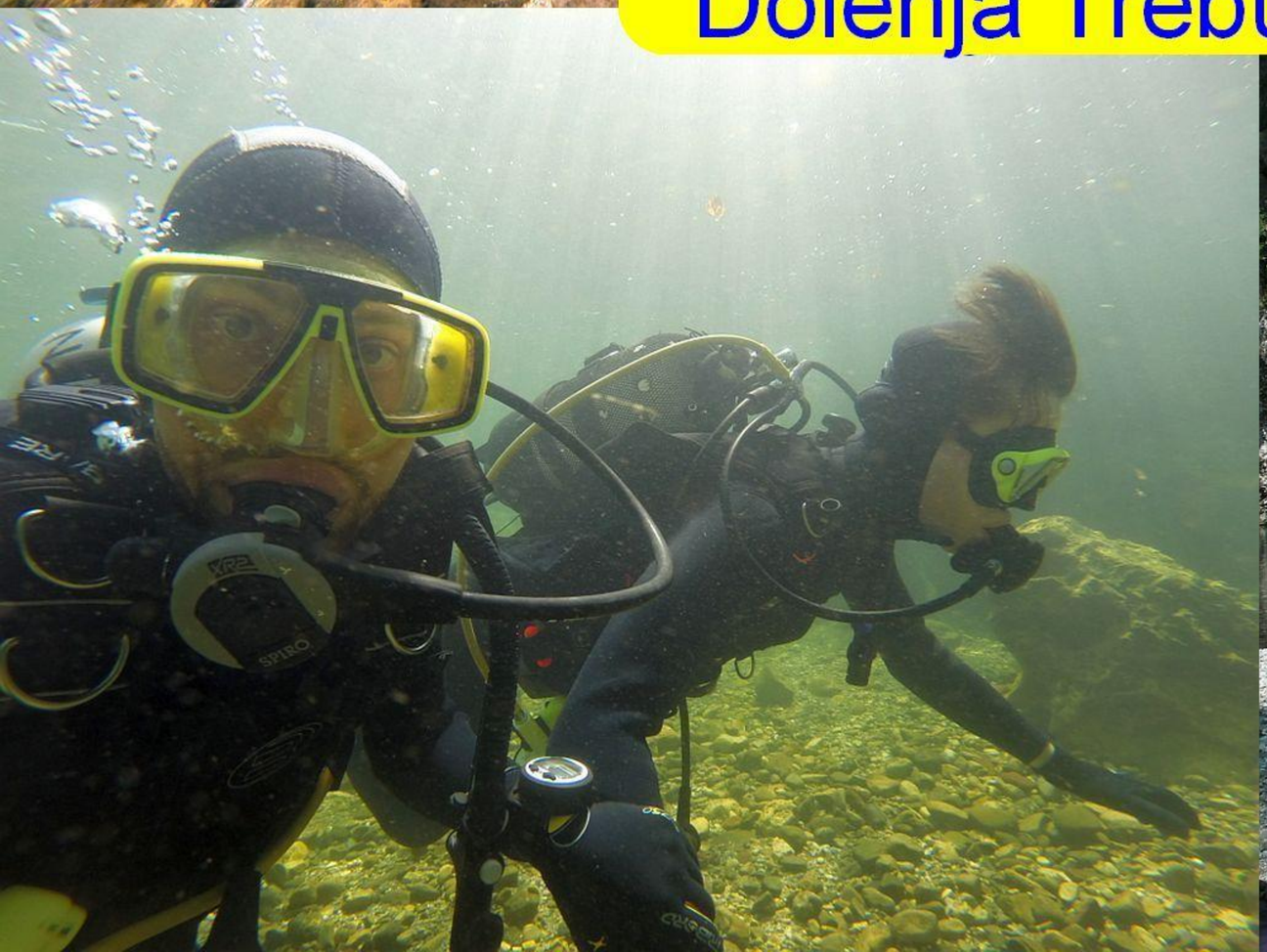

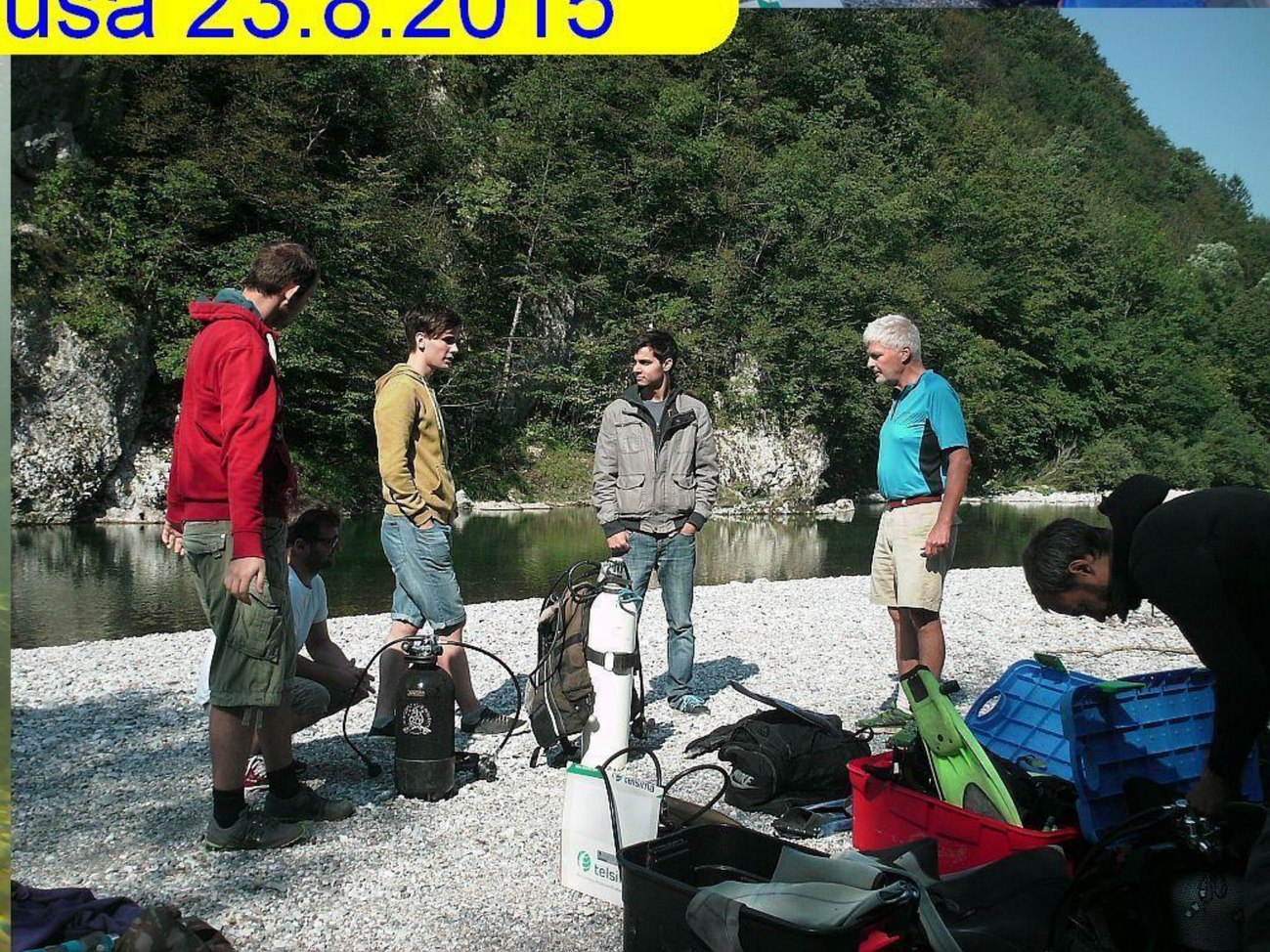